NOMBRE:

NÚMEROS Y LETRAS

PEGA LAS PALOMITAS DONDE CORRESPONDA.

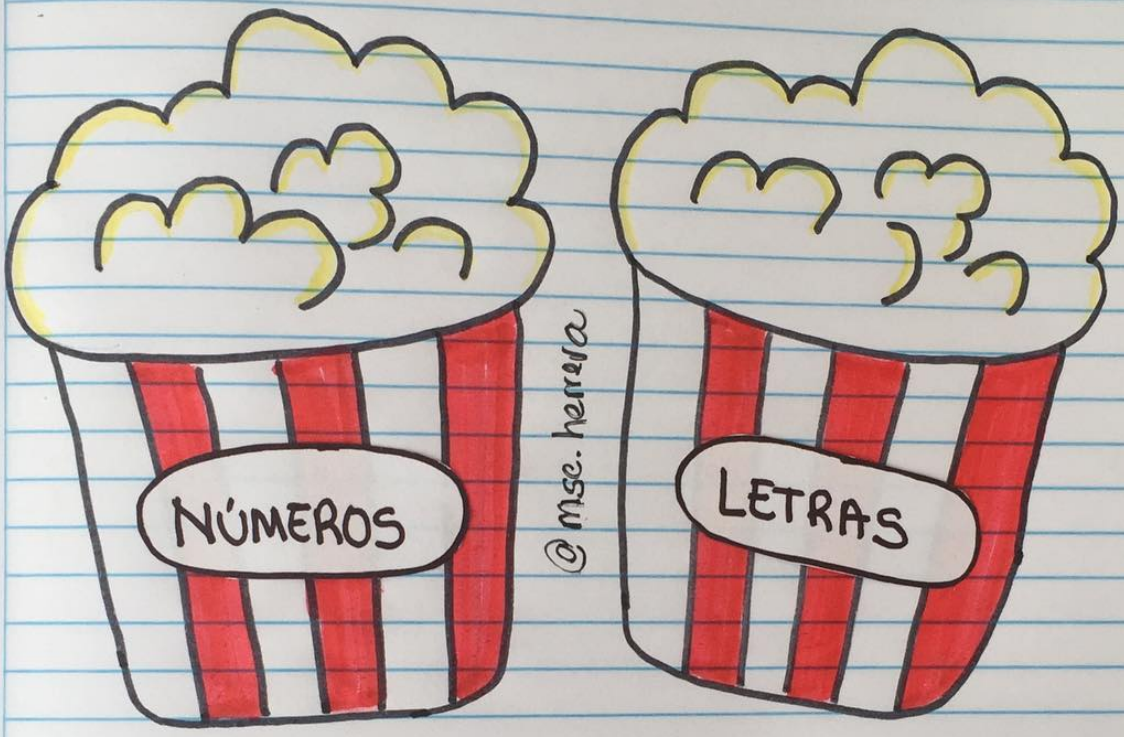

@msc. herrera

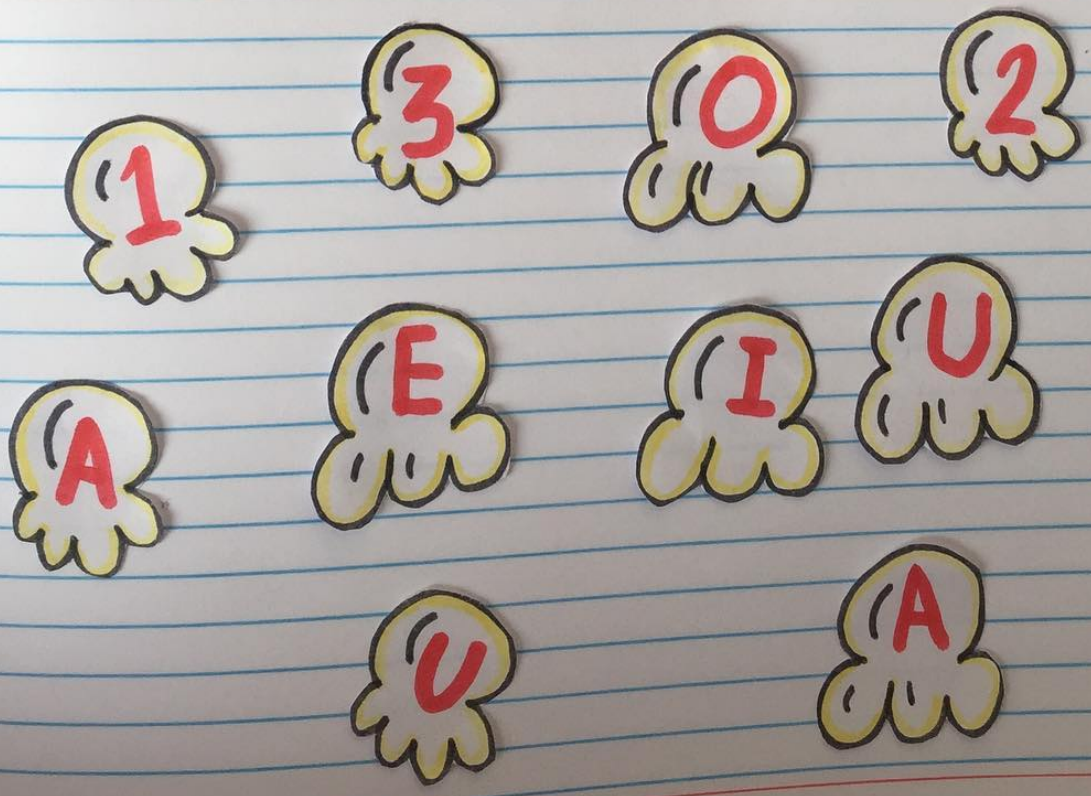

/ /

NOMBRE:

CONTEO

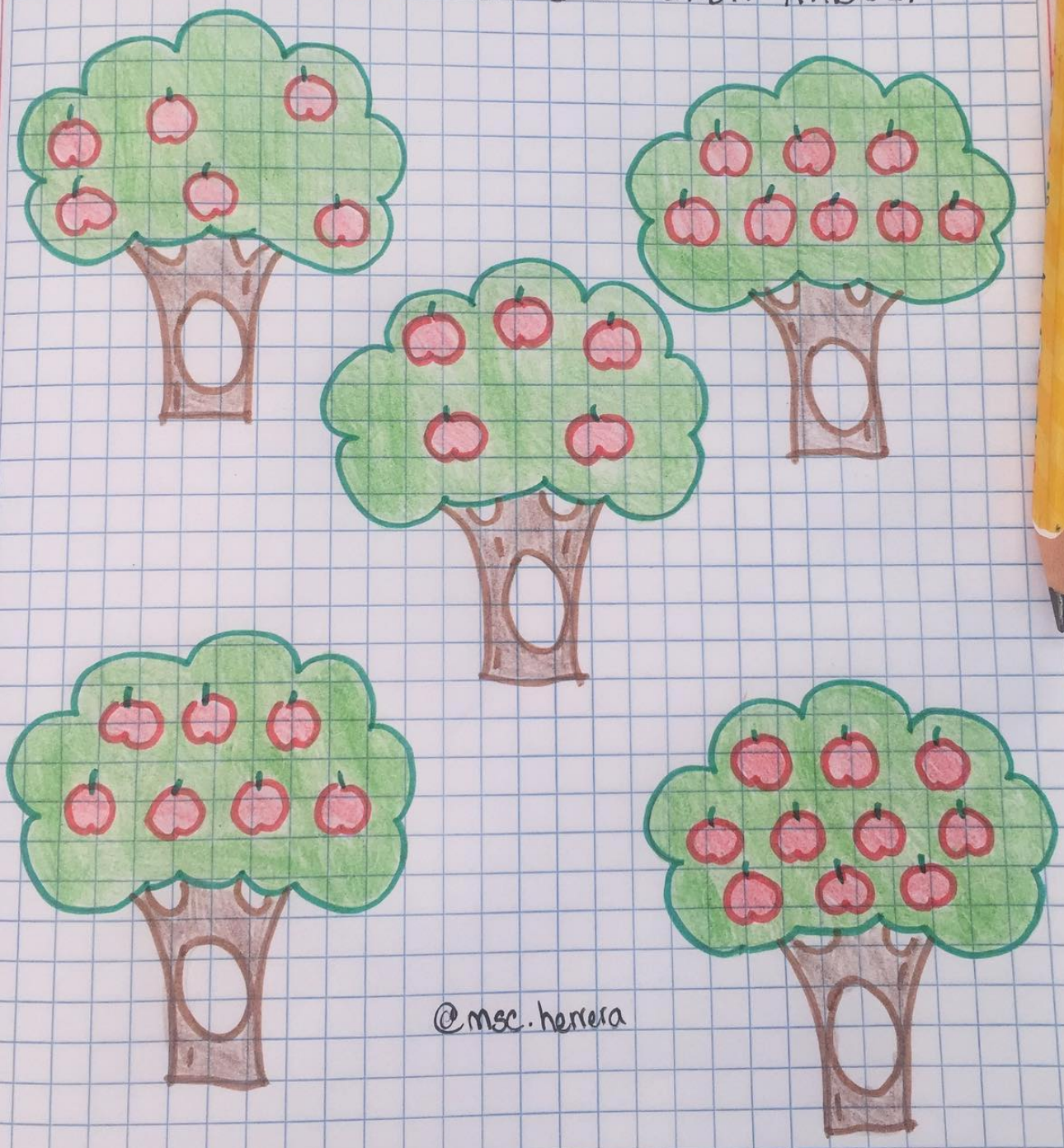

CUENTA LAS MANZANAS Y ESCRIBE EL NÚMERO CORRESPONDIENTE EN CADA ÁRBOL.

@msc.herrera

NOMBRE: _____

DÍAS DE LA SEMANA

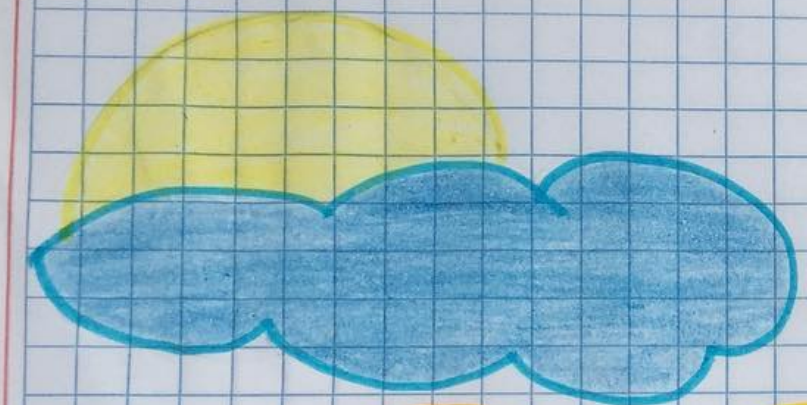

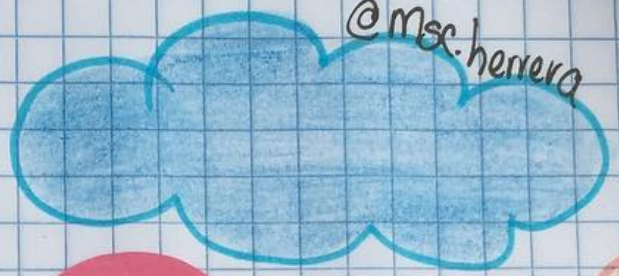

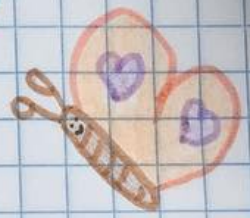

PEGA LOS DÍAS DE LA SEMANA DONDE CORRESPONDA.

DOMINGO

LUNES

JUEVES

MIÉRCOLES

VIERNES

MARTES

SÁBADO

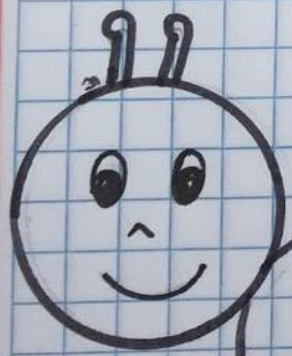

1 2 3 4 5 6 7

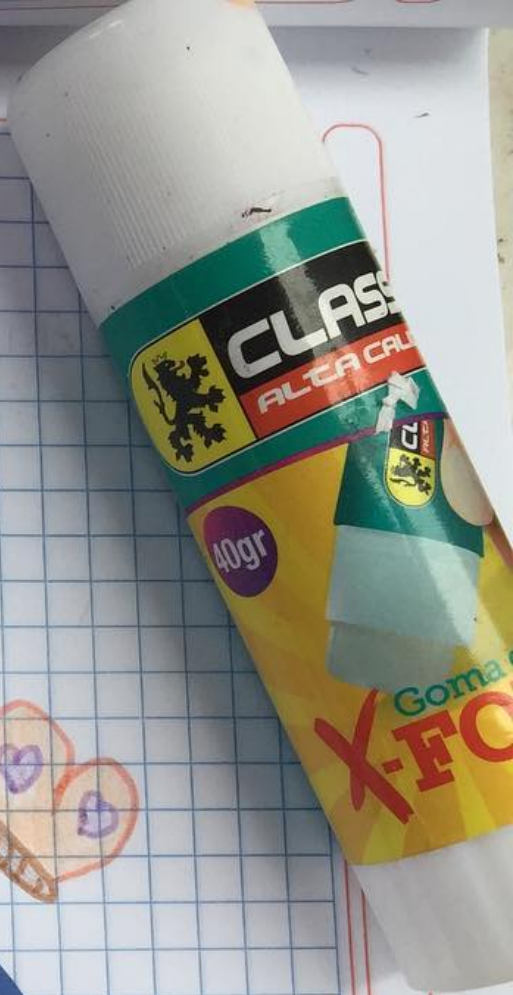

/ /

NOMBRE:

COLOREA CON NÚMEROS

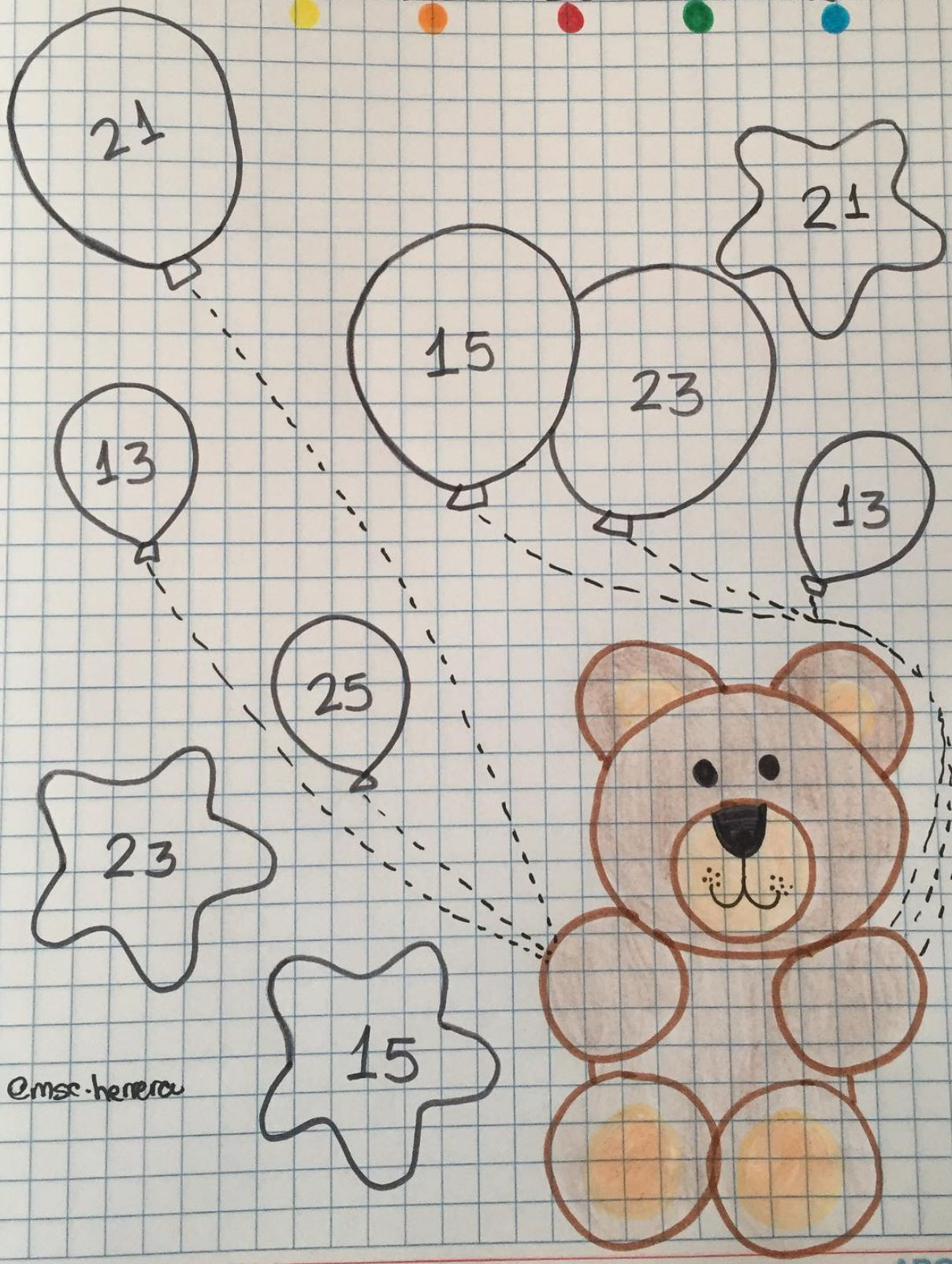

15 25 13 23 21

@msc.herrera

ARCOIRIS

NOMBRE:

NÚMEROS

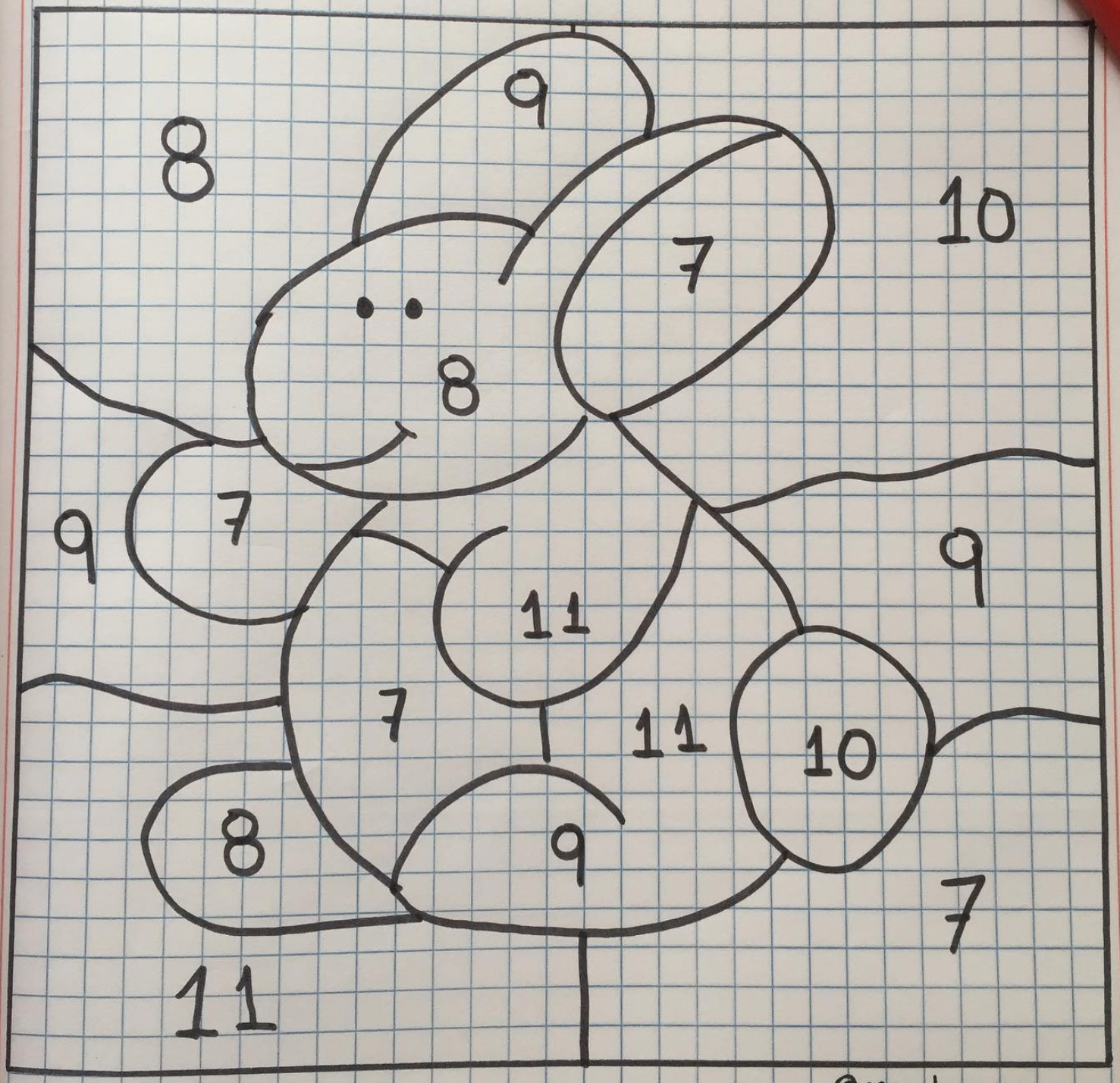

COLOREA SIGUIENDO LA CLAVE DE COLOR.

7 8 9 10 11

@msc.herrera

/ /

NOMBRE:

RESTAS

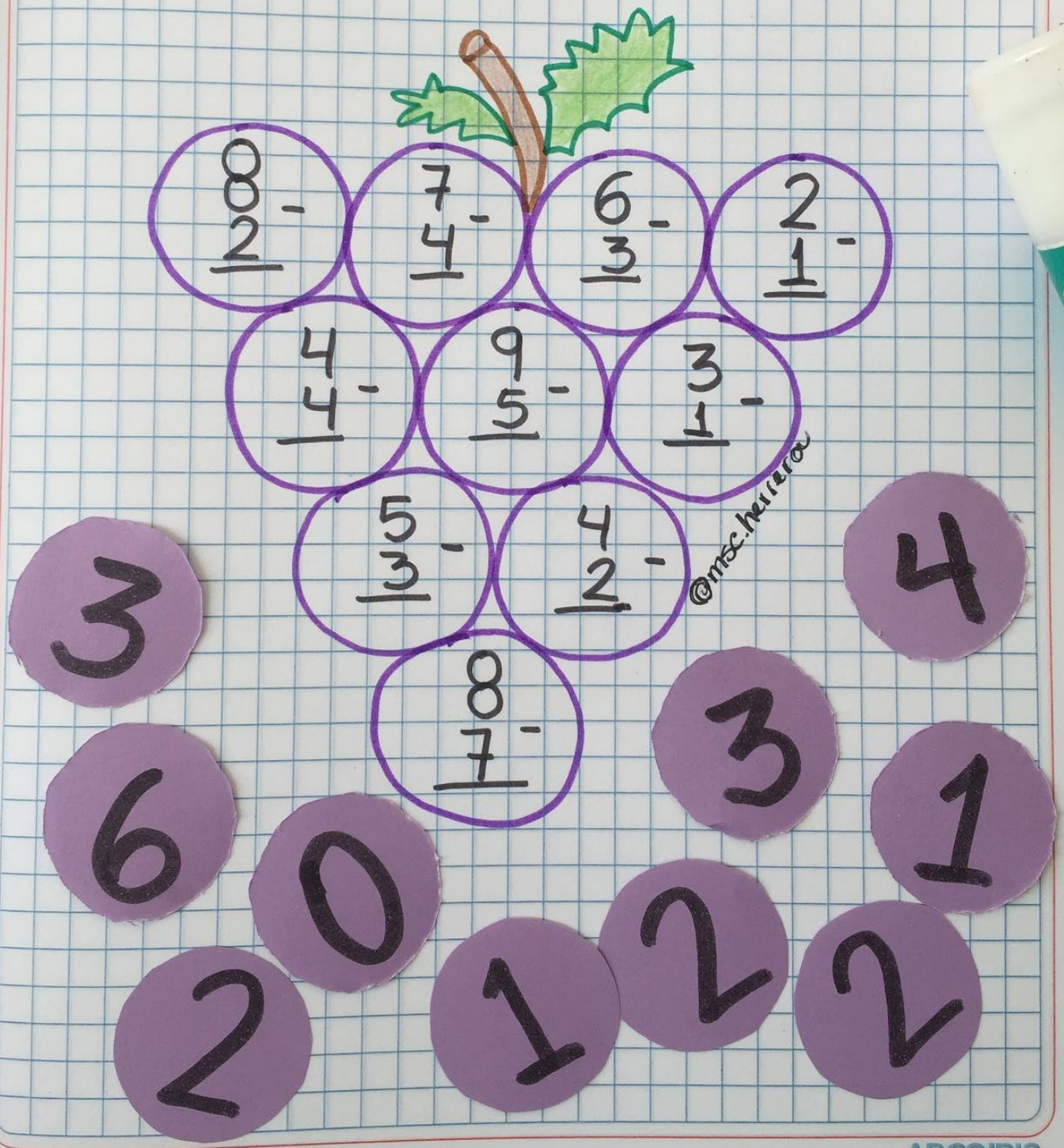

RESUELVE LAS RESTAS Y PEGA LAS UVAS DONDE CORRESPONDA SEGÚN EL RESULTADO.

Nombre:

Serie Numérica

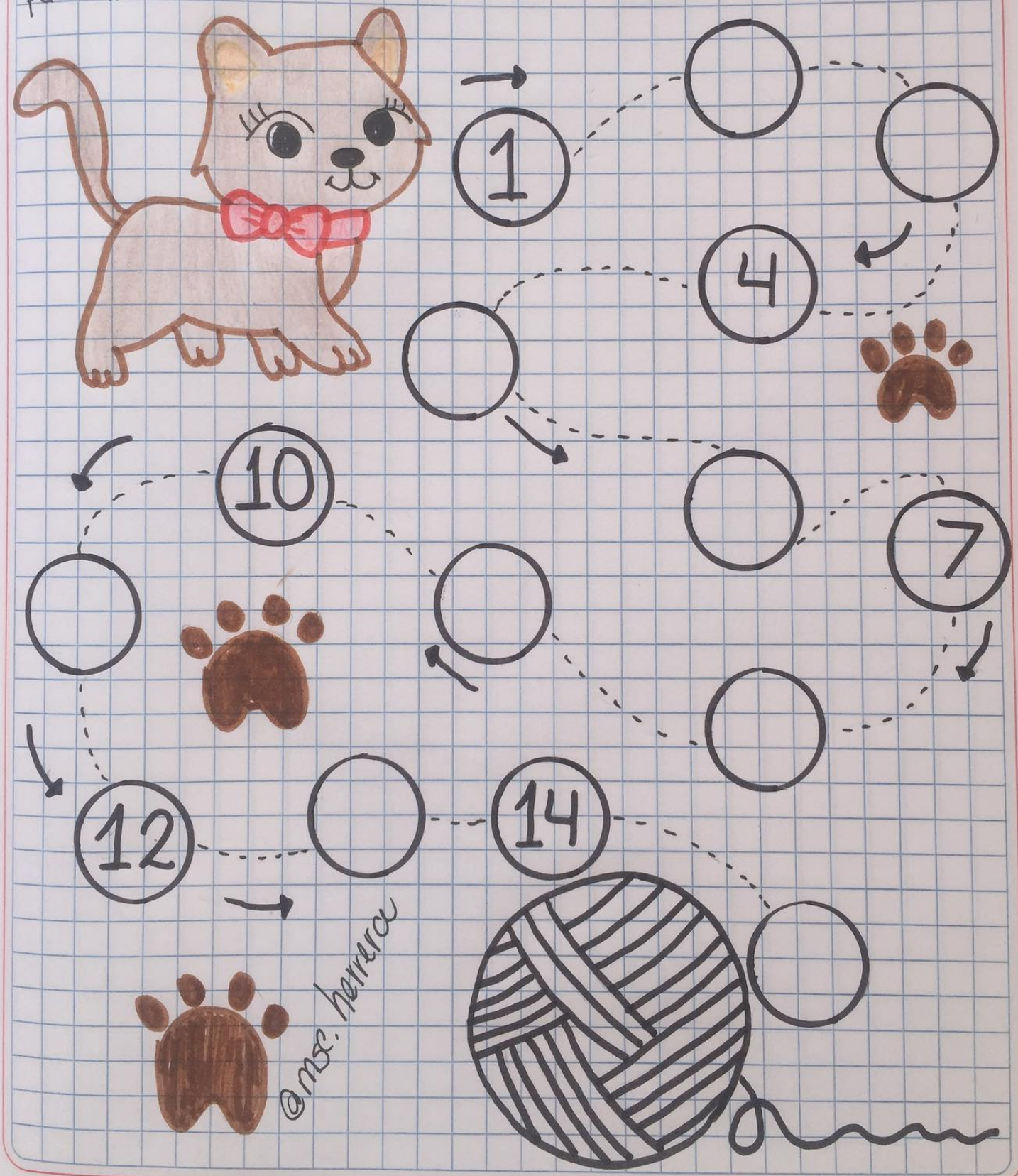

Sigue el Camino de la gatita colocando los números que faltan.

NOMBRE:

POP IT

2.

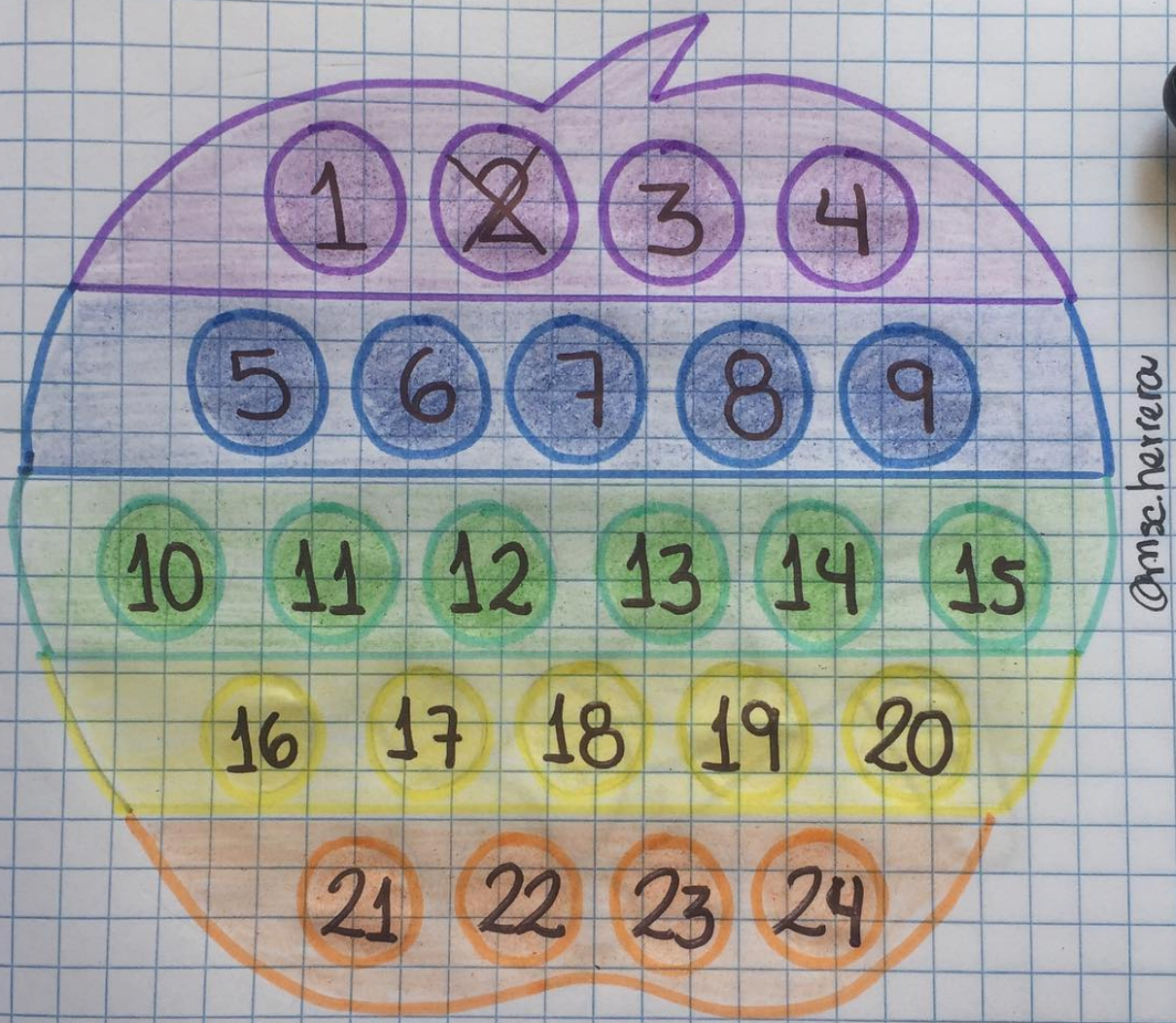

TACHA LOS NÚMEROS Y SIGUE LA SERIE DE 2 EN

¡AHORA! ESCRIBE LOS NÚMEROS TACHADOS.

NOMBRE:

SUMAS

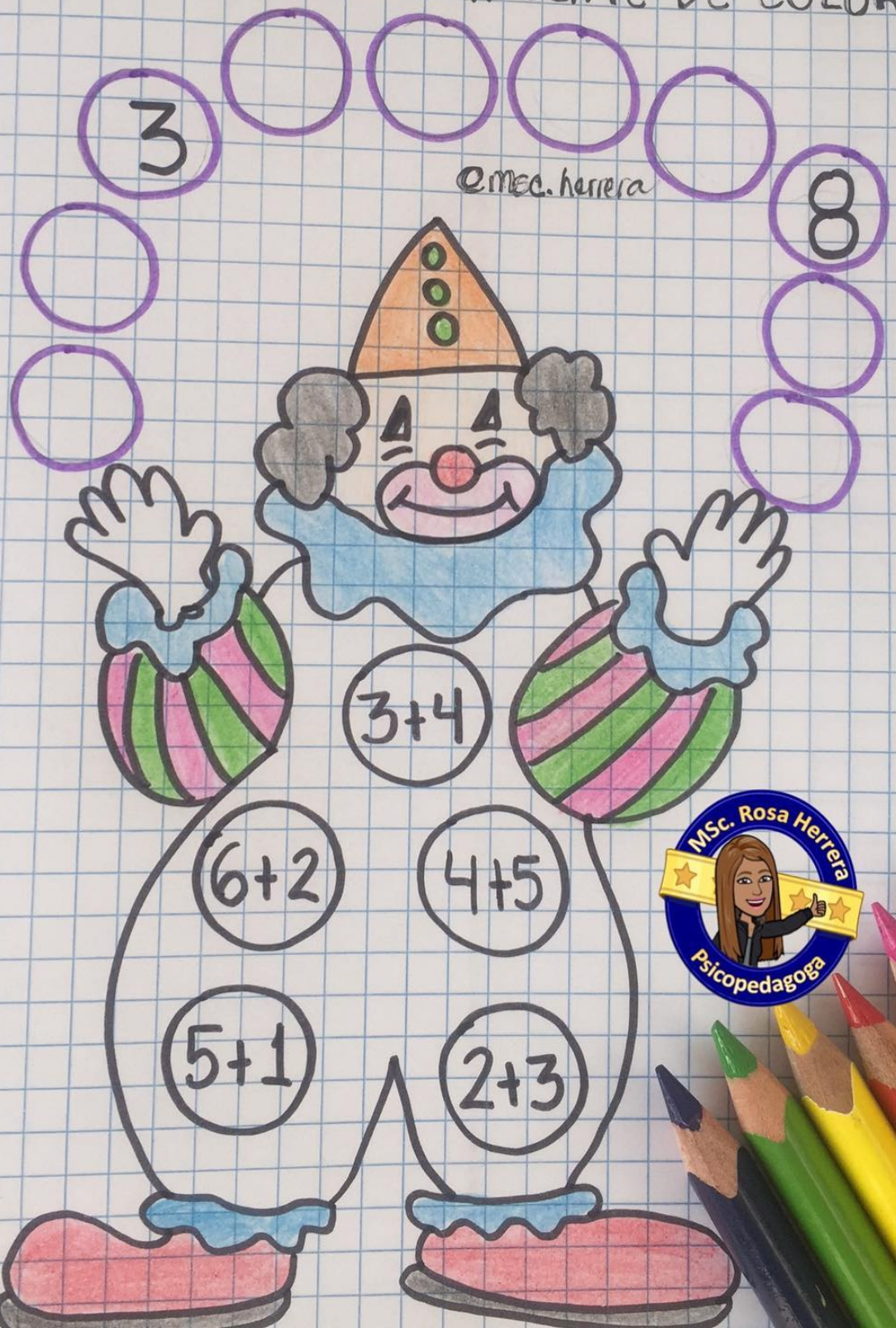

COMPLETA LA SERIE Y RESUELVE LAS SUMAS.
COLOREA DE ACUERDO A LA CLAVE DE COLOR.

8

5

7

6

9

MSc. Rosa Herrera
Psicopedagoga

NOMBRE:

CONTEO

PEGA TANTOS COMO INDICA CADA GALLINA.

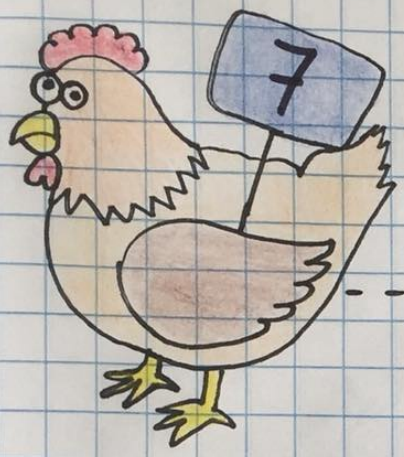

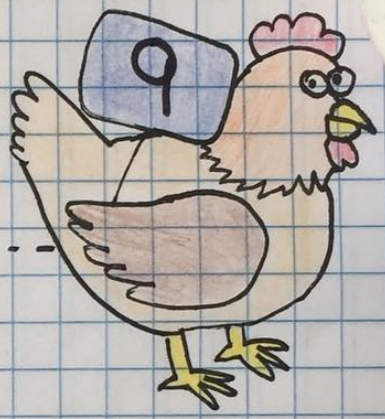

@msc. herrera

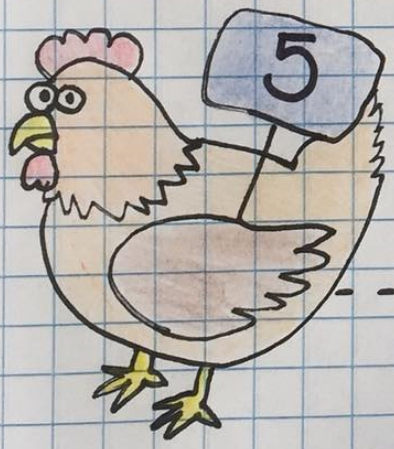

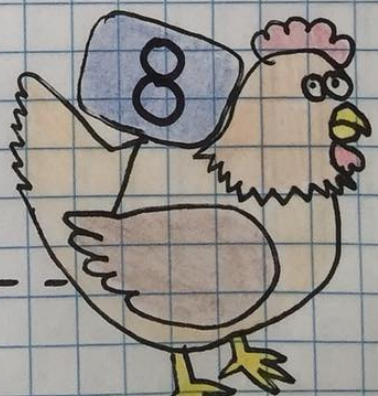

NOMBRE:

RESTAS

RESUELVE LAS SIGUIENTES OPERACIONES.

MSc. Rosa Herrera
Psicopedagoga

@msc.herrera

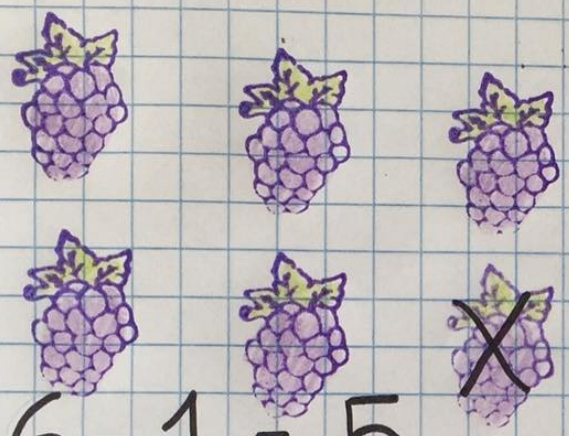

6-1=5

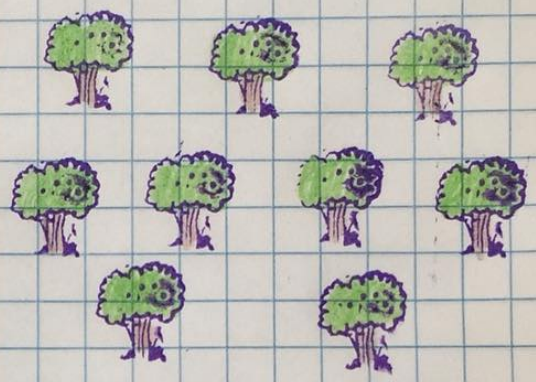

9-2=

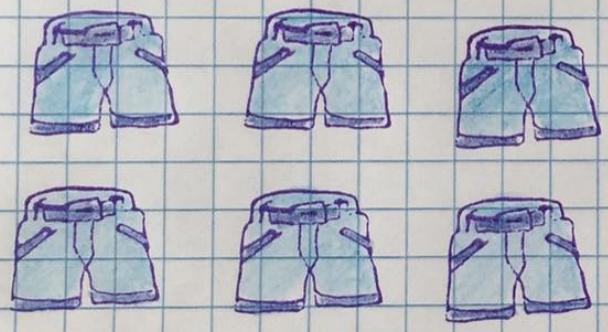

6-4=

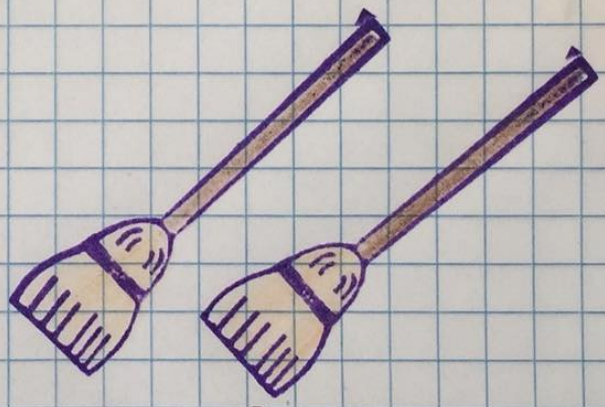

2-2=

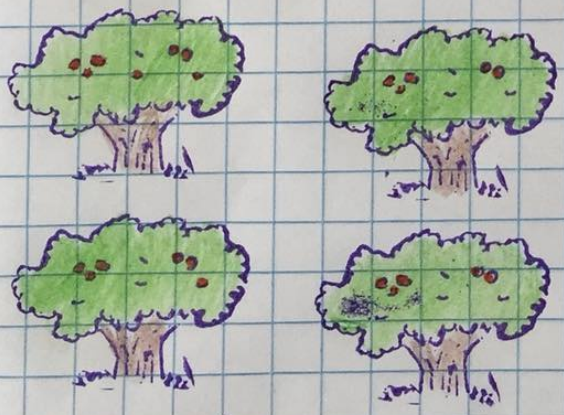

4-1=

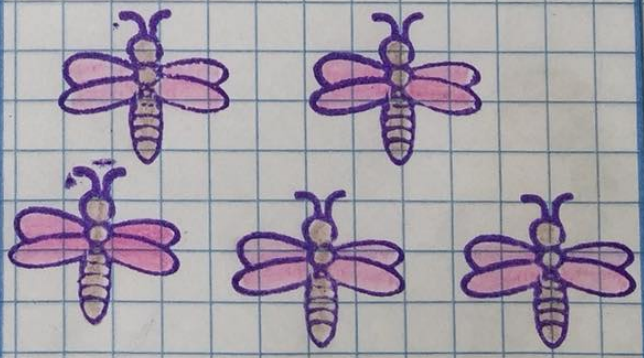

5-3=

NOMBRE:

CONTEO

COLOREA LA CANTIDAD DE CUADROS SEÑALADOS.

3 7 9 5 4 8 6

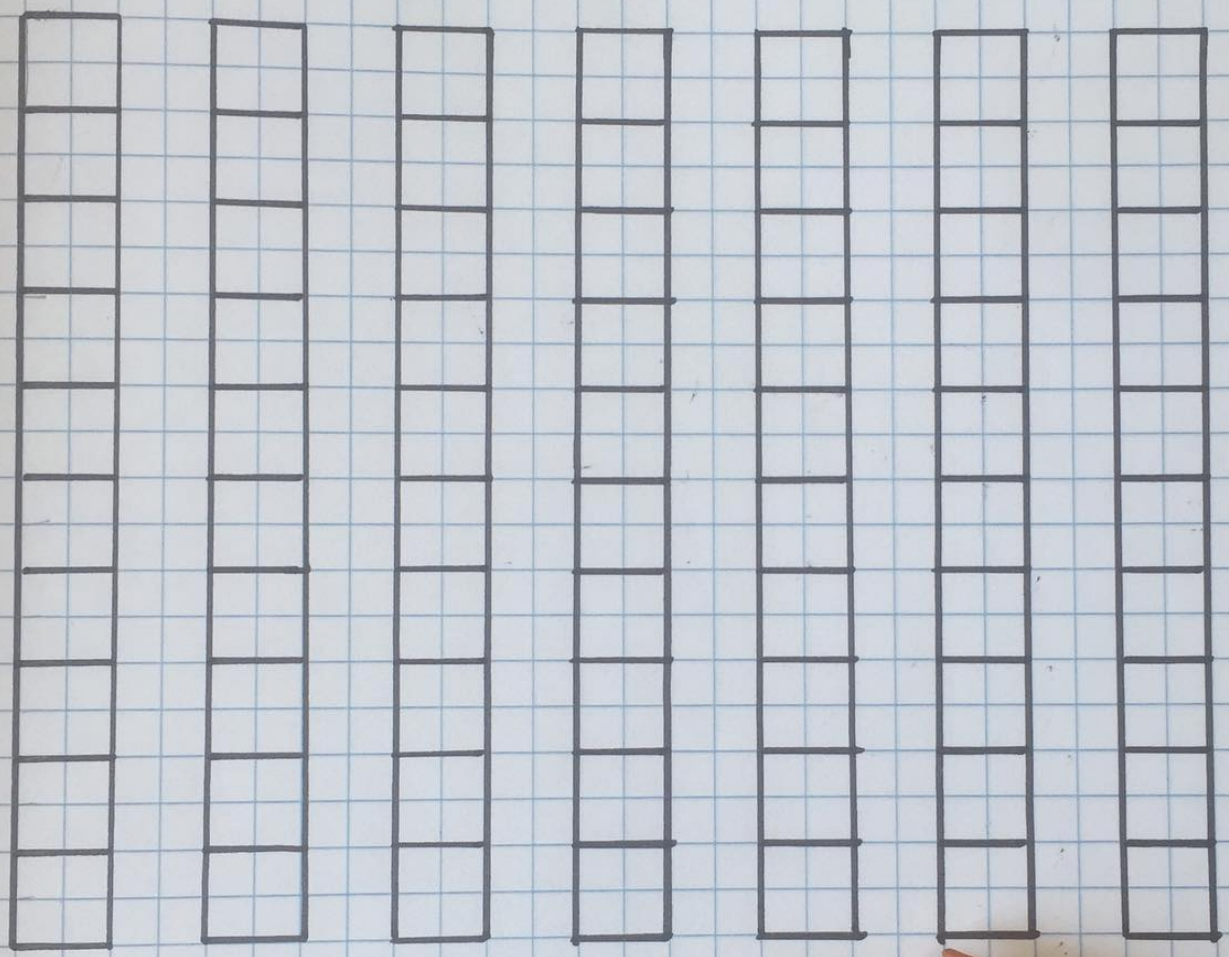

@msc. herrera

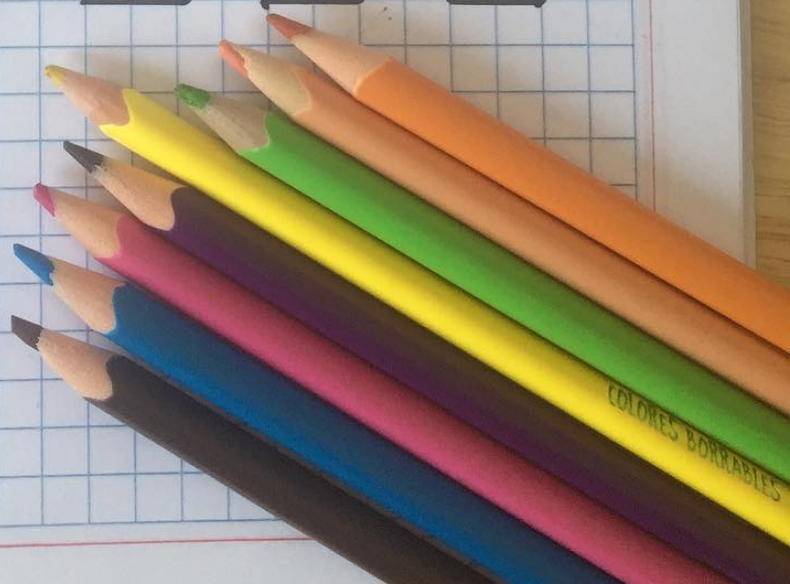

NOMBRE: @msc.herrera

SERIE

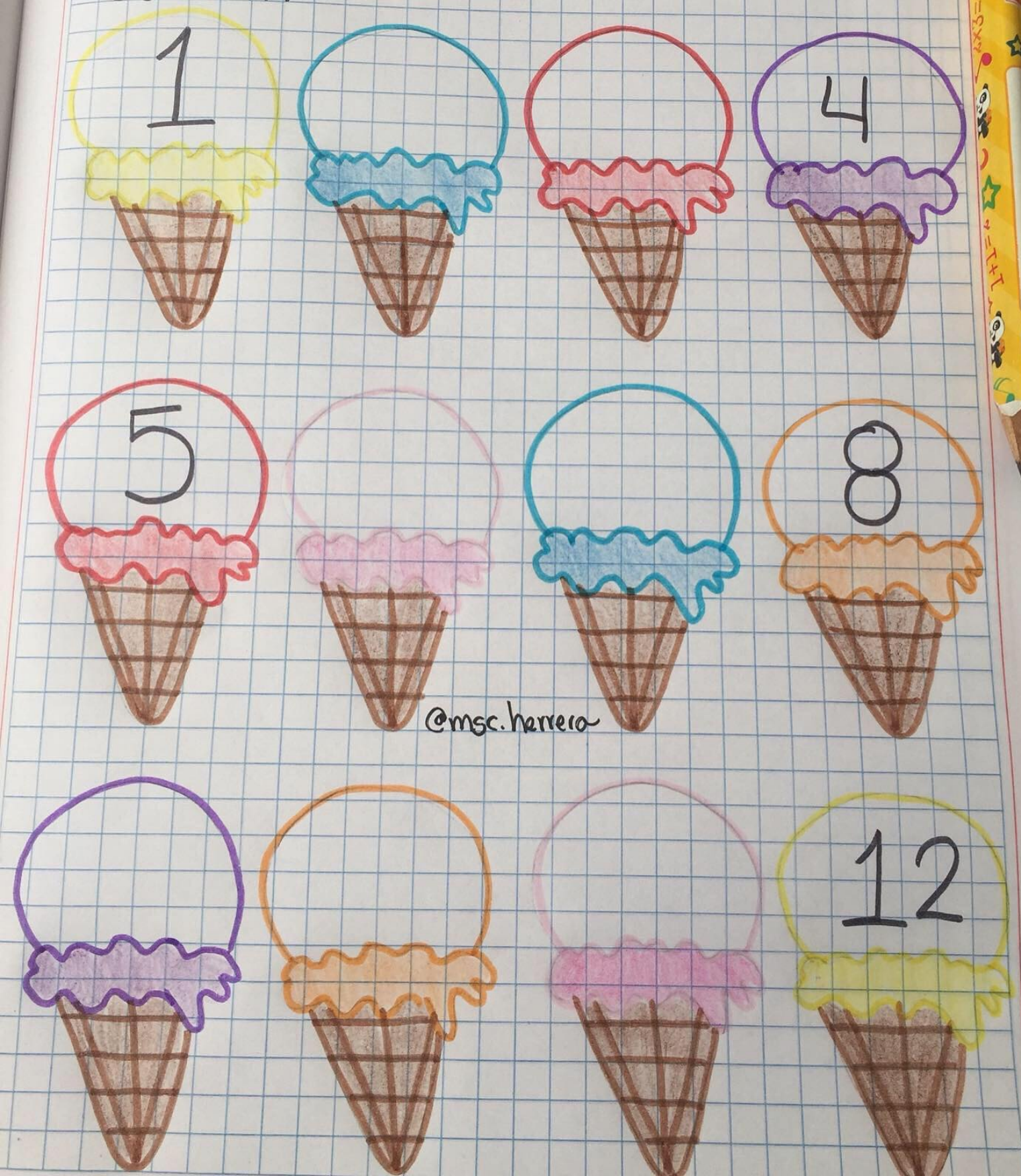

COMPLETA.

@msc.herrera

/ /

NOMBRE:

DESCOMPOSICIÓN DE NÚMEROS

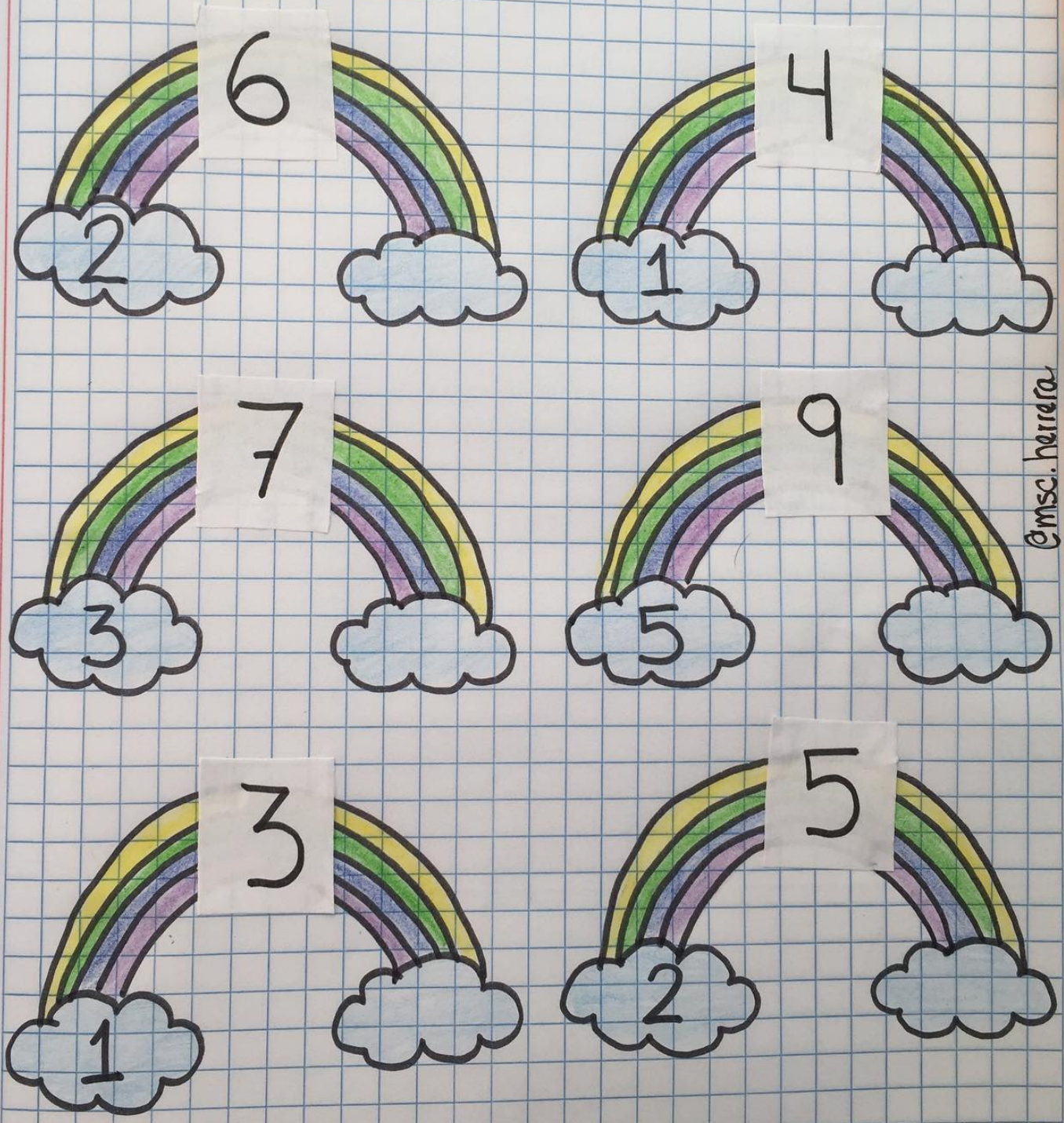

ESCRIBE EL NÚMERO CORRESPONDIENTE EN CADA NUBE.

@msc.herrera

ARCOIRIS

NÚMEROS

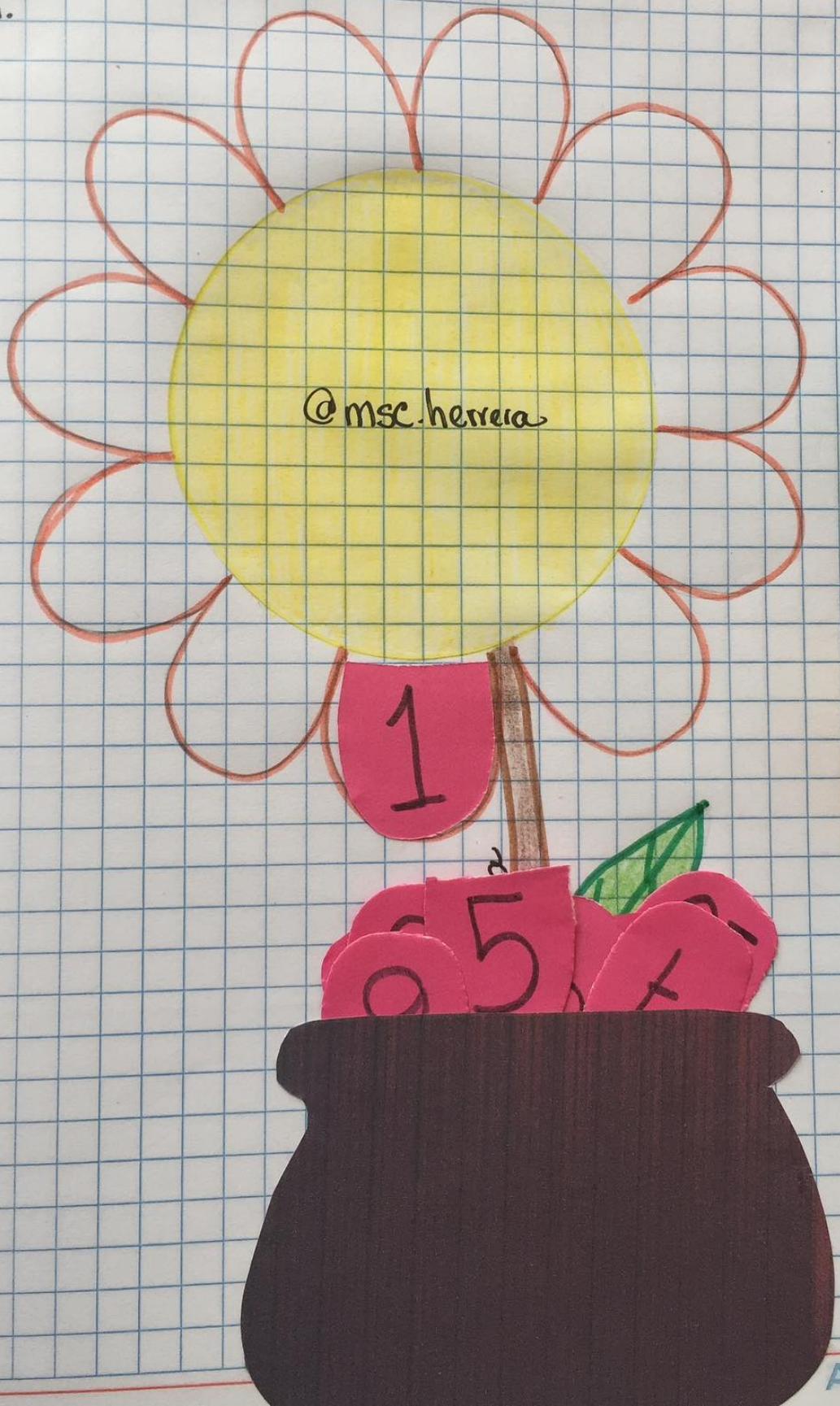

PEGA LOS NÚMEROS EN ORDEN Y COMPLETA LA FLOR.

ARCOIRIS

NOMBRE:

MAYOR - MENOR - IGUAL

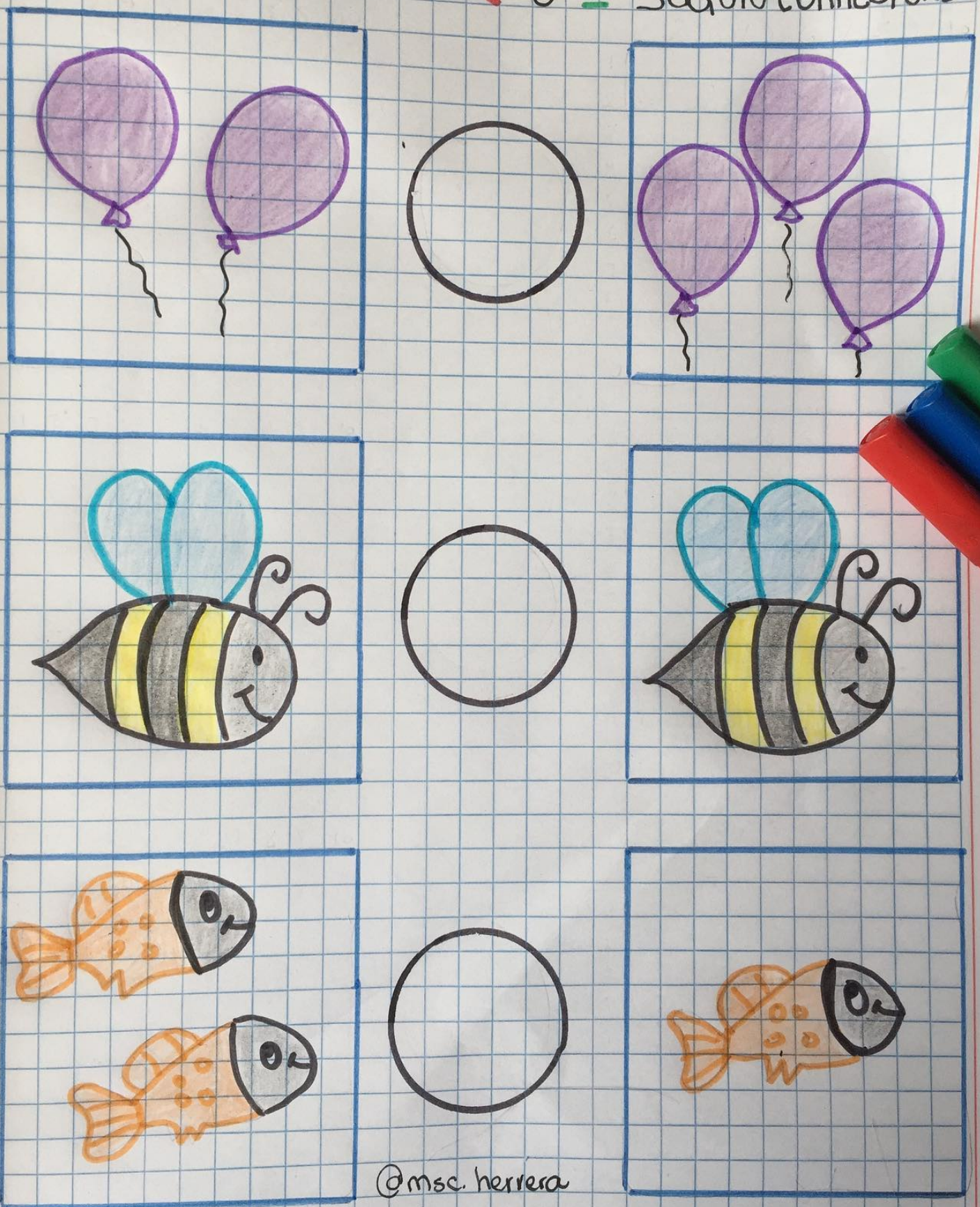

ESCRIBE EL SIGNO ">" "<" Ó "=" SEGÚN CORRESPONDA

@msc. herrera

NÚMEROS

PEGA EL NOMBRE DE LOS NÚMEROS SEGÚN CORRESPONDA.

1

2

3

4

5

6

7

8

9

10

@msc.herrera

DOS

Nombre:

Conteo

Arma los gusanitos colocando las cantidades señaladas.

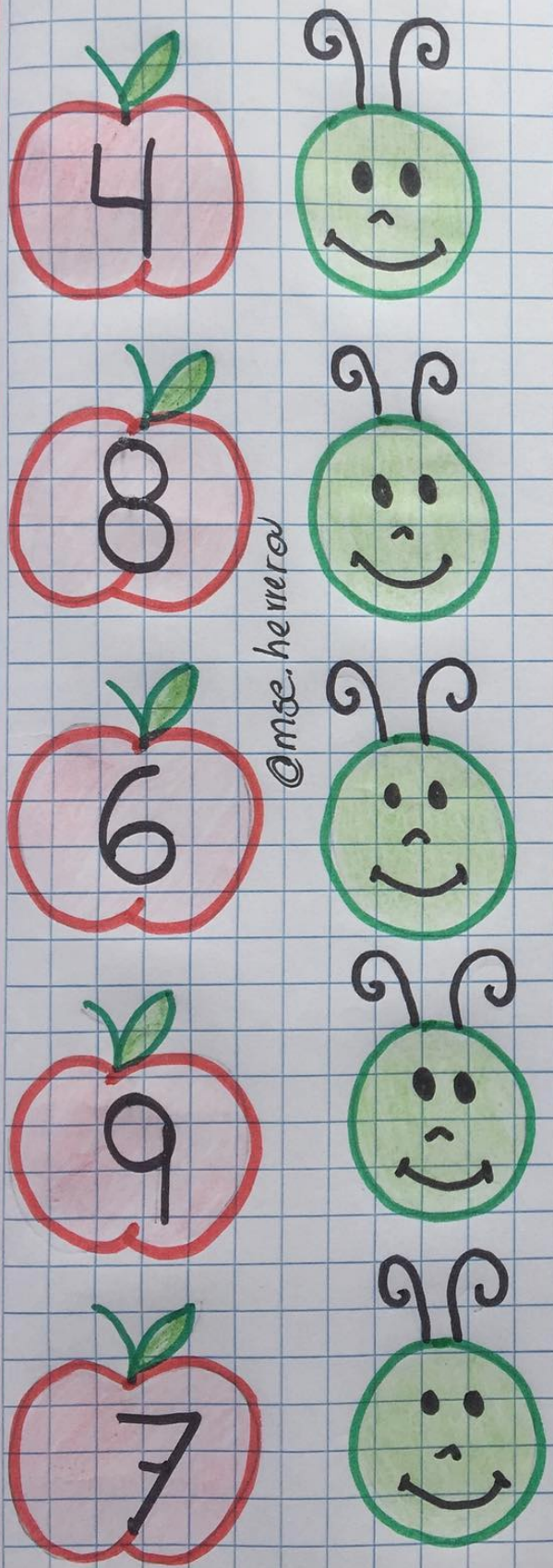

@mse.herrera

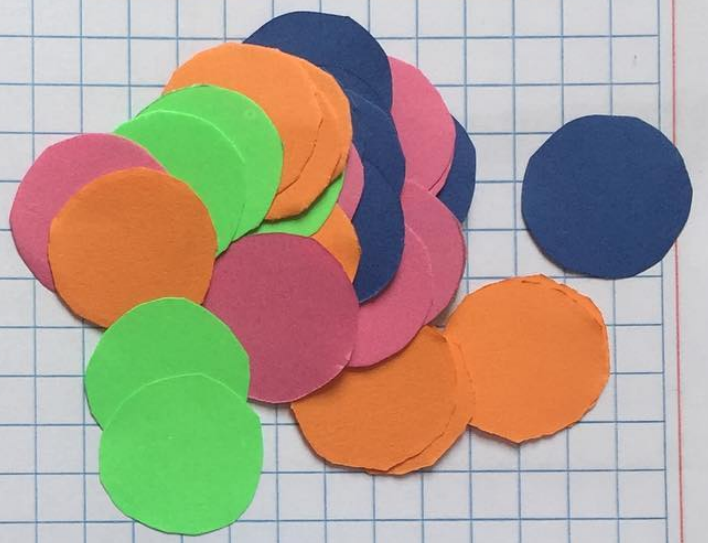

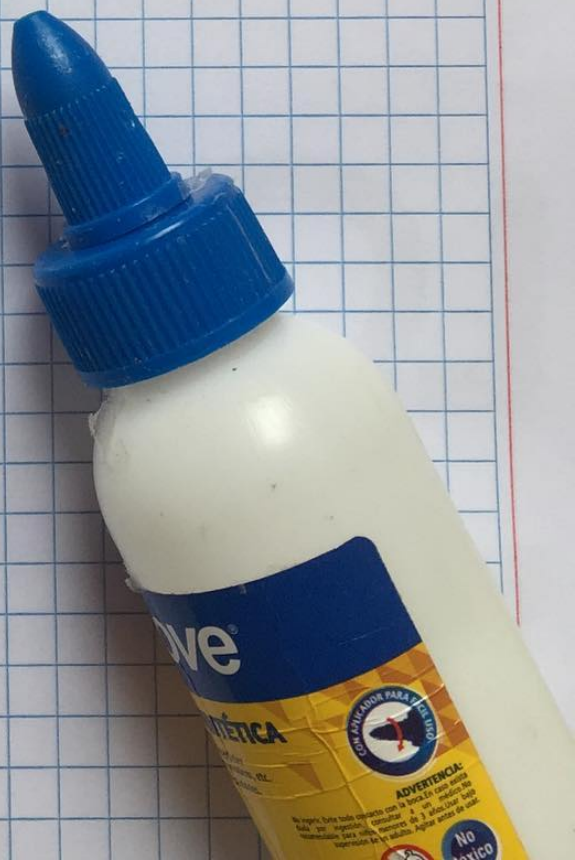

Nombre:

Sumas

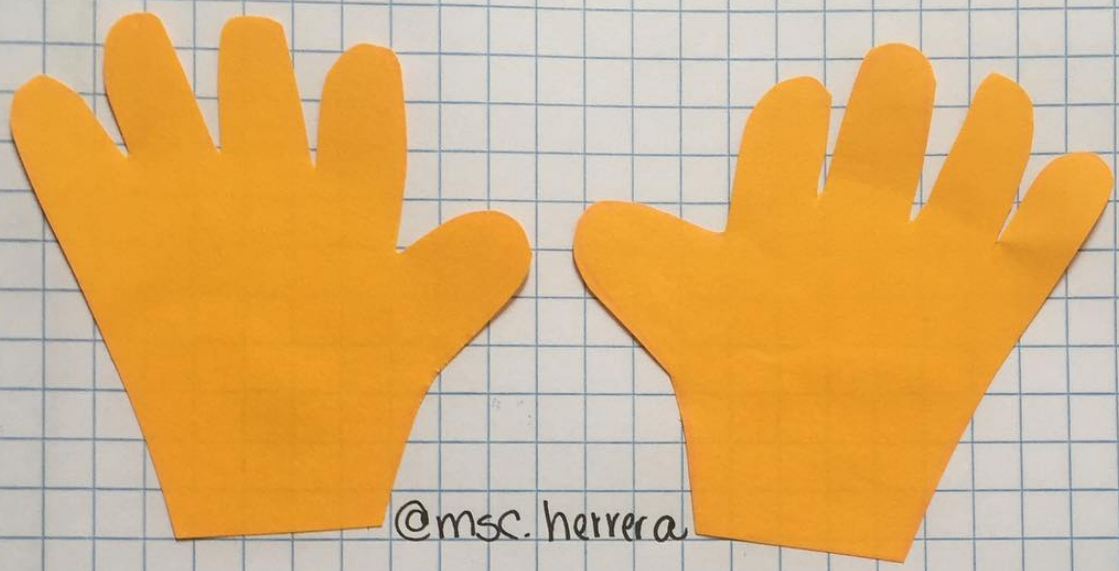

Resuelve las siguientes operaciones. ¡Puedes apoyarte con las manitos.

2 + 3 =

4 + 2 =

5 + 1 =

1 + 1 =

4 + 4 =

2 + 2 =

1 + 3 =

2 + 1 =

Nombre:

Restas

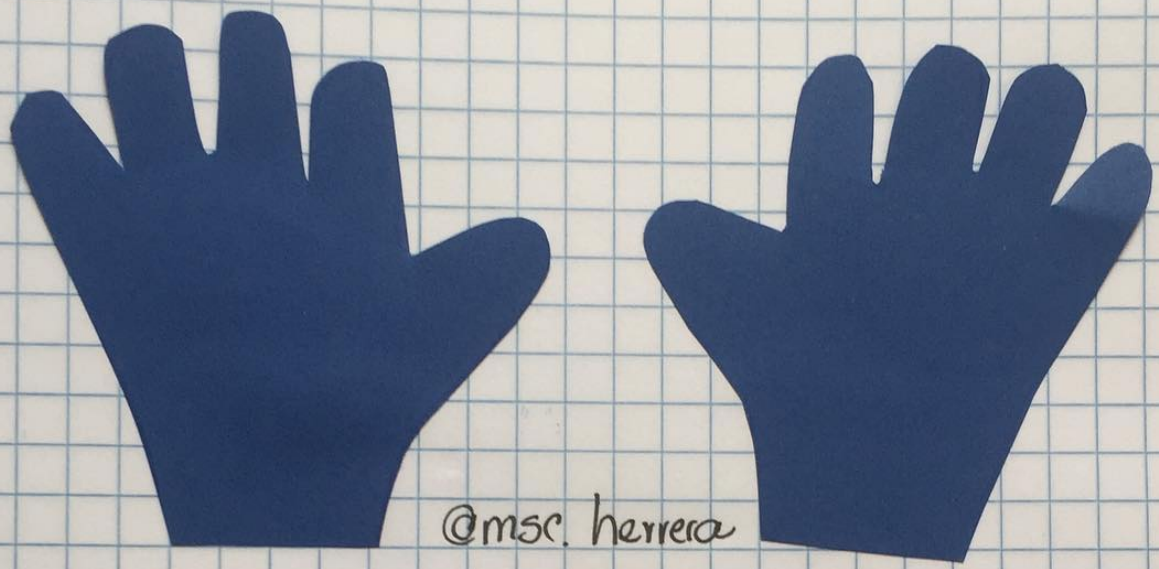

Resuelve las siguientes operaciones. ¡Puedes apoyarte con las manitos.

4-2=

2-1=

5-3=

3-2=

4-1=

1-1=

3-1=

5-1=

Fecha: ____/____/____

Nombre: Fecha:

Ejercicios de Atención

Completar con el simétrico.

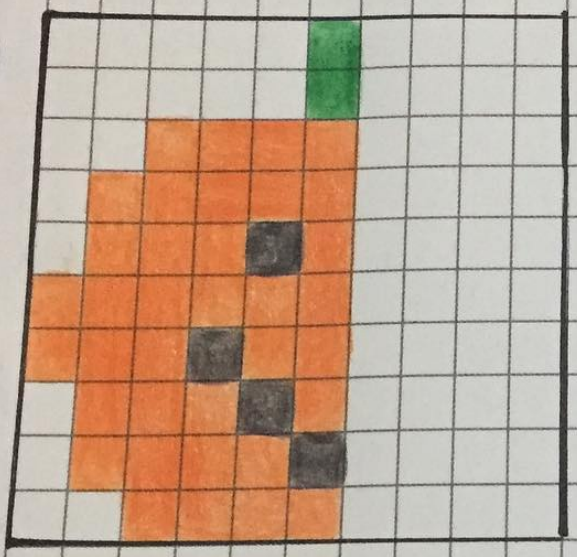

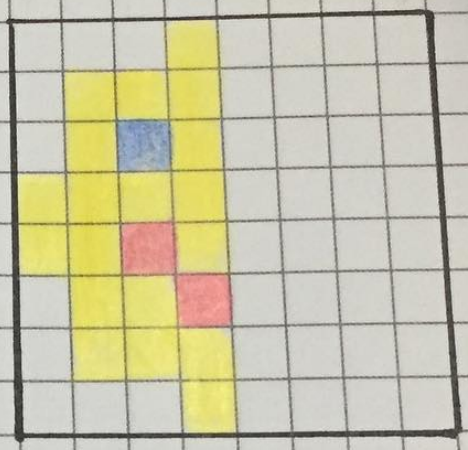

@msc.herrera

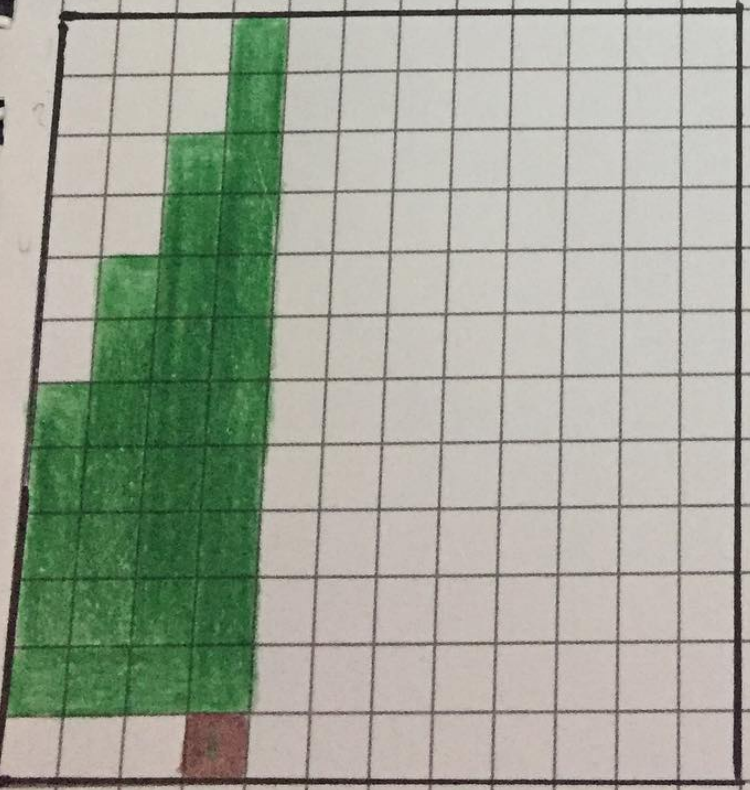

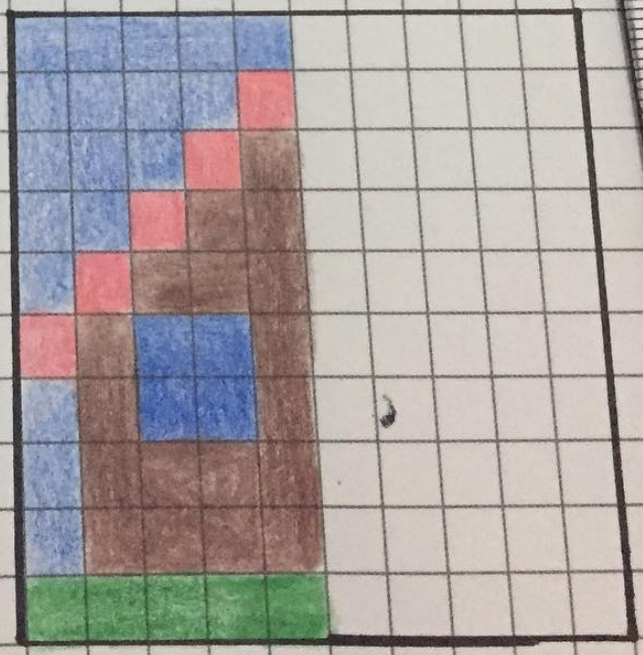

Nombre: Fecha:

Ejercicios de Atención

Completar con el simétrico.

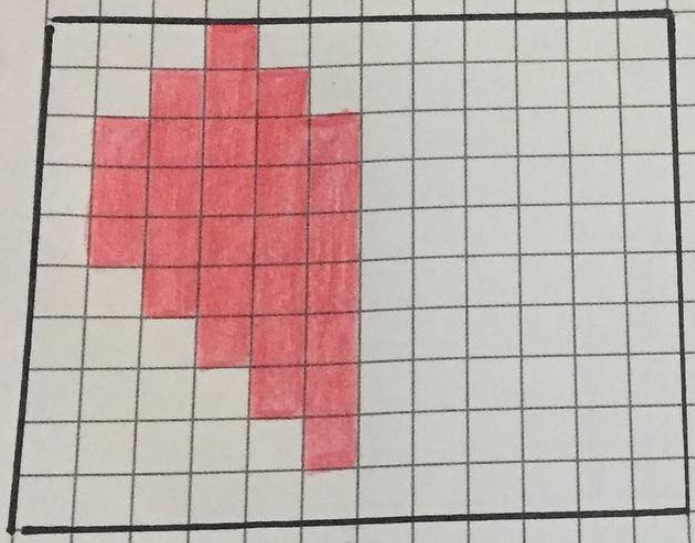

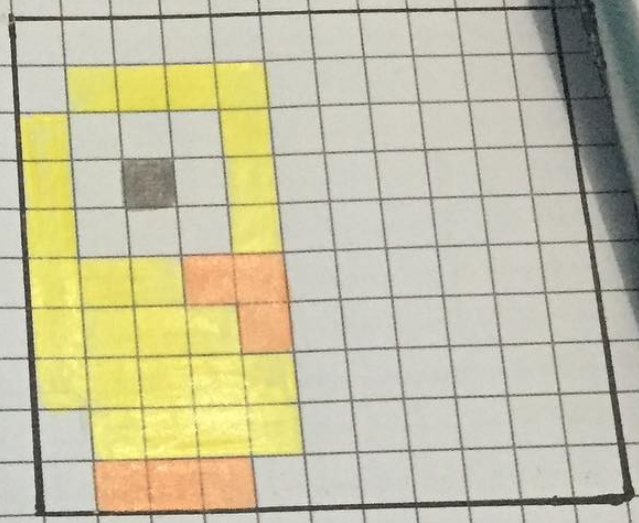

@msc.herrera

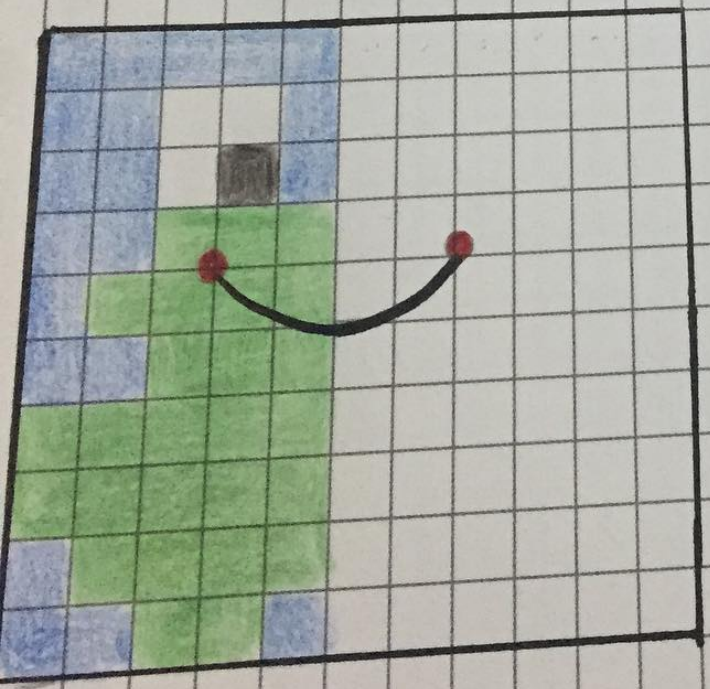

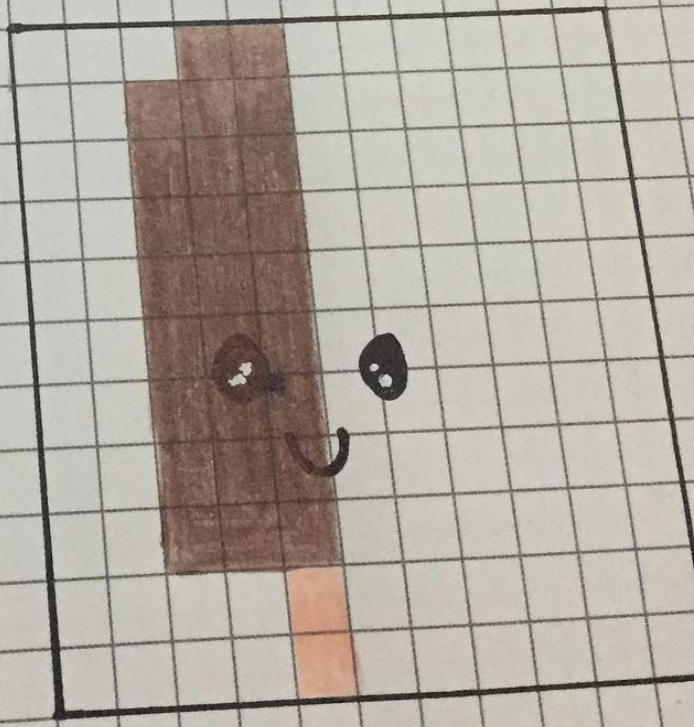

Nombre: _____ / /

Comprensión Lectora

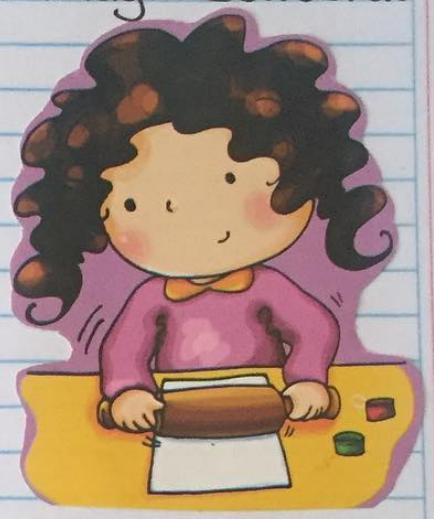

Lee las frases y une con la imagen correcta.

La niña pinta. •

@msc. herrera

La niña cose. •

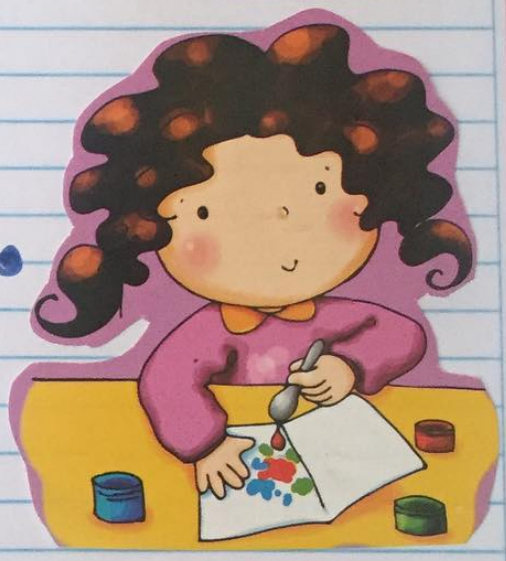

La niña juega con el rodillo. •

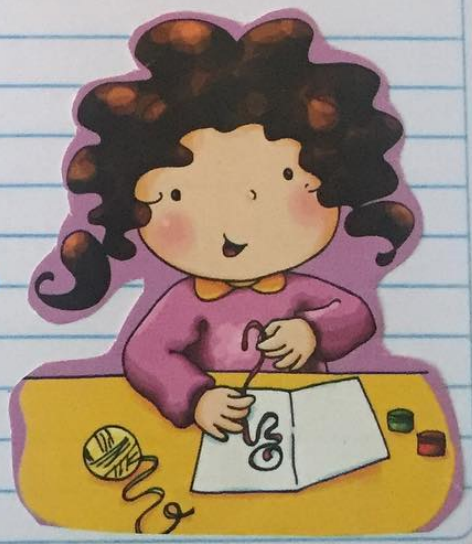

Nombre:

Decenas

Completa la familia de los números.

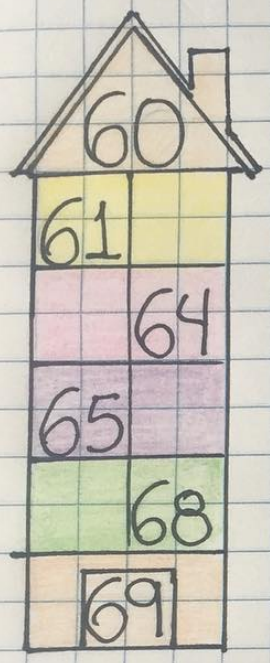

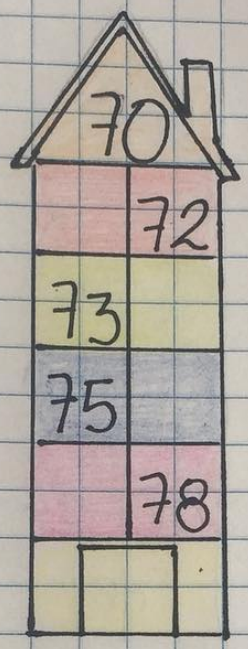

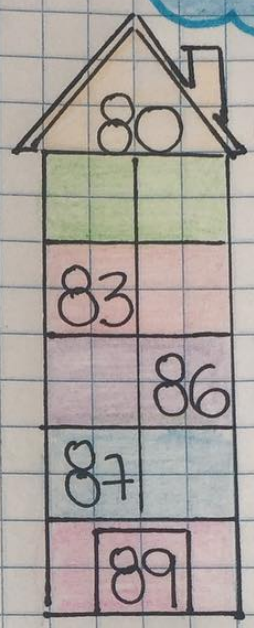

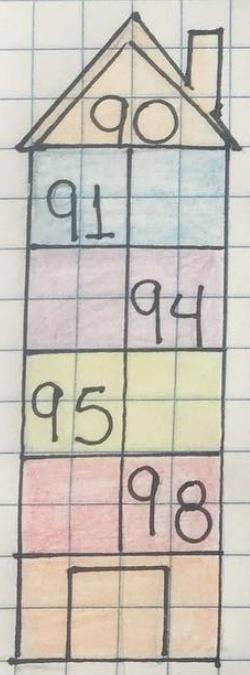

@msc.herrera

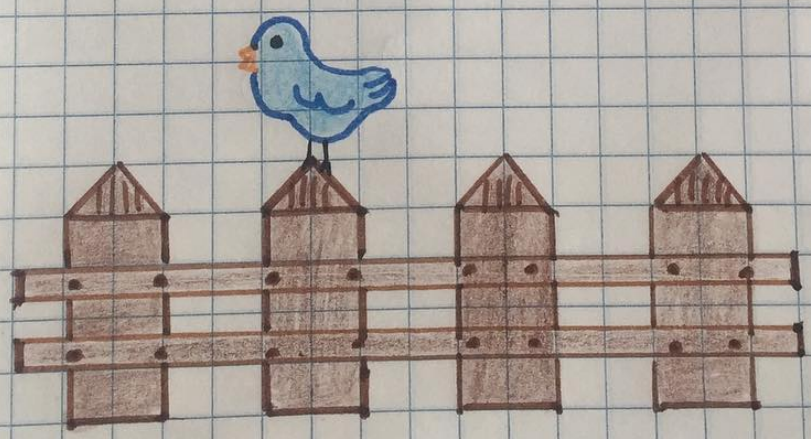

Nombre:

Partes de una planta

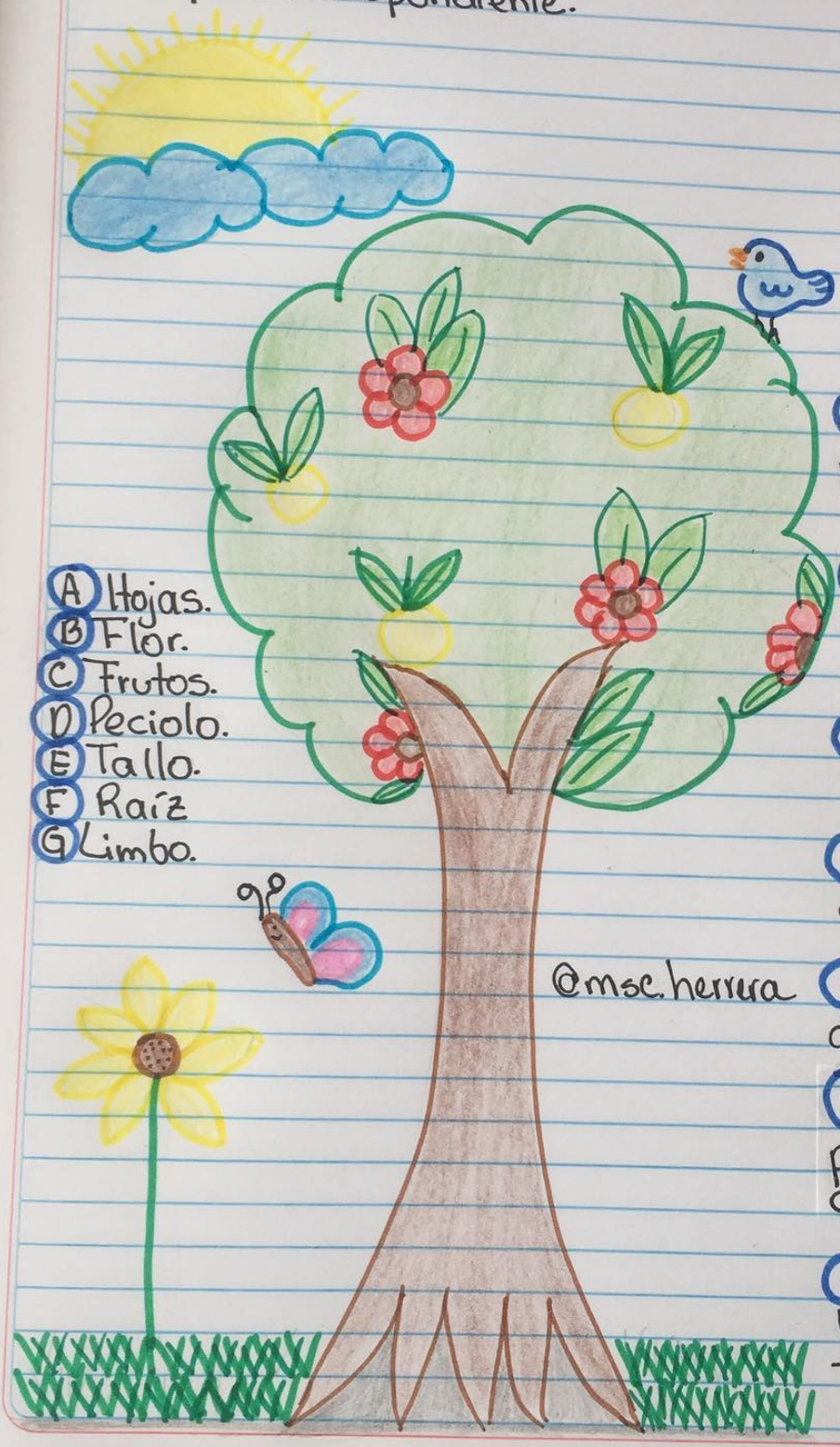

Lee y escribe en los círculos la letra del concepto correspondiente.

- (A) Hojas.
- (B) Flor.
- (C) Frutos.
- (D) Peciolo.
- (E) Tallo.
- (F) Raíz
- (G) Limbo.

- ( ) Es la parte por donde la hoja se une al tallo.
- ( ) Sirven para elaborar alimentos y respirar.
- ( ) Contienen semillas.
- ( ) Se transforman en frutos.
- ( ) Es la parte ancha y plana.
- ( ) Permite a la planta sujetarse al suelo.
- ( ) Sostiene a la planta y transporta agua.

@msc.herrera

Nombre:

Sumas

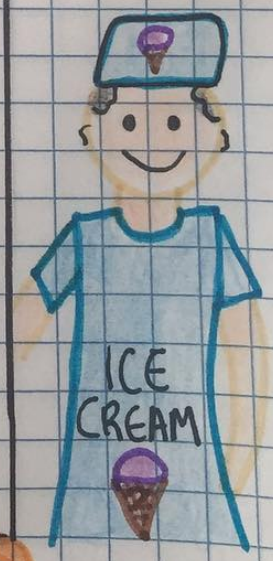

Resuelve las sumas y colorea los helados de acuerdo al color correspondiente según el resultado.

2 3 4 5

HELADERIA

$\frac{2}{2}+$

$\frac{1}{1}+$

@msc.herrera

$\frac{2}{3}+$

$\frac{1}{2}+$

$\frac{3}{1}+$

$\frac{4}{1}+$

Nombre:

Grande - Mediano - Pequeño

Colorea la fruta grande.

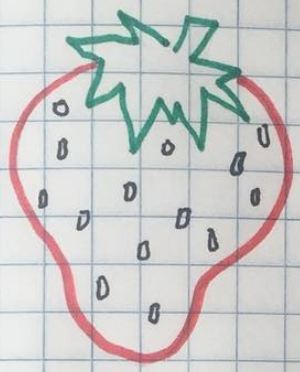

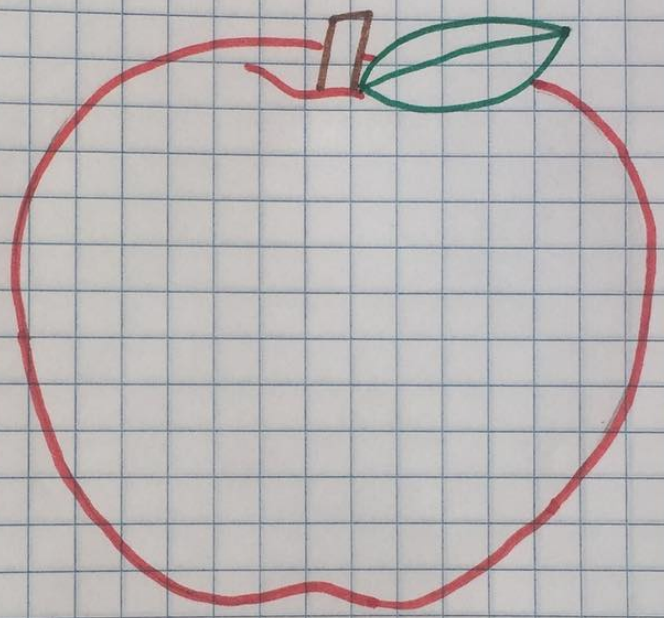

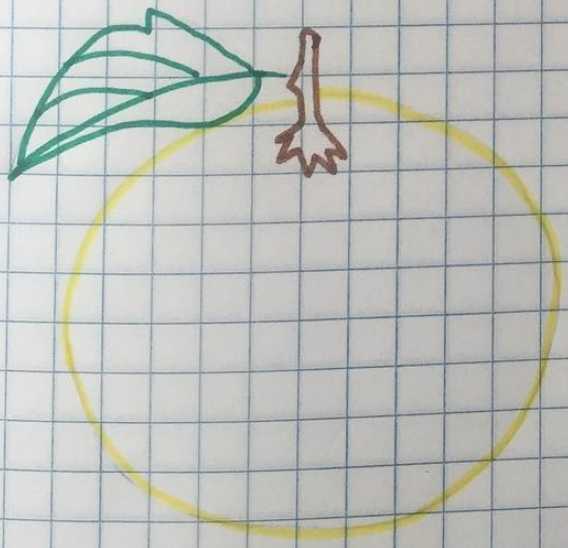

@msc.herrera

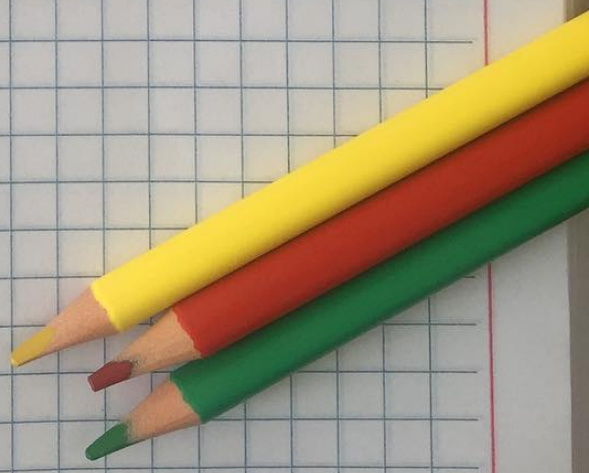

Nombre:

/ /

Vocales

Rodea los objetos que empiecen por "A".

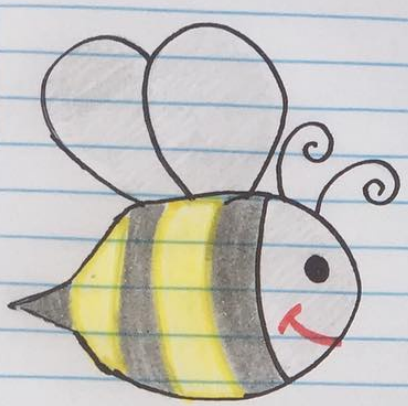

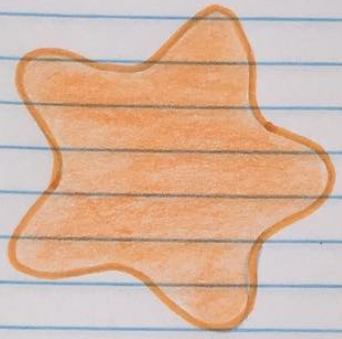

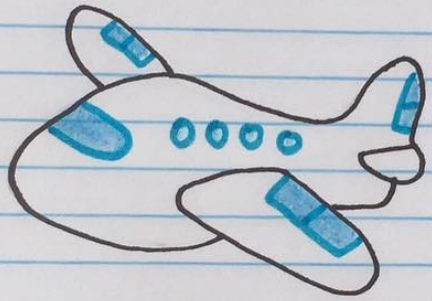

@msc.herrera

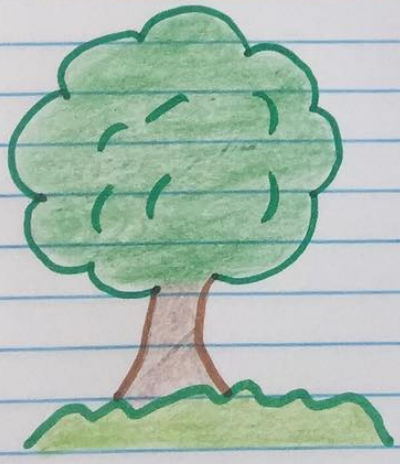

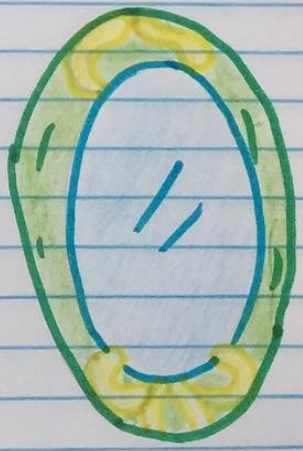

Paper Mate® MONGOL® 480 2

Nombre: _____

Pega los stickers de las vocales donde corresponda.

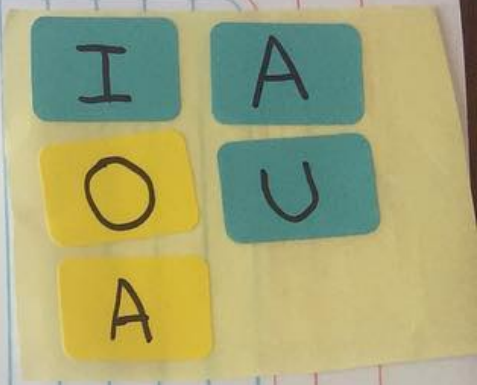

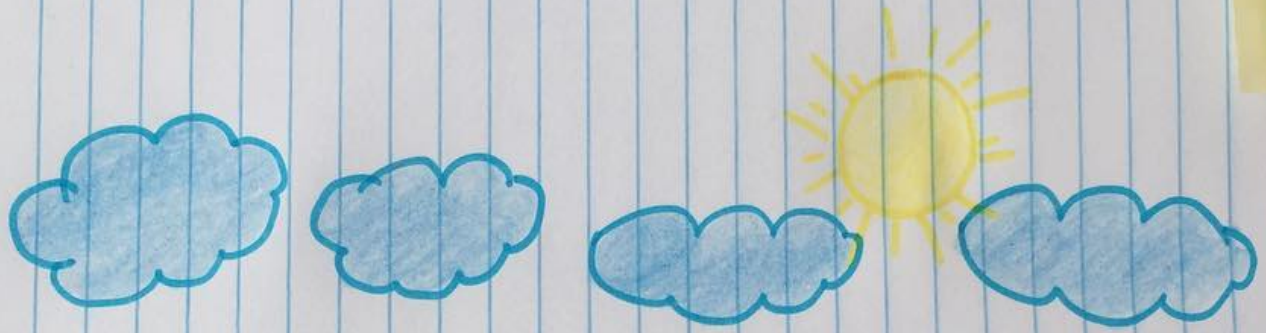

@msc.herrera

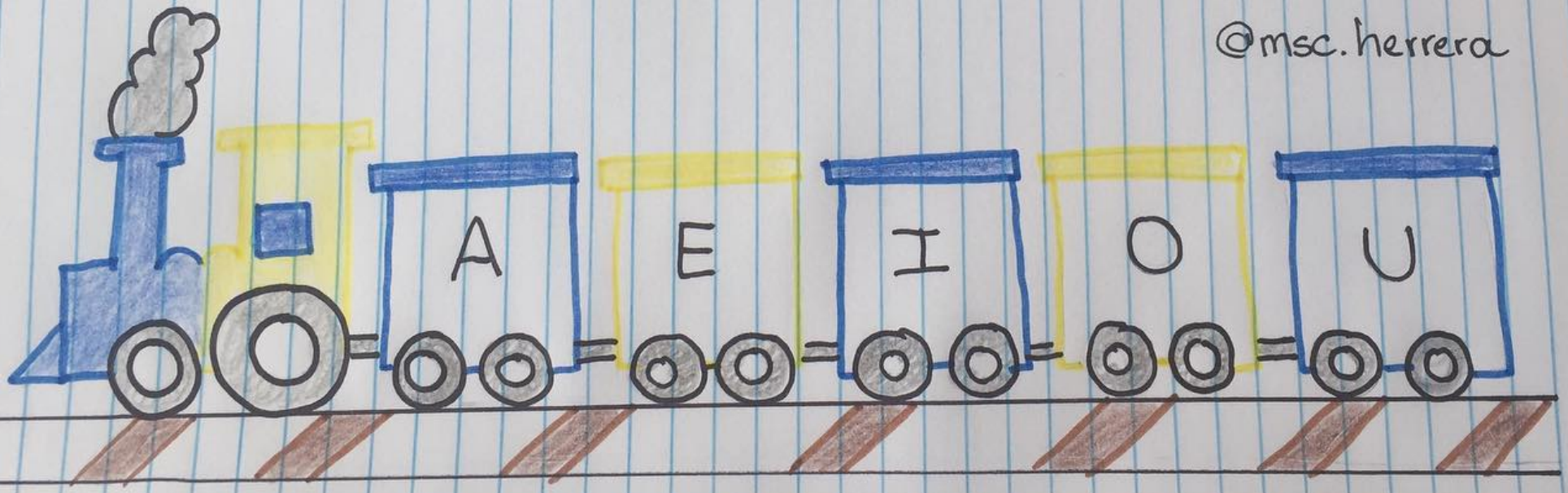

Lateralidad

Completa la parte derecha o izquierda de cada dibujo.

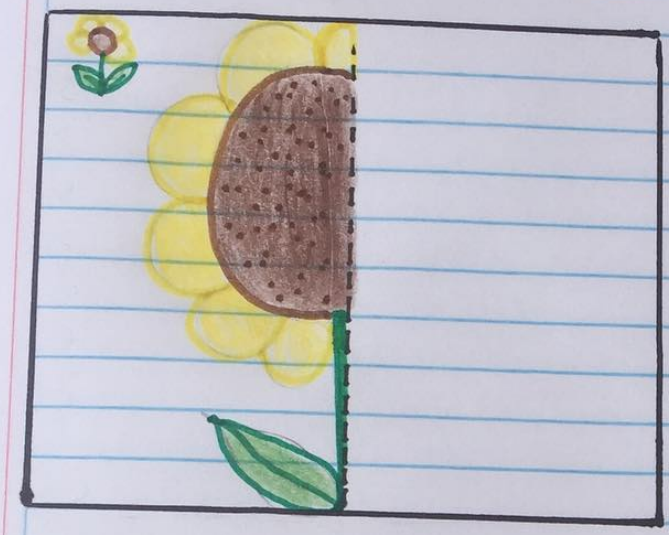

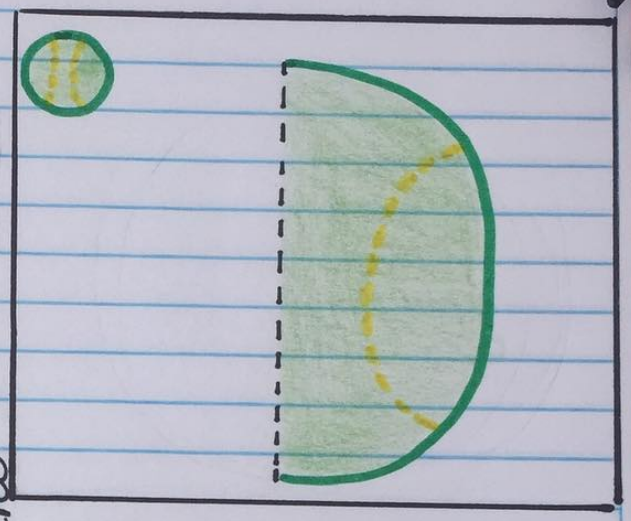

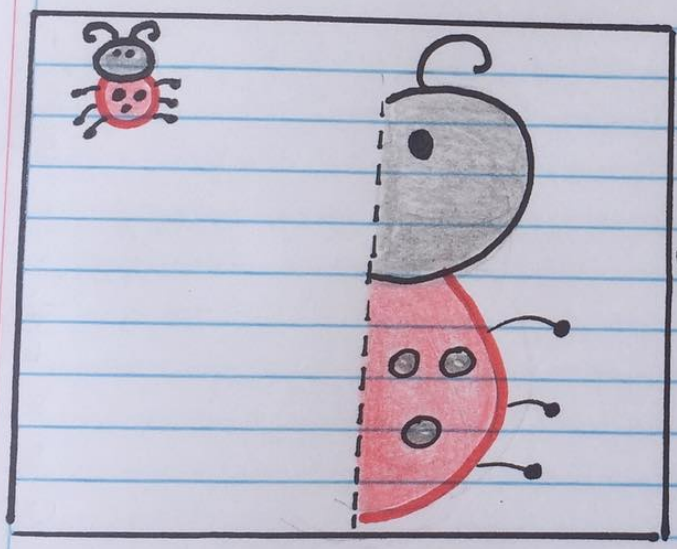

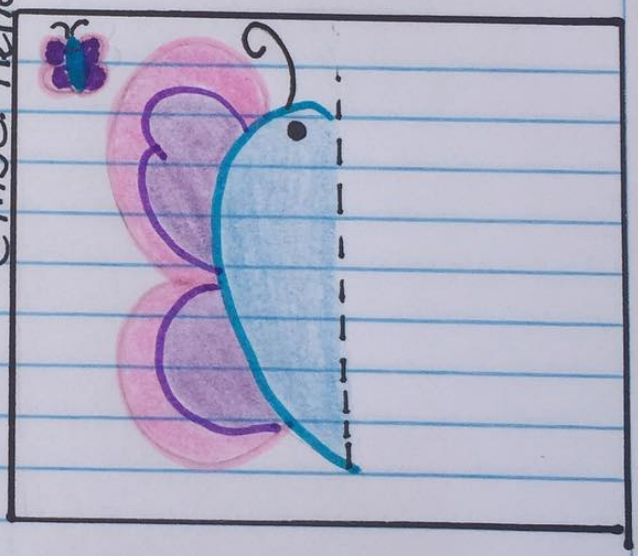

@msc. herrera

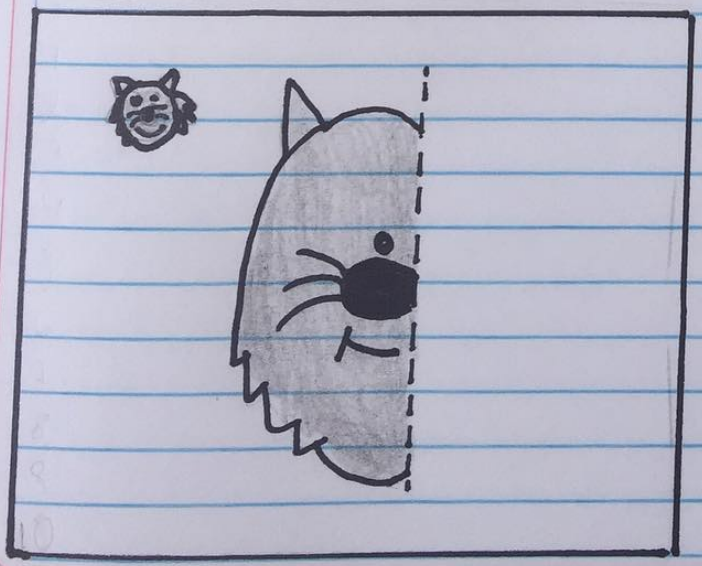

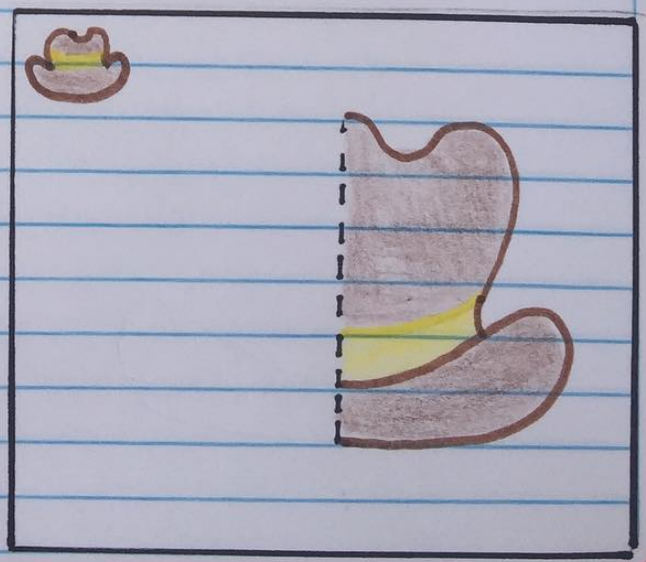

Nombre:

Conteo

Marca huellas con tu dedo índice y completa los gusanos de acuerdo a la cantidad solicitada.

1

3

5

7

8

10

@msc.herrera

Nombre:

/ /

Vocales

Rodea los objetos que empiecen por la vocal "E".

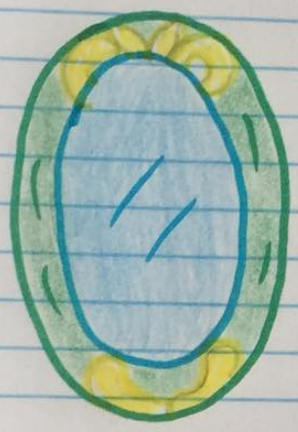

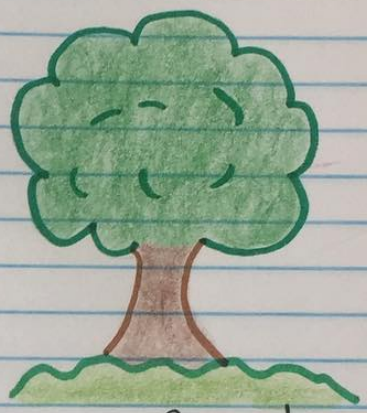

@msc.herrera

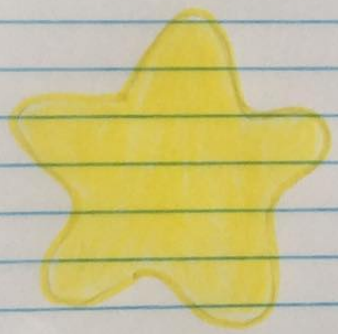

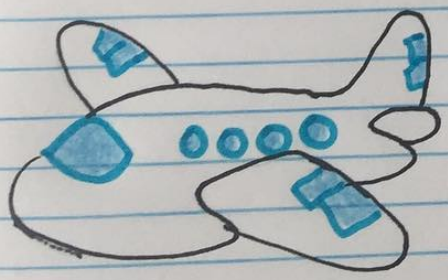

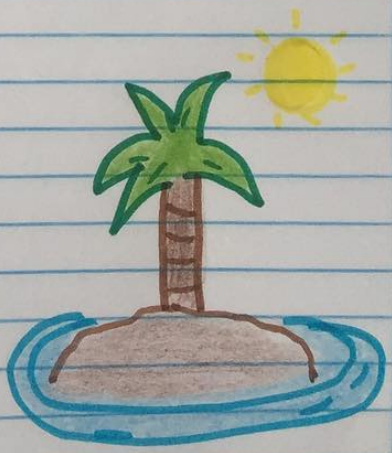

Nombre:

Números (Conteo)

Cuenta y pega el sticker del número correspondiente en cada conjunto.

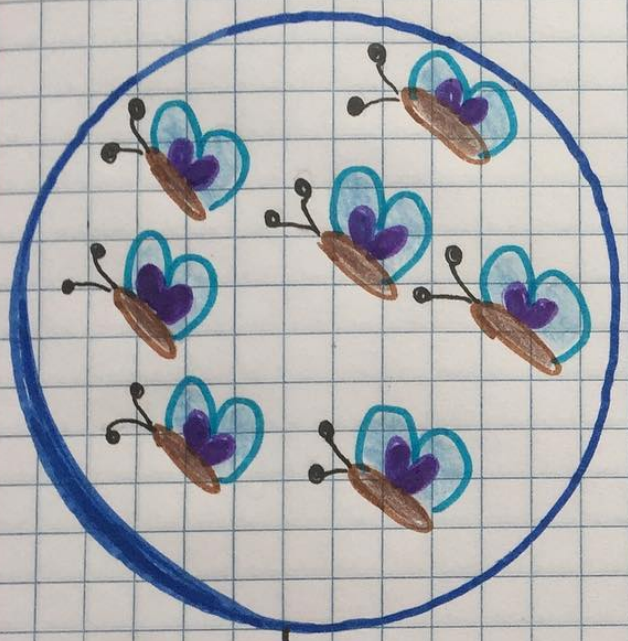

@msc.herrera

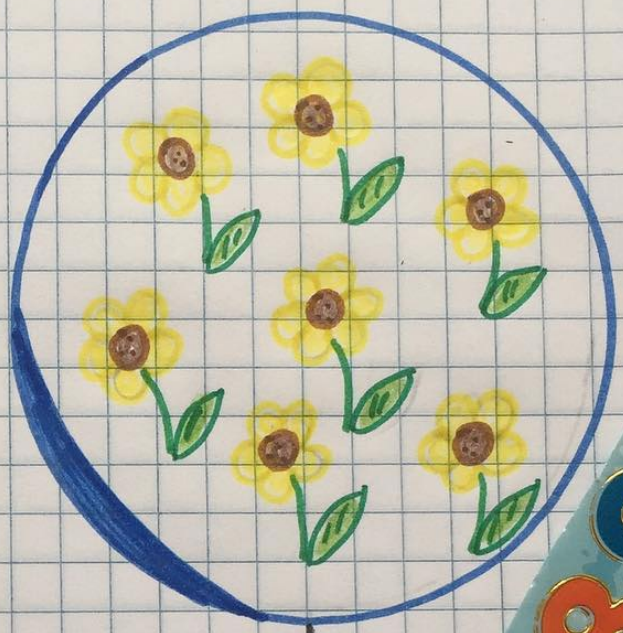

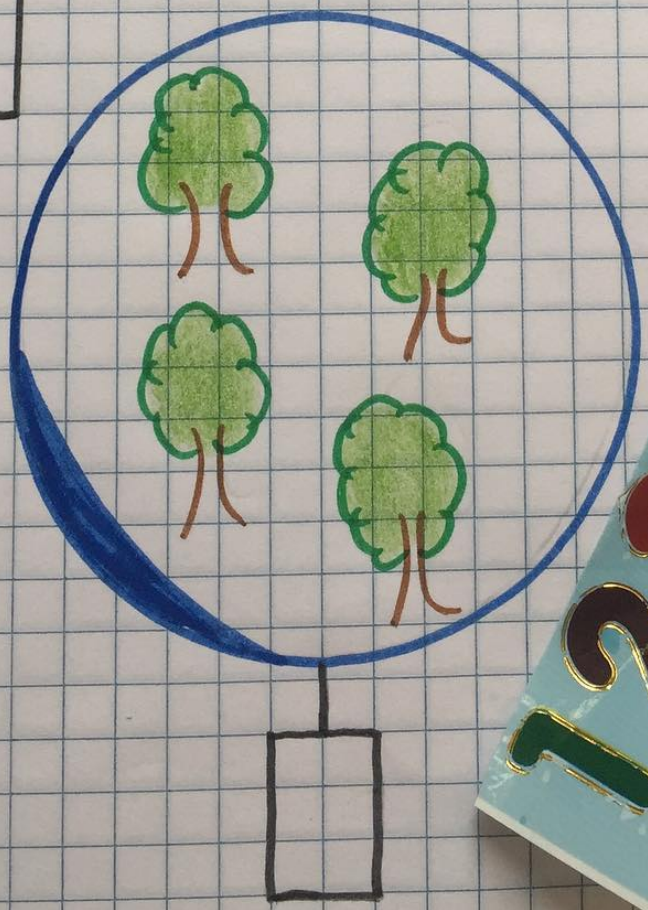

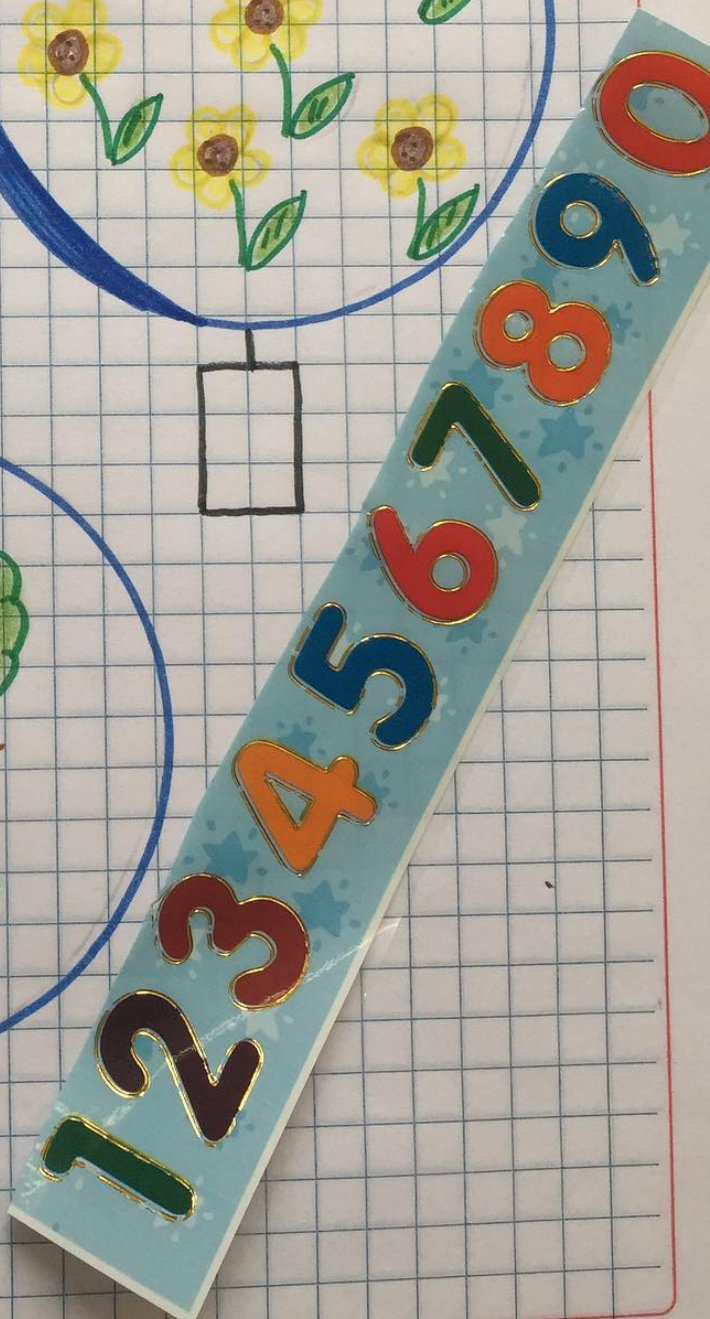

Conteo

Cuenta y responde cada pregunta.

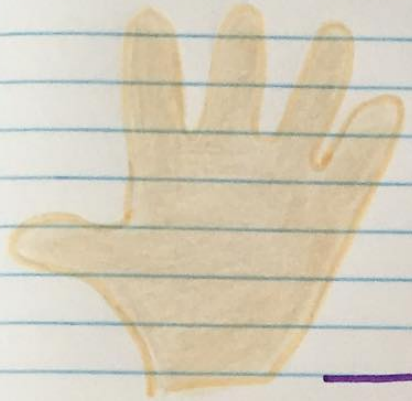

¿Cuántos dedos hay en una mano?

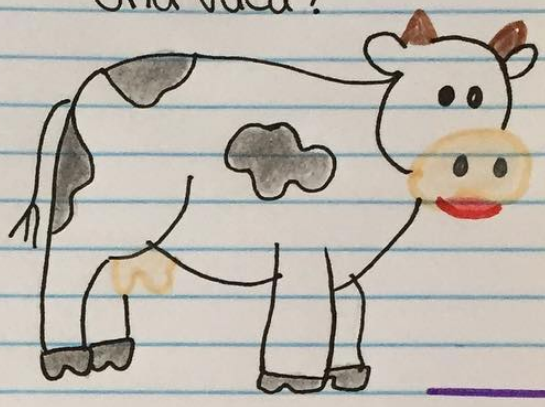

¿Cuántas patas tiene una vaca?

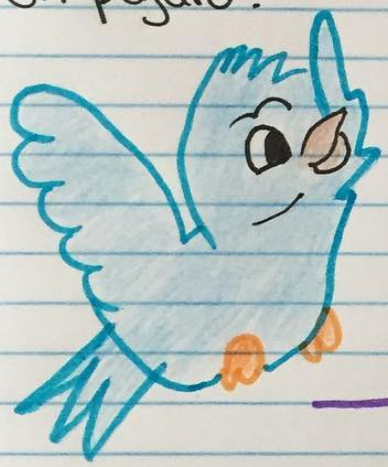

¿Cuántas alas tiene un pájaro?

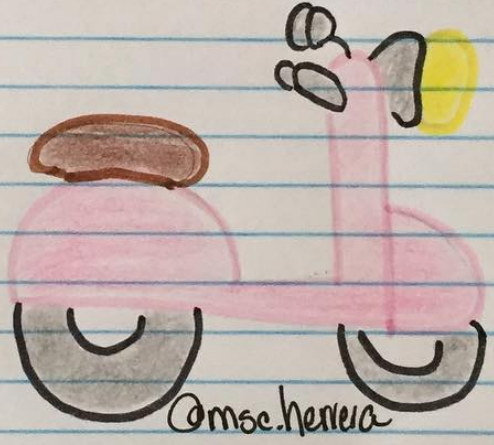

¿Cuántas llantas tiene una moto?

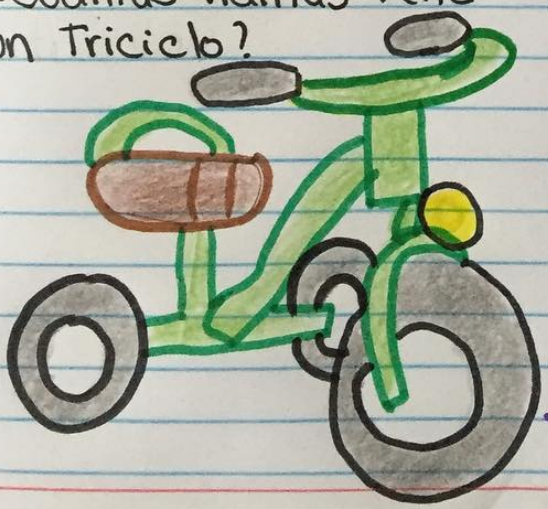

¿Cuántas llantas tiene un Triciclo?

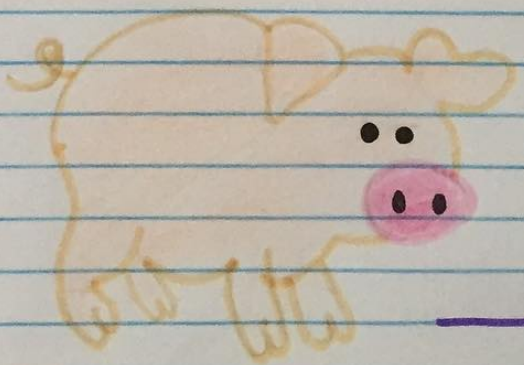

¿Cuántas patas tiene un chancho?

Nombre:

Sumas

Cuenta, escribe el número correspondiente y resuelve las sumas.

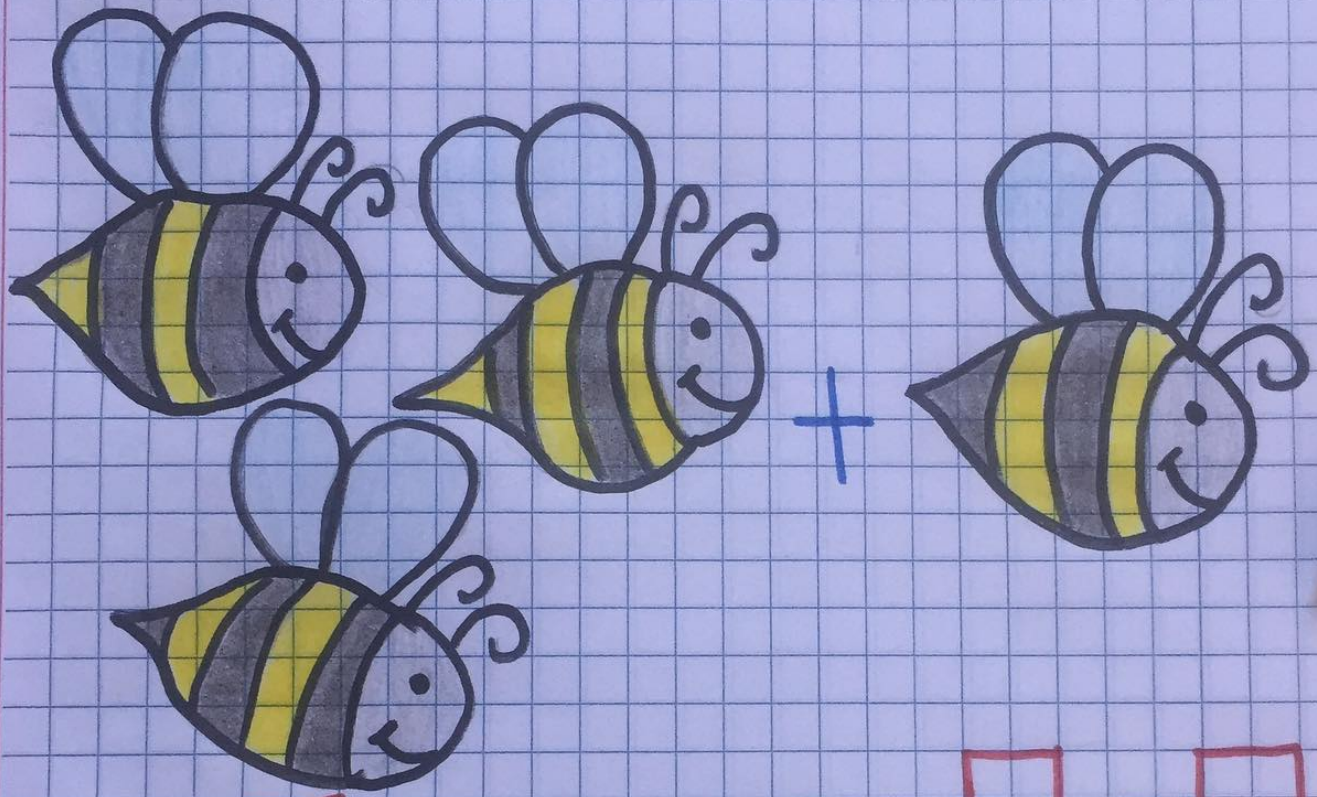

□ + □ = □

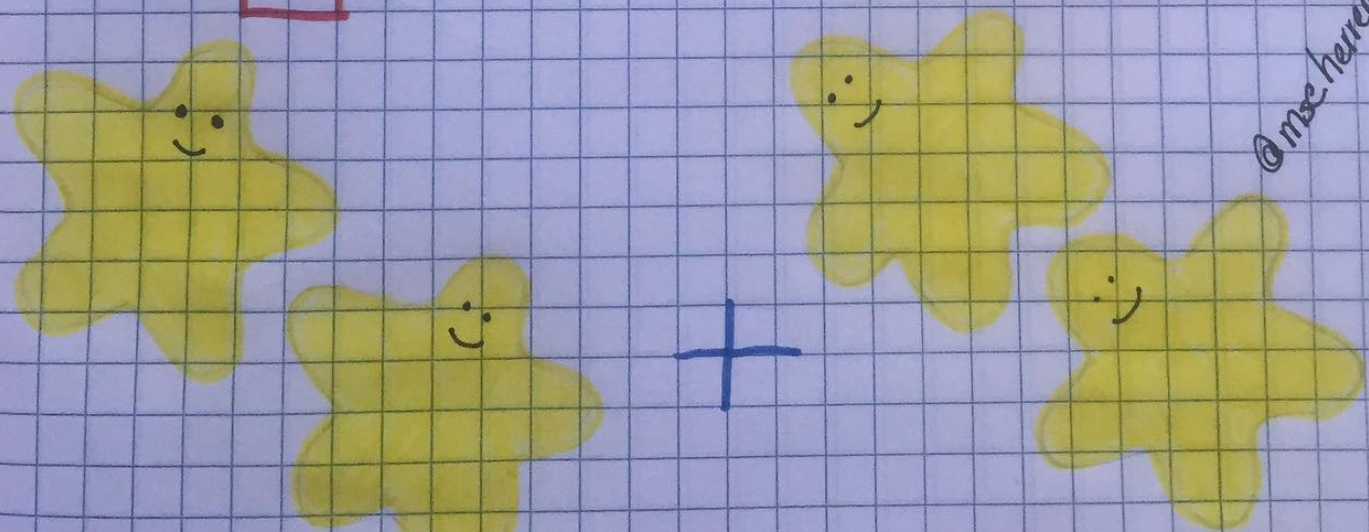

□ + □ = □

@msc herrera

Nombre:

Sumas

Cuenta, escribe el número correspondiente y resuelve las sumas.

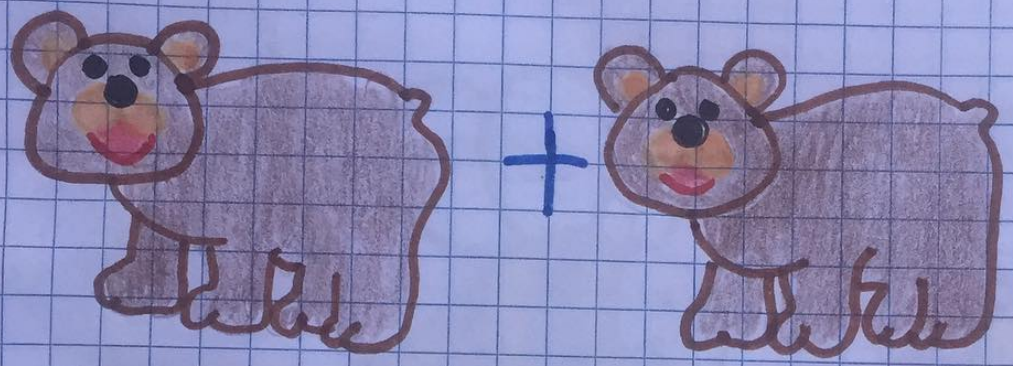

□ + □ = □

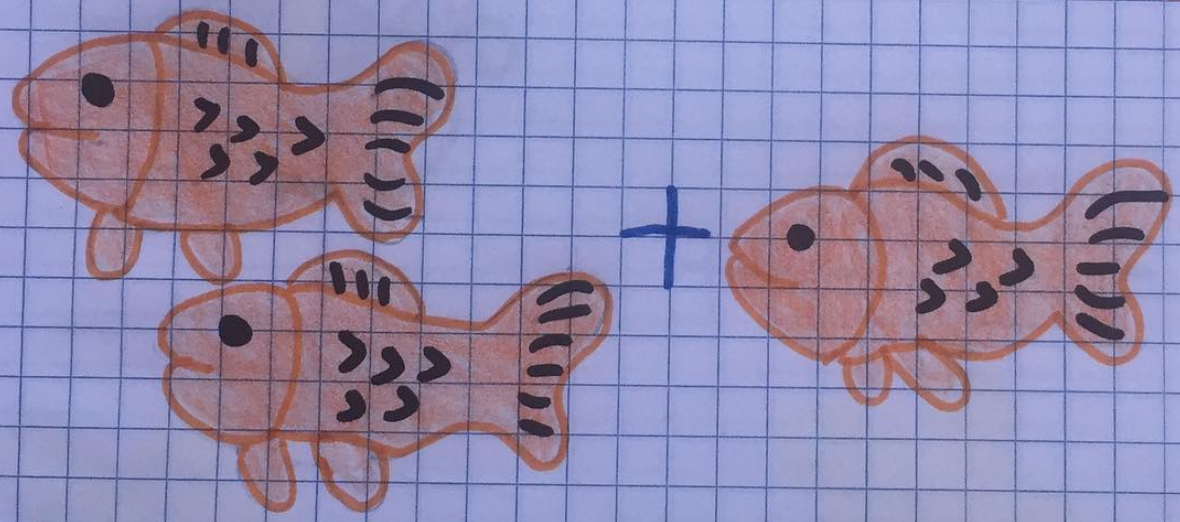

□ + □ = □

@msc.herrera

Nombre:

Números

Repasa los números con pintura e hisopo.

1 2 3 4

5 6 7 8

9 10

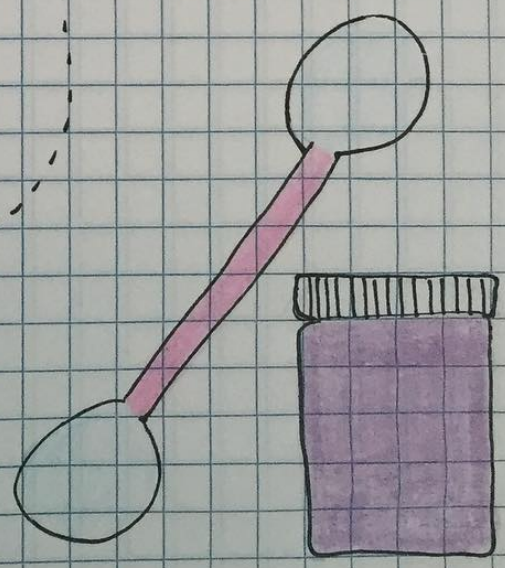

@msc.herrera

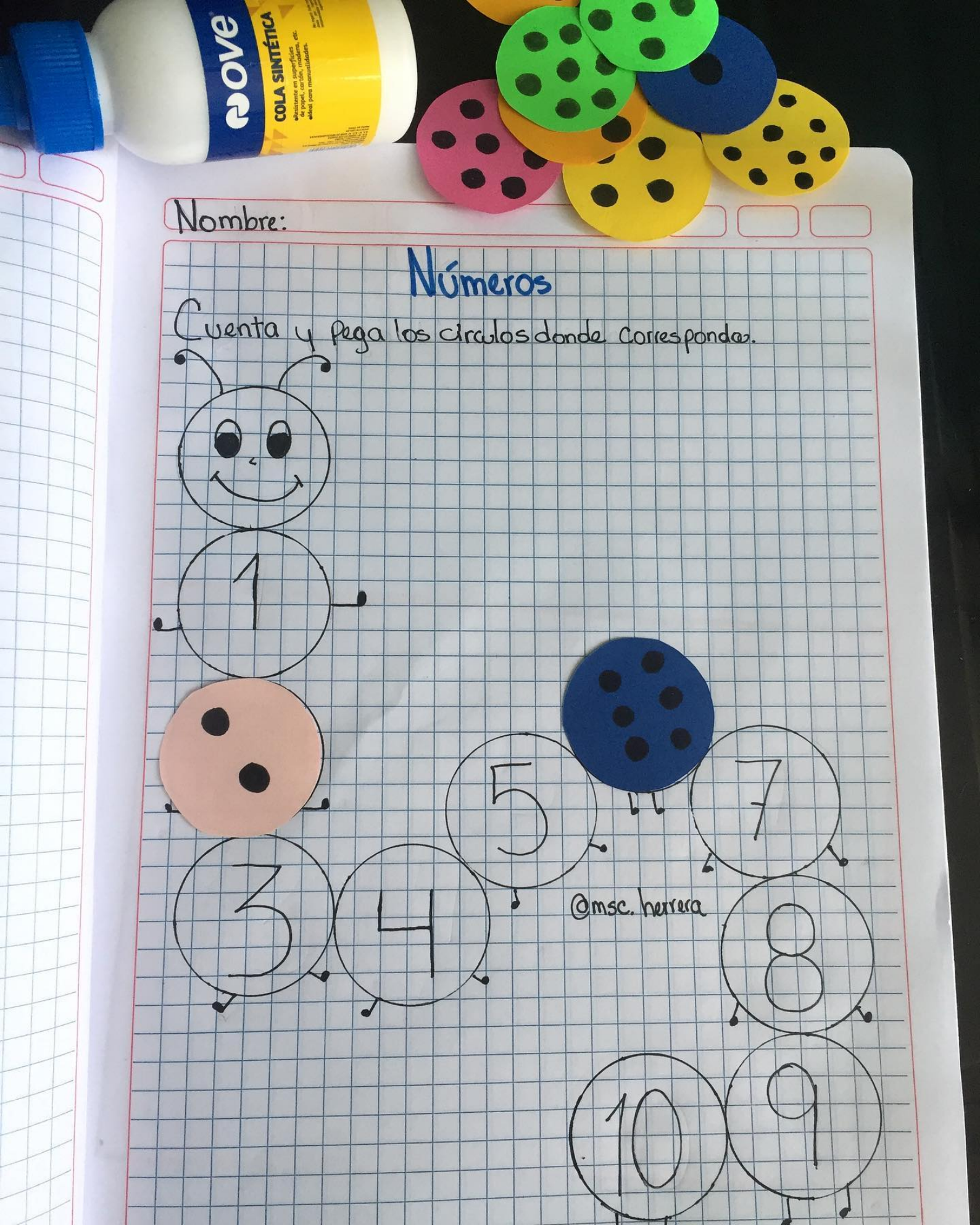
ove
COLA SINTÉTICA
Nombre:
Números
Cuenta y pega los circulos donde corresponden.
1
3
4
5
7
8
9
10
@msc. herrera

Nombre:

Decenas

Completa la familia de los números.

10 12 13 15 18

20 21 23 25 26 29

30 31 32 34 36 38

@msc.herrera

40 42 44 46 48

50 51 52 54 55 57

Justus

Nombre:

/ /

Orientación espacial / Lateralidad

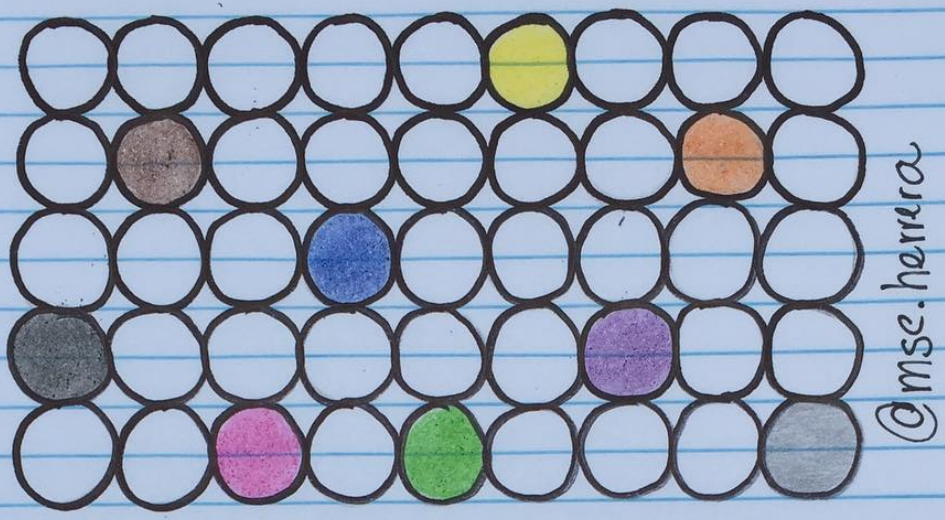

1. Colorea de rojo la casilla que está encima de la verde.

2. Colorea de verde la casilla que está a la derecha de la rosa.

3. Colorea de rojo la que está debajo de la negra.

4. La marrón está entre dos rojas.

5. Colorea encima de la morada una amarilla y debajo una roja.

6. La de encima de la negra es azul.

7. Pinta de amarillo la casilla que está a la derecha de la naranja.

8. La gris tiene a su izquierda una verde.

Nombre:

Conteo

Escribe la cantidad de huevos de pascua que hay en cada fila.

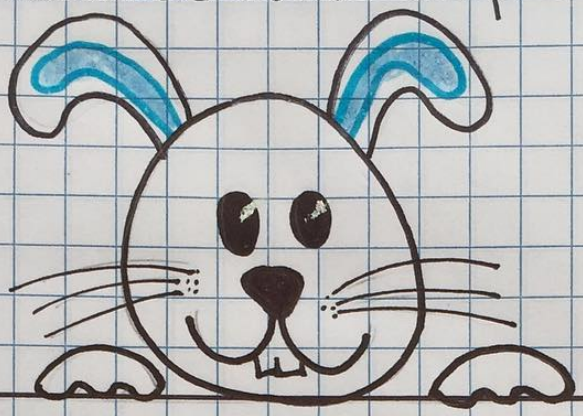

@msc.herrera

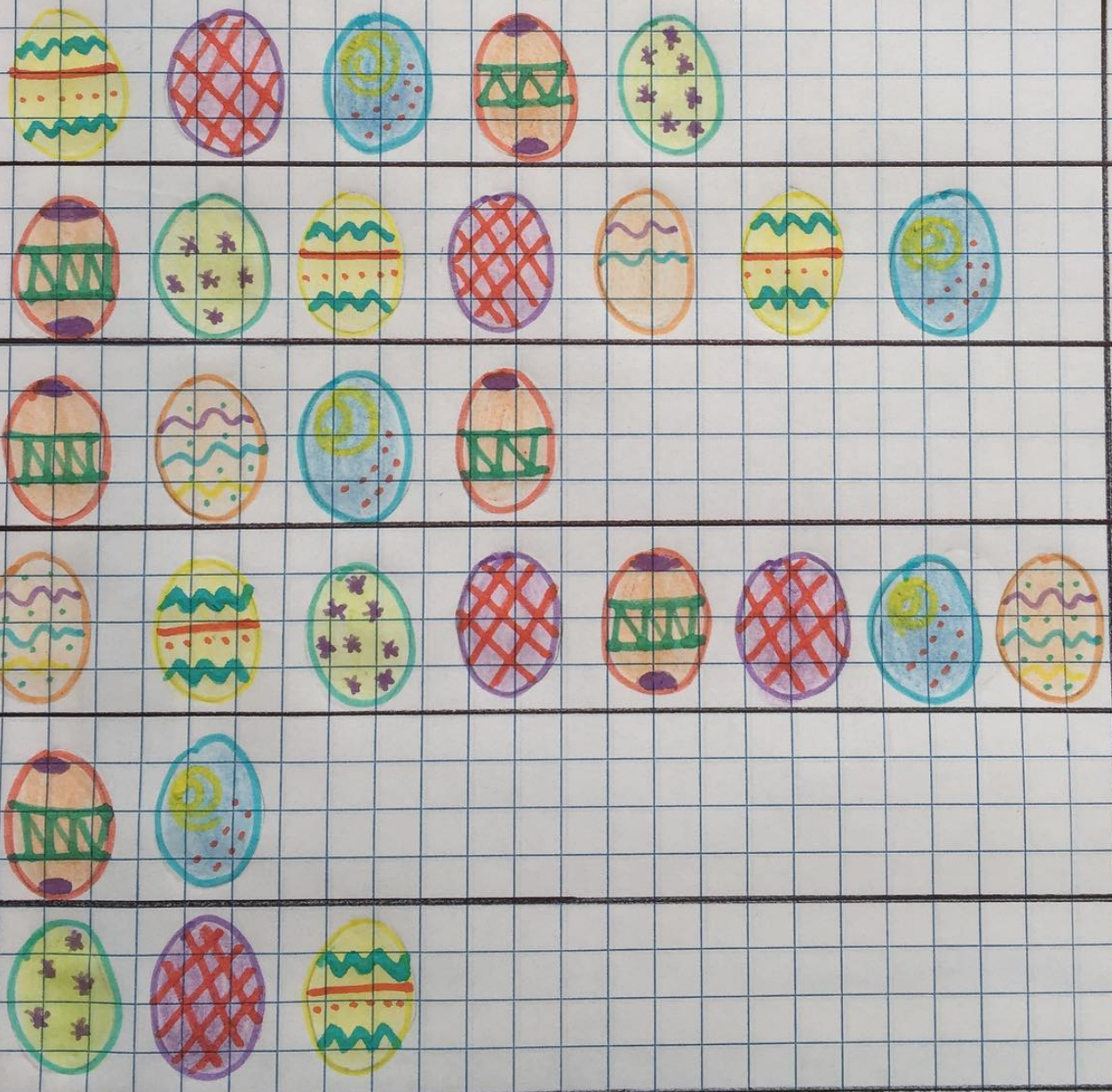

/ /

Nombre :

Números

Rodea los números siguiendo la clave de color.

@mse.herrero

6 7 8 9 10

7 9 10 7

10 6 8

9 10 7

8 9 8

7 6 6

7

6 9 8 10

Nombre:

Sumas

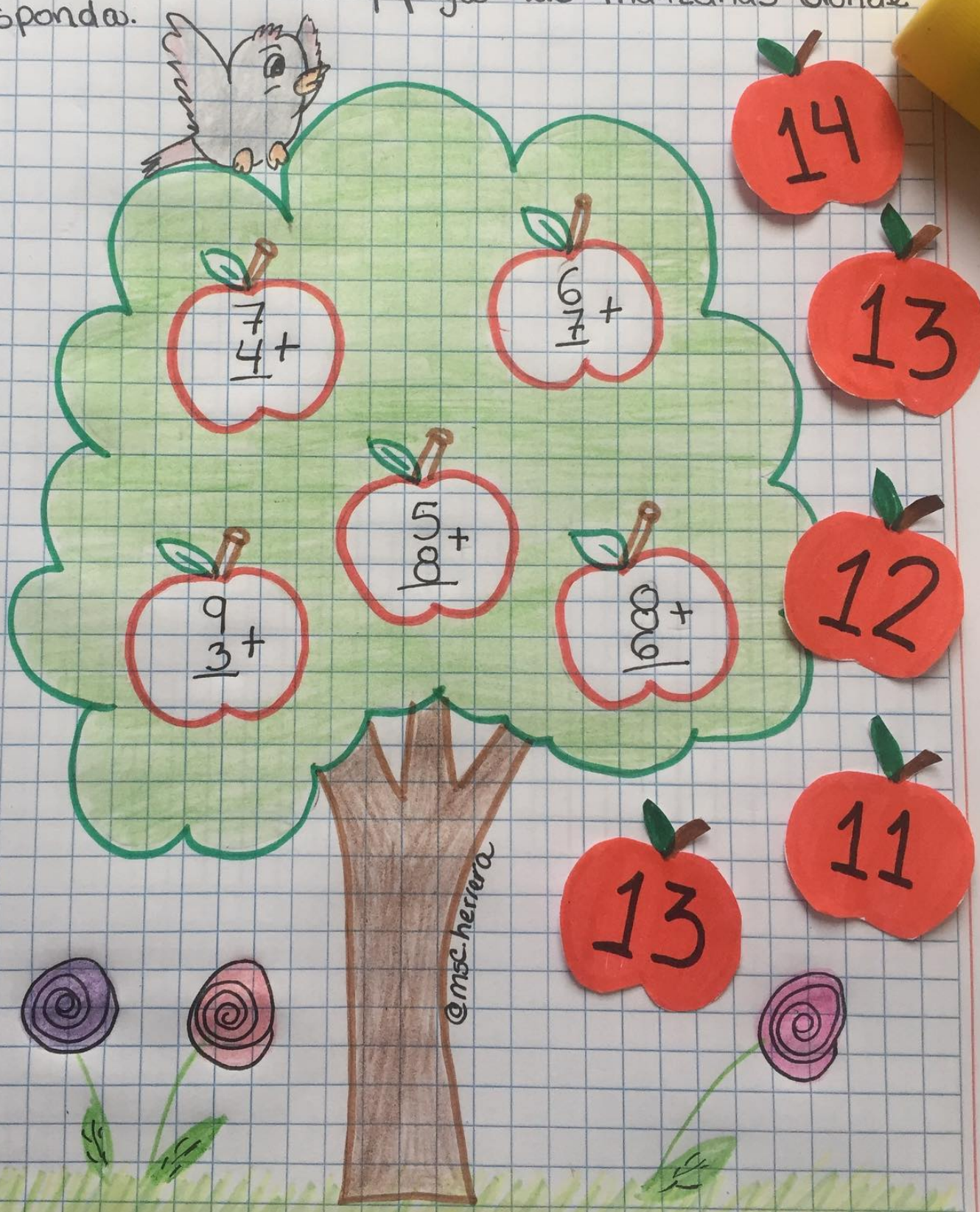

Resuelve las sumas y pega las manzanas donde corresponda.

Nombre:

/ /

Lateralidad

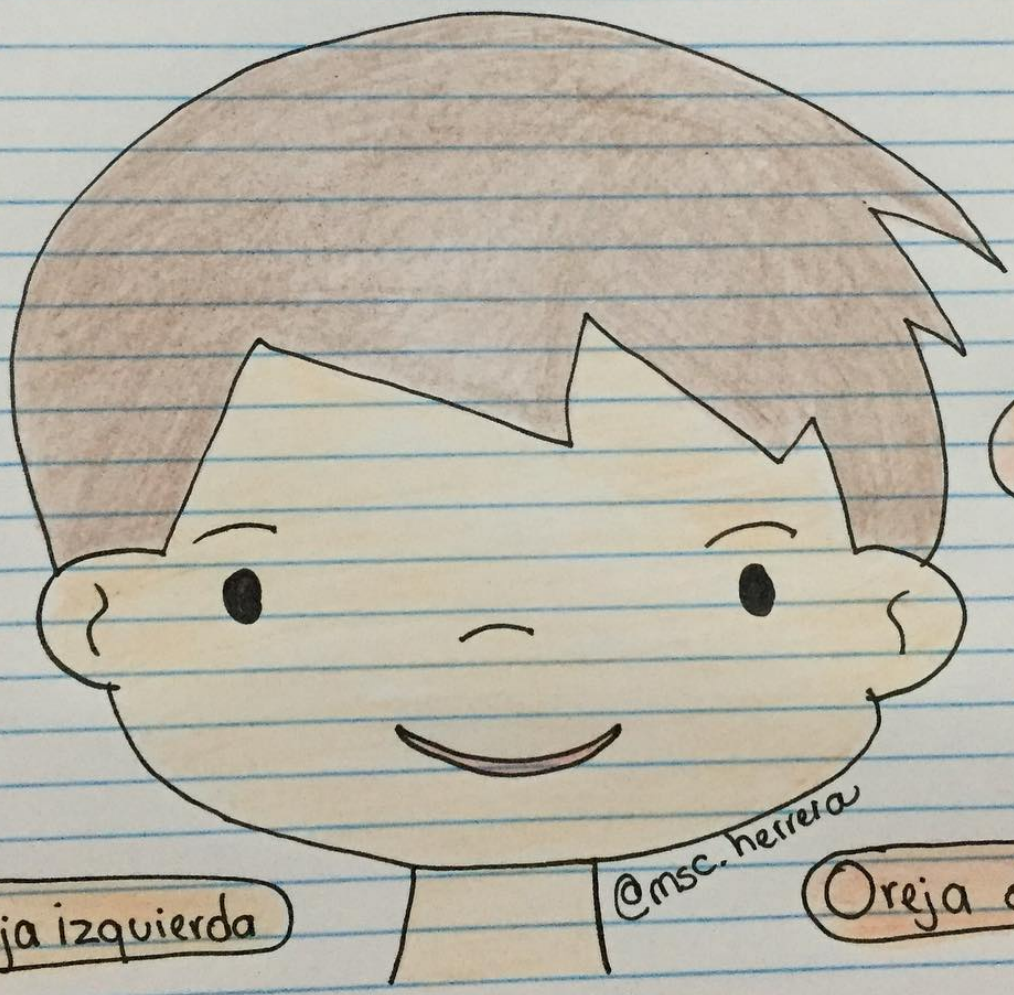

Une con flechas cada frase con la parte que corresponda de la cara del niño.

Ceja derecha

Ojo izquierdo

Ojo derecho

Oreja izquierda

Oreja derecha

Ceja izquierda

/ /

NOMBRE:

SUMAS

RESUELVE LAS SUMAS Y PEGA LAS UVAS DONDE CORRESPONDA SEGÚN EL RESULTADO.

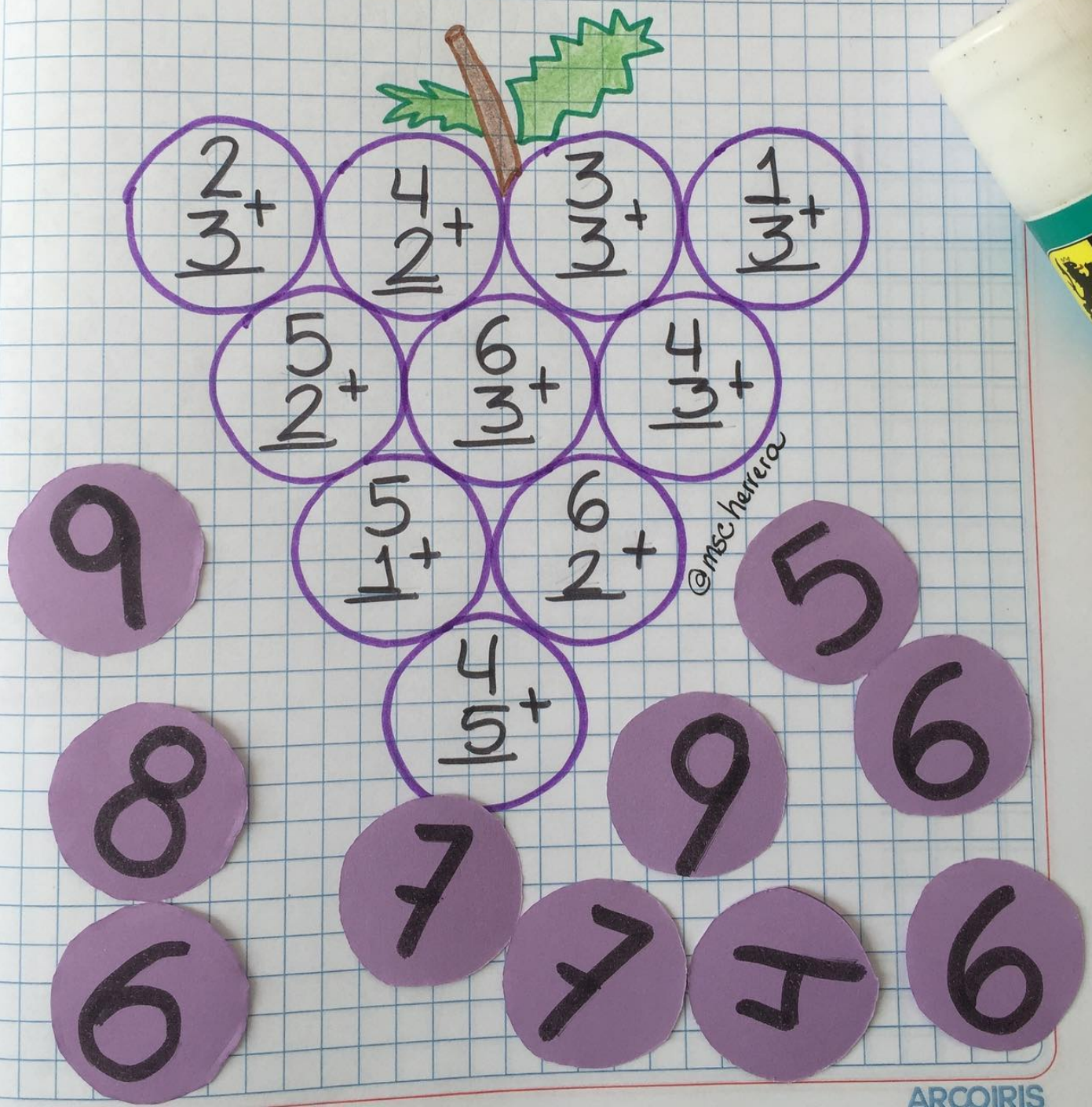

ARCOIRIS

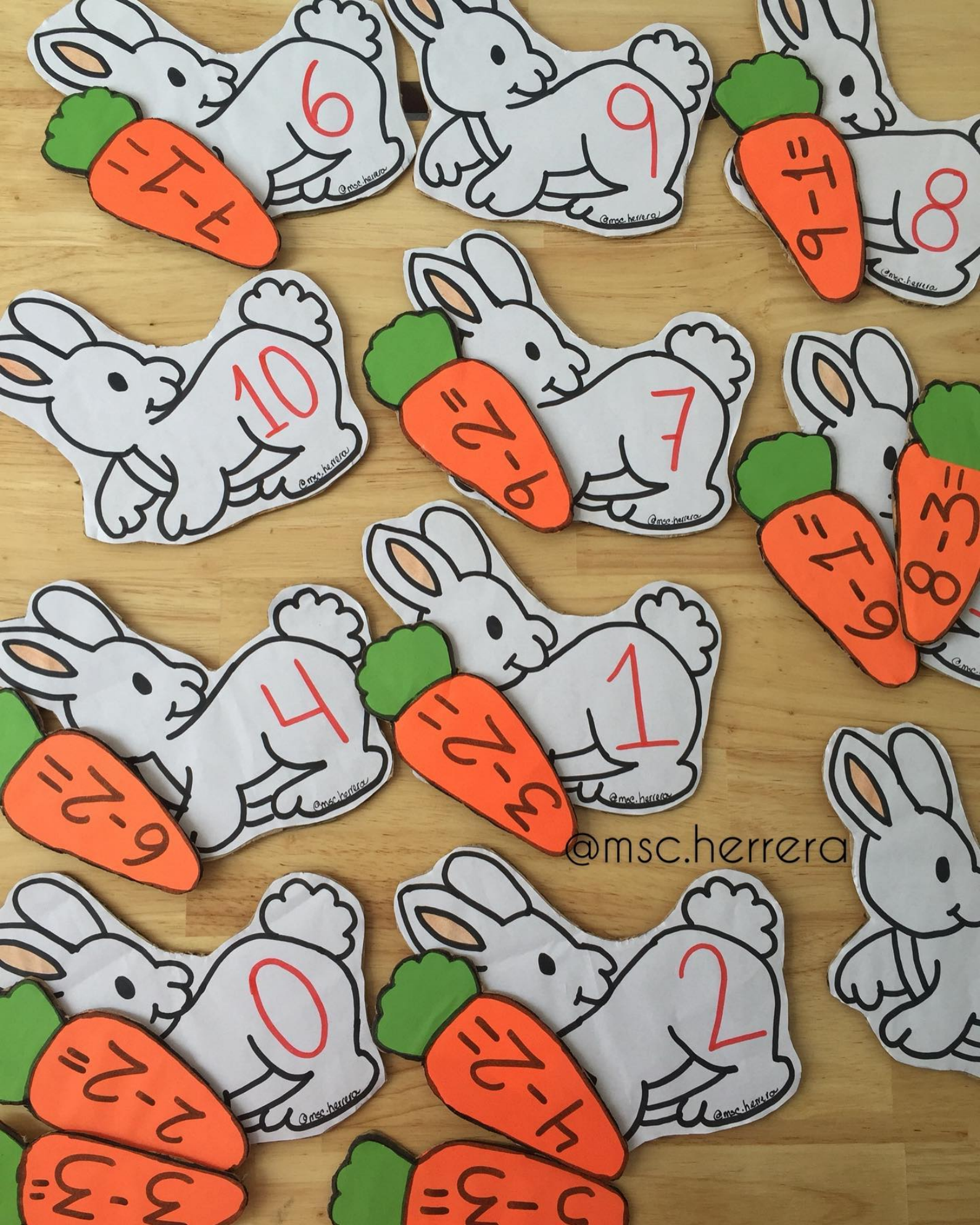
6
7-1=
9
@msc.herrera
8
8-6=
10
@msc.herrera
7
9-2=
4
6-2=
1
3-2=
@msc.herrera
0
2-2=
3-3=
2
4-2=
5-3=

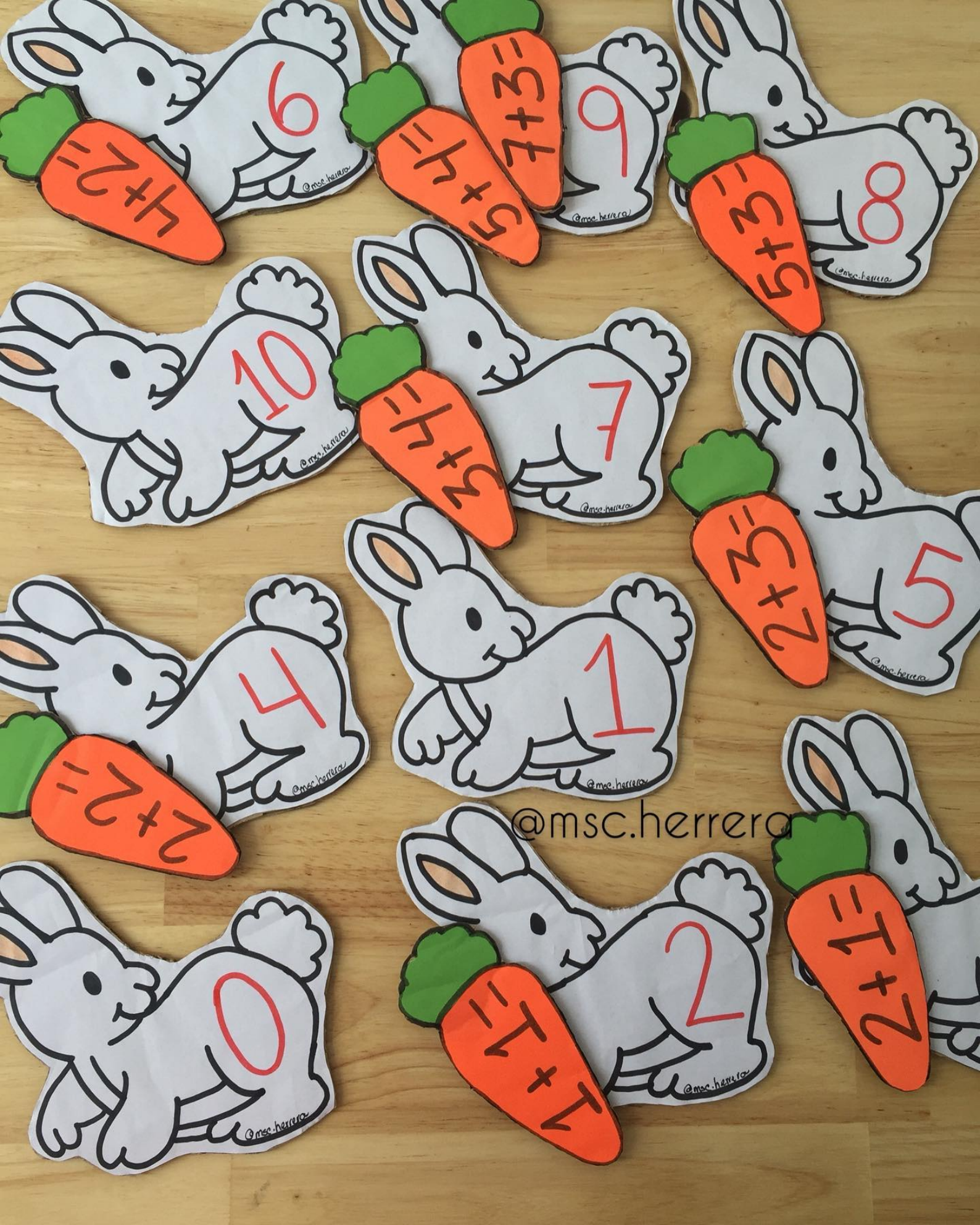
6
4+2=
9
5+4=
7+3=
8
5+3=
10
7
3+4=
5
2+3=
4
2+2=
1
0
2
1+1=
1+1=
@msc.herrera

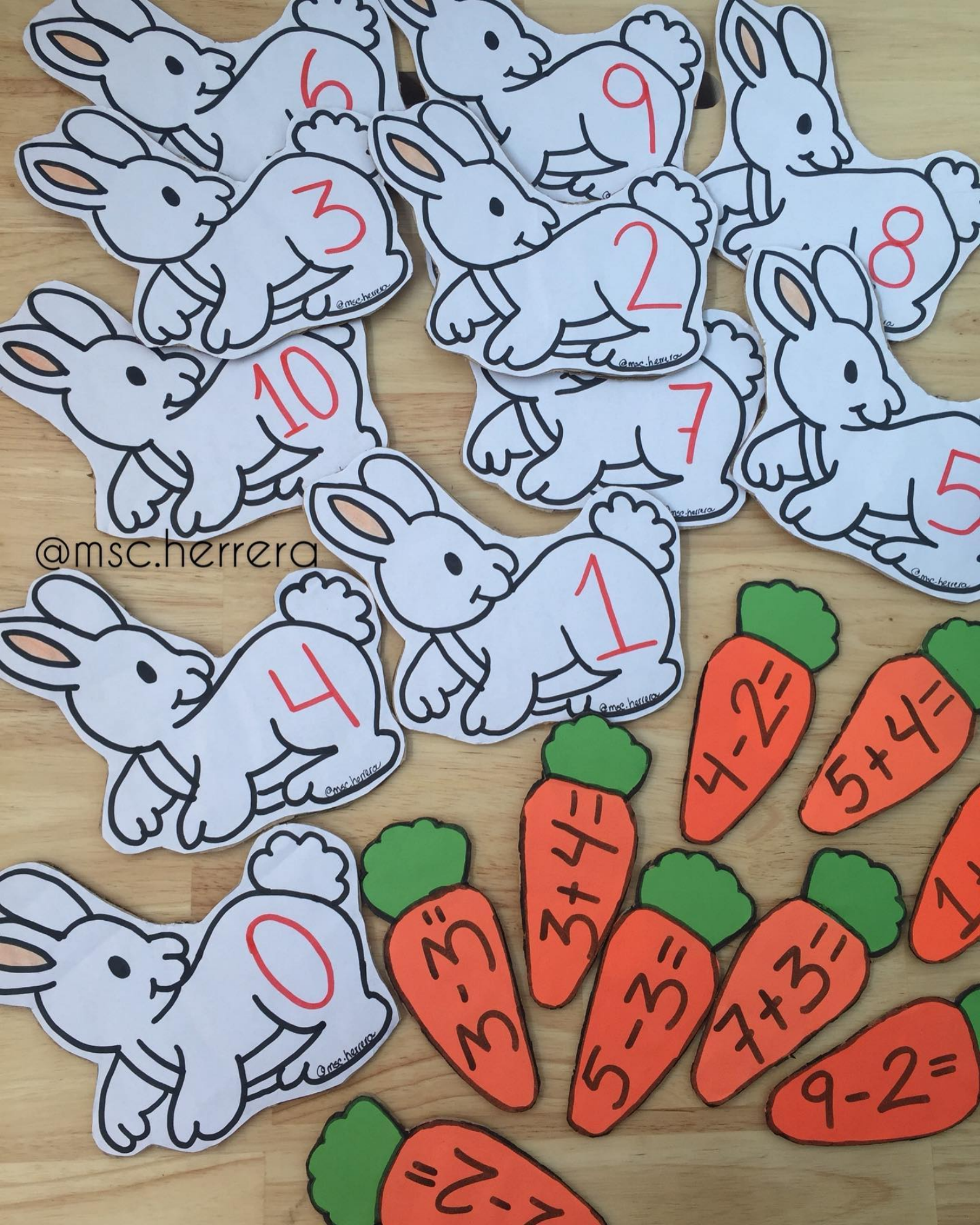
6
9
3
2
8
10
7
5
@msc.herrera
4
1
0
4-2=
5+4=
3+4=
3-3=
5-3=
7+3=
9-2=
7-2=

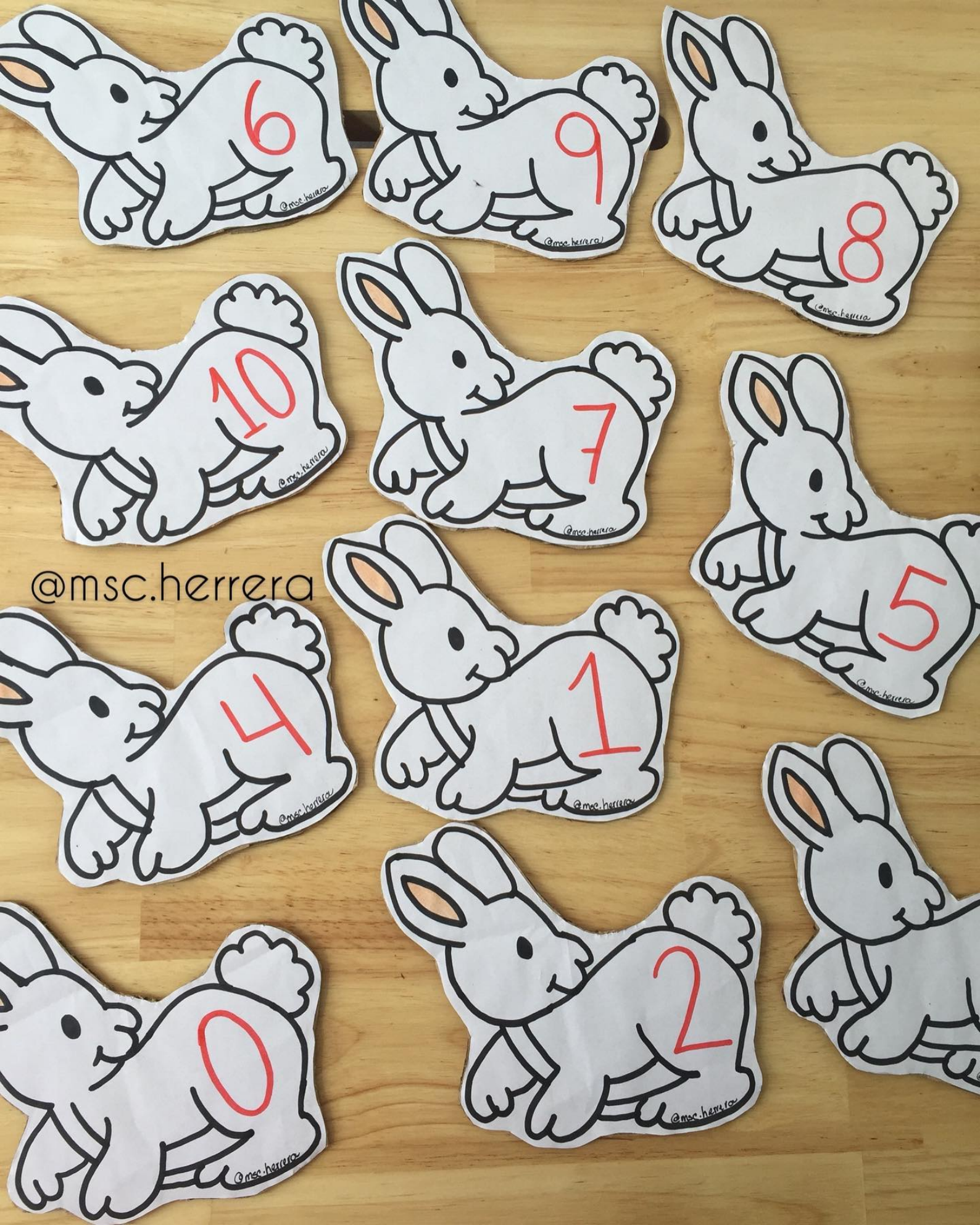
6
9
8
10
7
5
@msc.herrera
4
1
0
2

NOMBRE:

MAYOR - MENOR - IGUAL

COLOCA EL SIGNO QUE CORRESPONDA EN CADA CASO.

>	<	=
MAYOR	MENOR	IGUAL

1 □ 7

5 □ 10

4 □ 5

3 □ 3

7 □ 6

6 □ 6

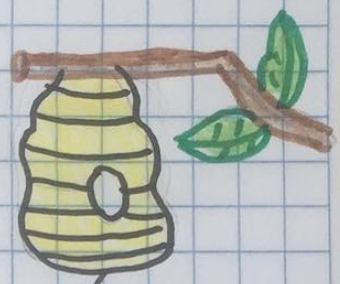

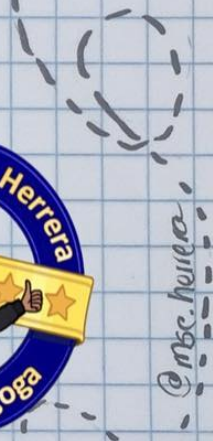

@msc.herrera

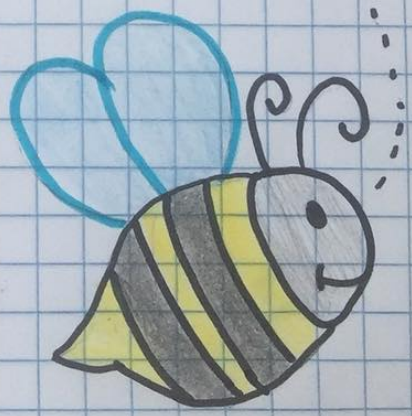

NOMBRE:

ANTECESOR Y SUCESOR

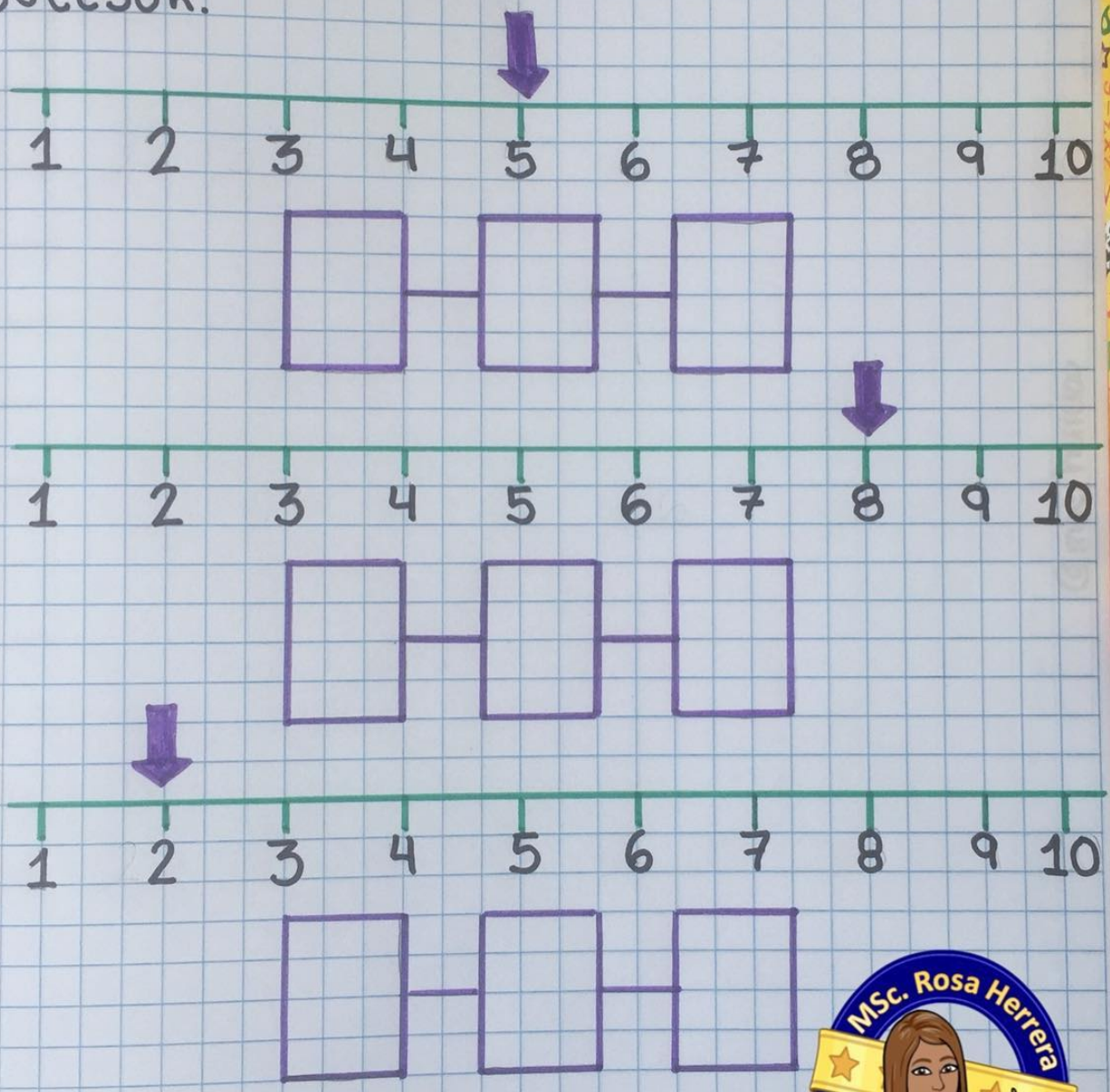

ESCRIBE EL NÚMERO INTERMEDIO, ANTECESOR Y SUCESOR.

@msc.herrera

MSc. Rosa Herrera
Psicopedagoga

ARCOIRIS

NOMBRE:

ESTACIONES DEL AÑO

RODEA LAS IMÁGENES RELACIONADAS CON CADA ESTACIÓN SIGUENDO LA CLAVE DE COLOR.

VERANO OTOÑO INVIERNO PRIMAVERA

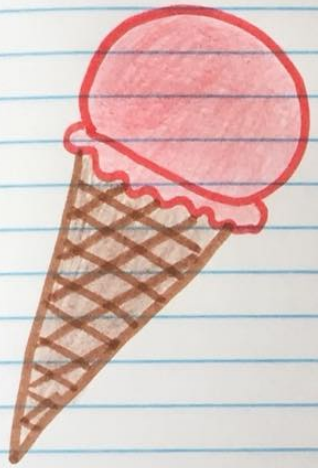

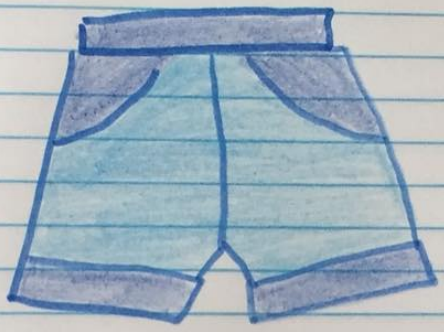

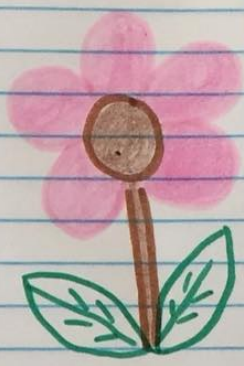

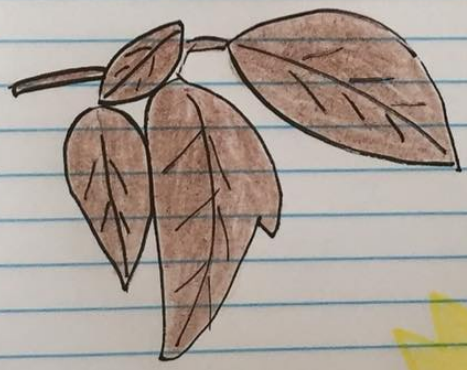

@msc.herrera

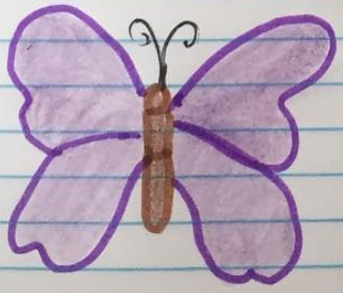

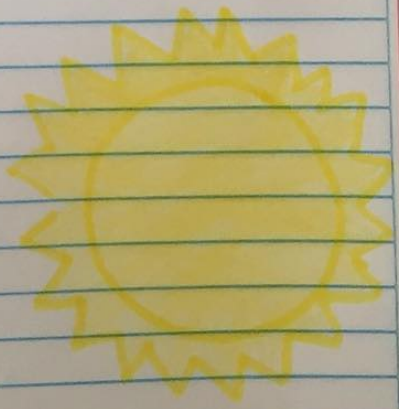

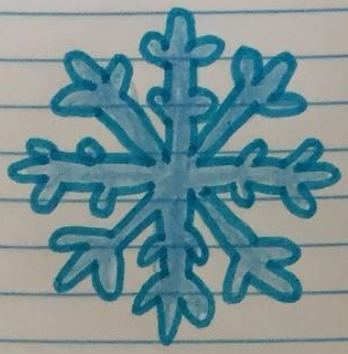

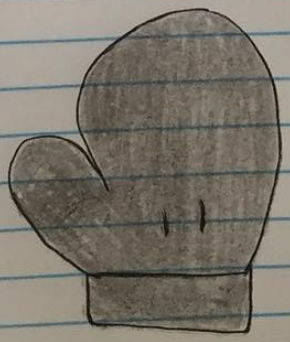

Msc. Herrera
Psicopedagoga

SHARK

NOMBRE:

ESTACIONES DEL AÑO

COLOREA.

PRIMAVERA

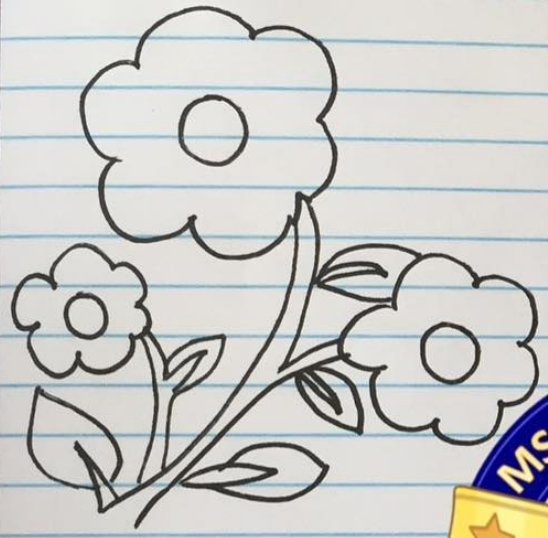

VERANO

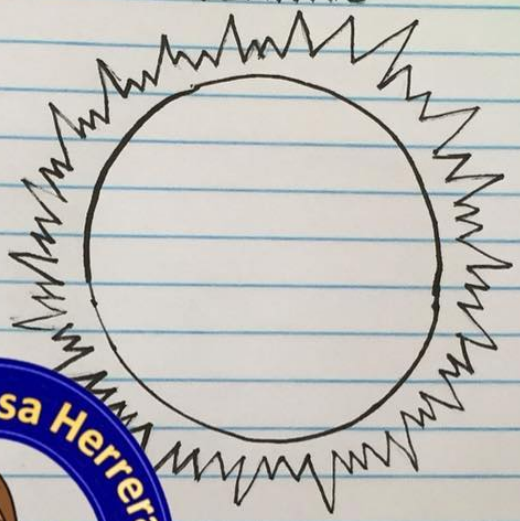

INVIERNO

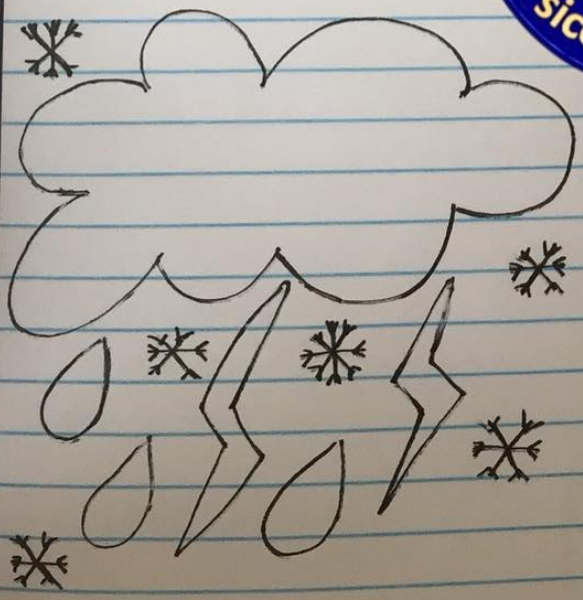

OTOÑO

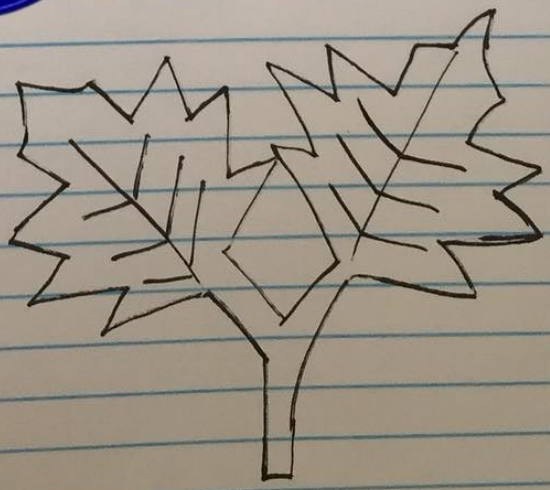

MSc. Rosa Herrera
Psicopedagoga

@msc.herrera

NOMBRE:

ESTACIONES DEL AÑO

UNE SEGÚN CORRESPONDA.

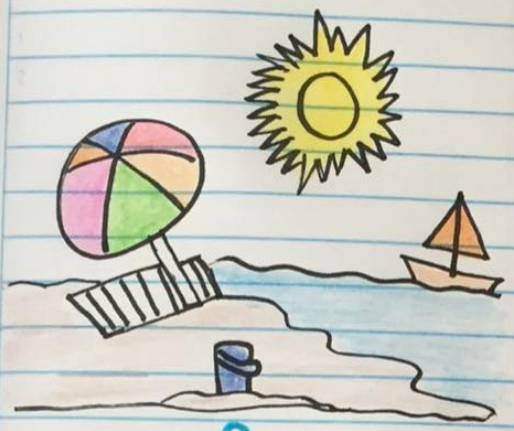

- OTOÑO

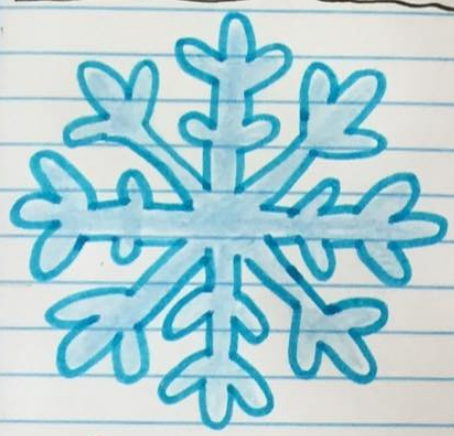

- PRIMAVERA

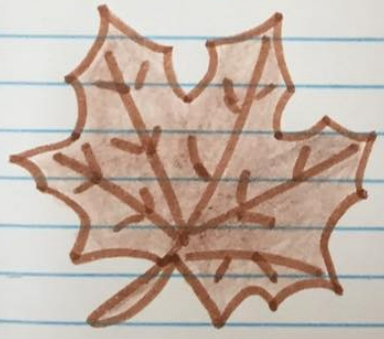

- VERANO

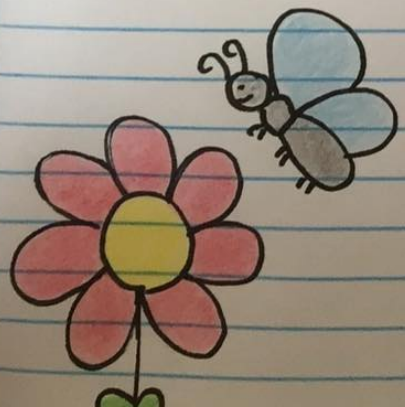

- INVIERNO

@msc.herrera

NOMBRE:

RESTAS

RESUELVE.

6 - 3 = □

4 - 2 = □

9 - 6 = □

5 - 3 = □

7 - 7 = □

3 - 1 = □

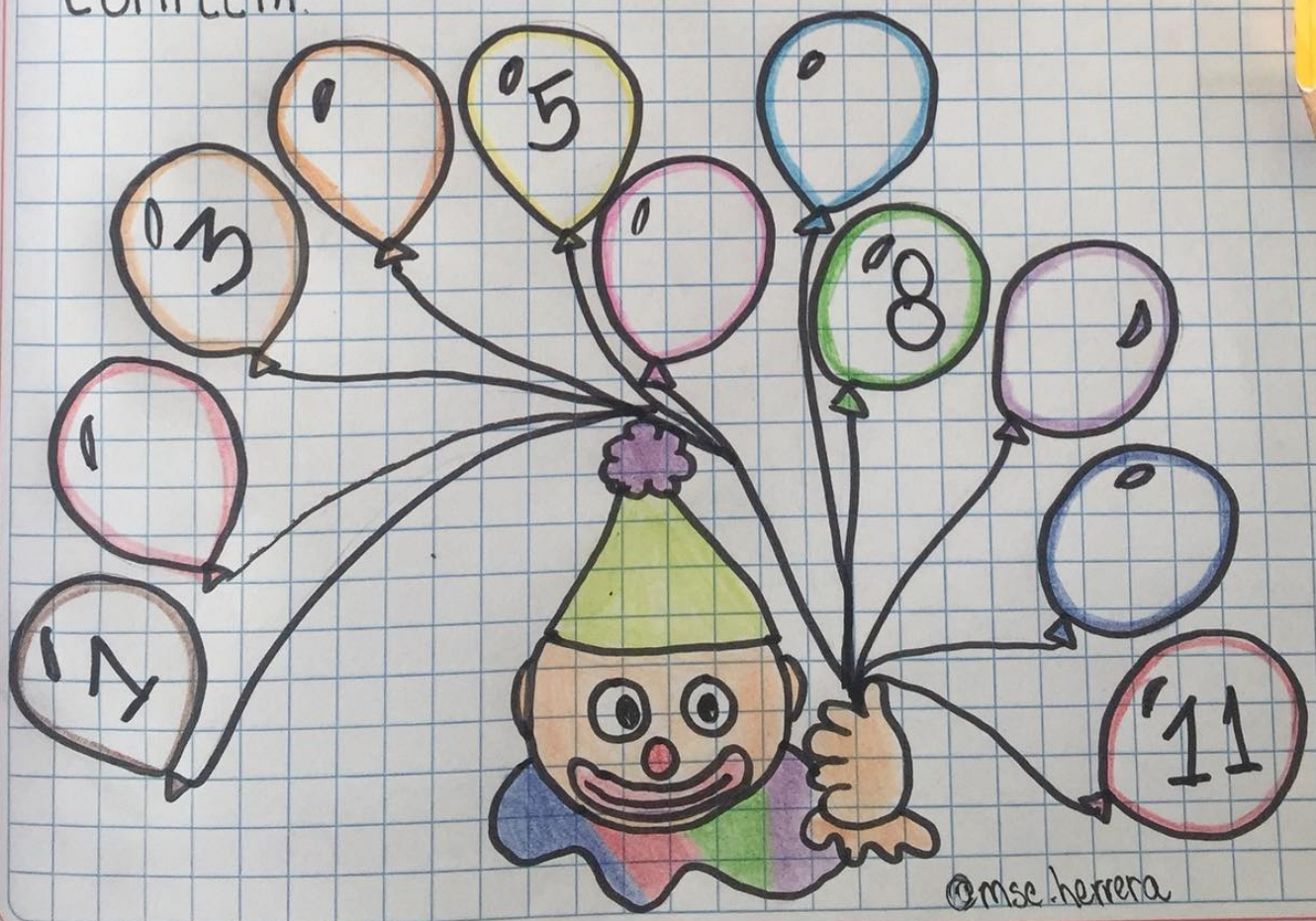

COMPLETA.

NOMBRE:

RESTAS

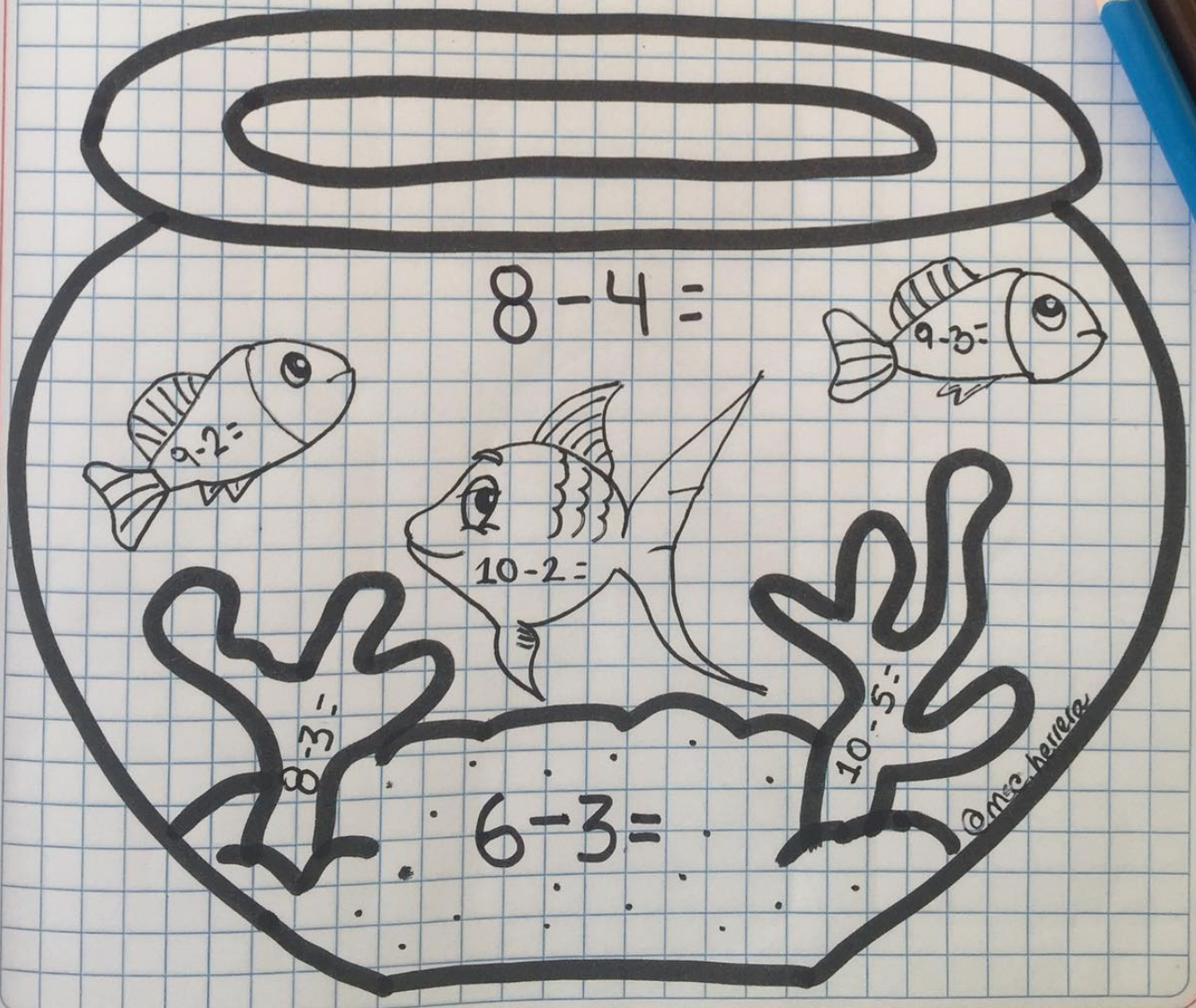

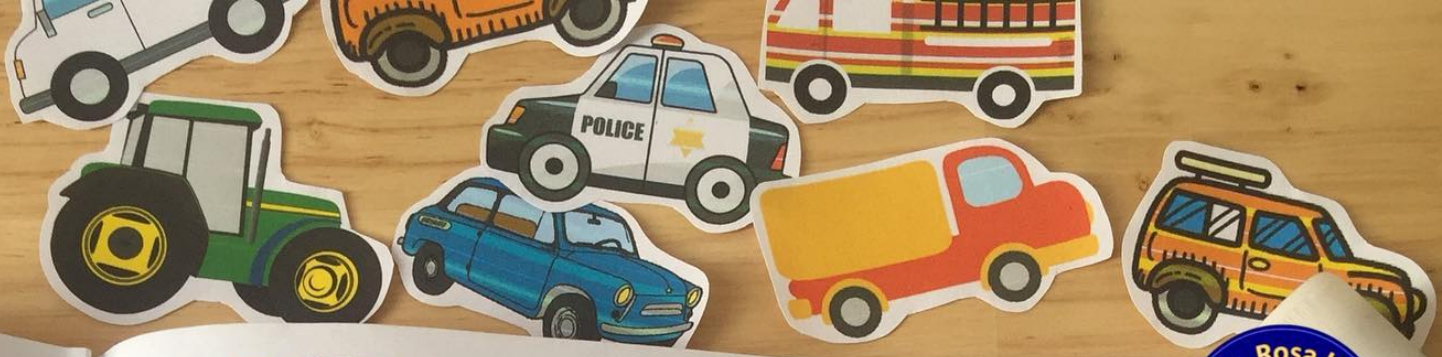

RESUELVE LAS RESTAS Y COLOREA SIGUENDO LA CLAVE DE COLOR.

4	5	3	8	7	6

NOMBRE:

LATERALIDAD

PEGA LOS CARROS DONDE CORRESPONDA SEGÚN SU DIRECCIÓN

MSc. Rosa Herrera
Psicopedagoga

@msc.herrera

NOMBRE:

LA HORA

RELOJ DIGITAL

MSc. Rosa Herrera
Psicopedagoga

HORAS ← 12 : 10 → MINUTOS

@msc.herrera

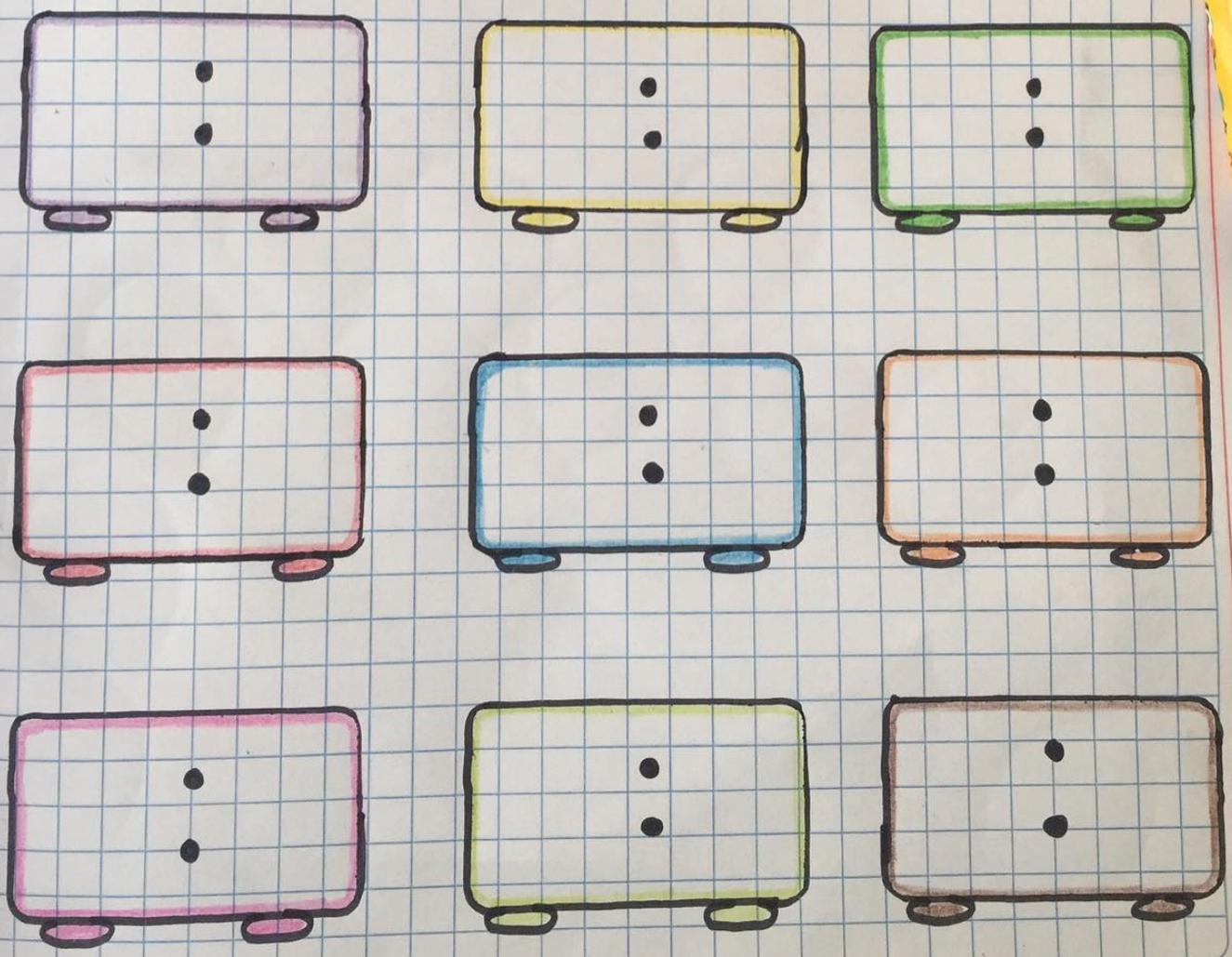

ESCRIBE LAS HORAS INDICADAS.

ARCOIRIS

NOMBRE:

/ /

EMOCIONES

UNE SEGÚN CORRESPONDA.

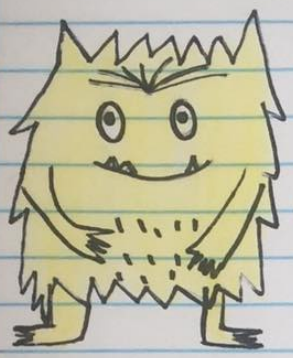

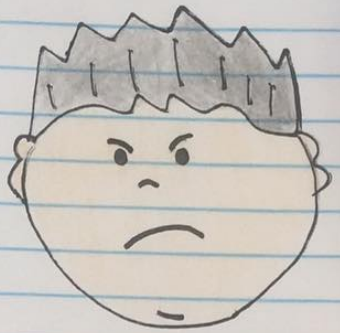

@msc. herrera

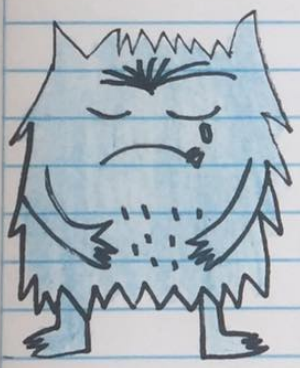

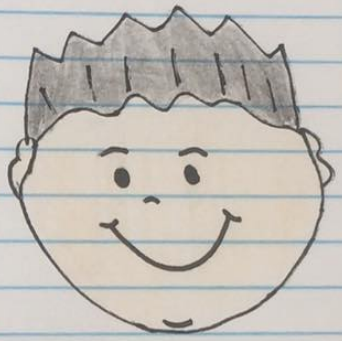

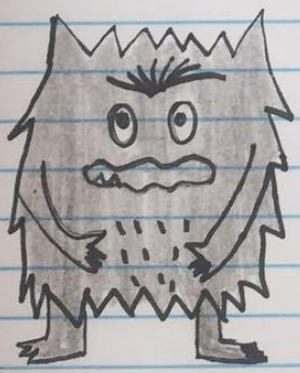

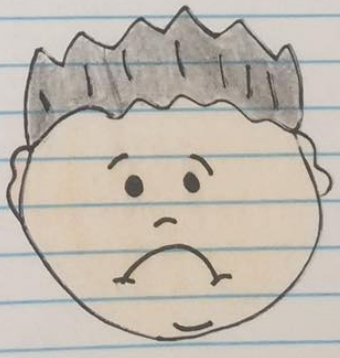

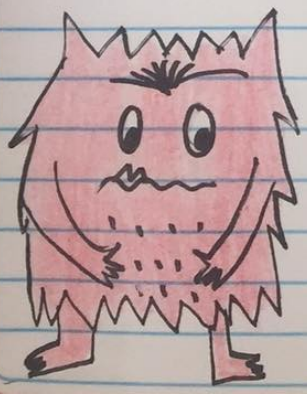

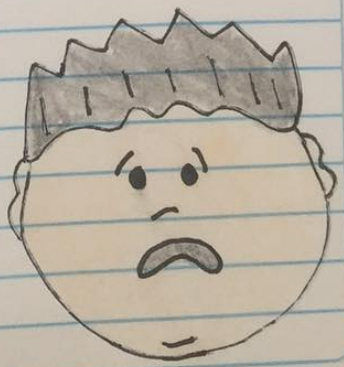

NOMBRE:

ATENCIÓN

COLOREA IGUAL MODELO.

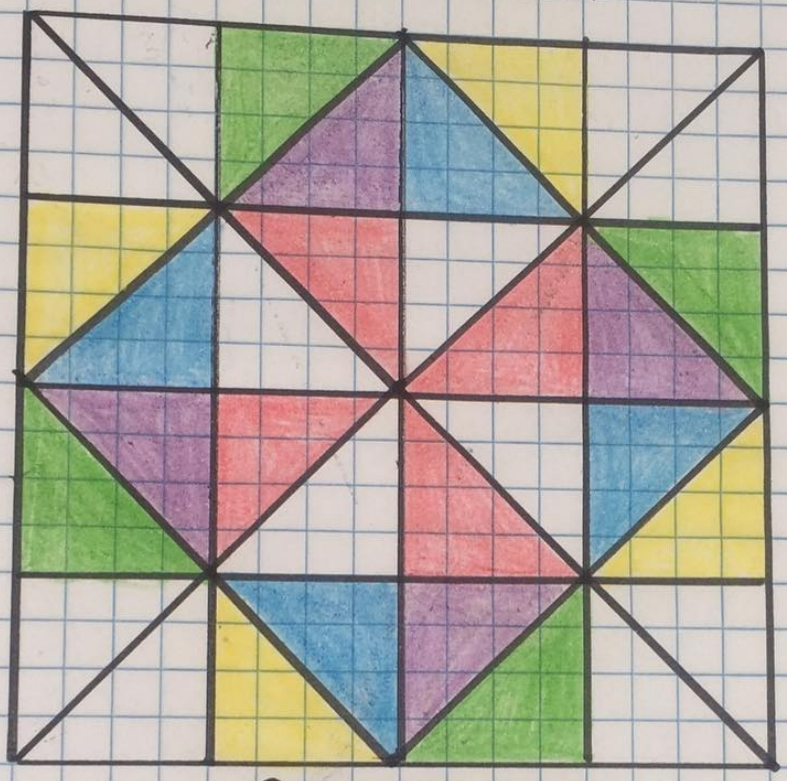

@msc. herrera

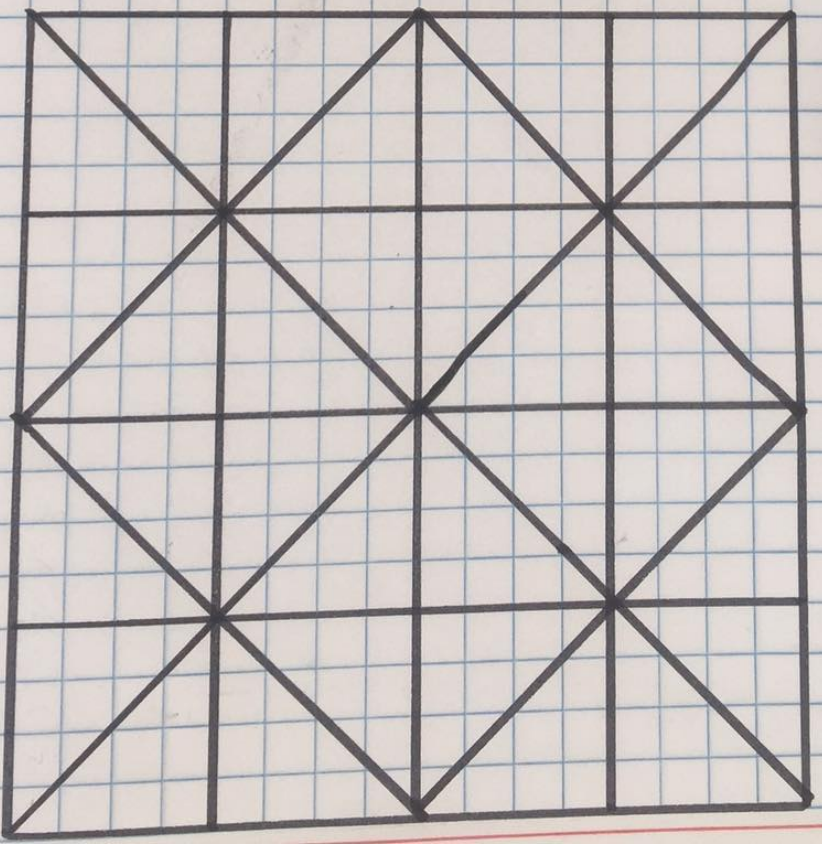