MATERIAL DIDÁCTICO EDUCATIVO

PRIMER GRADO

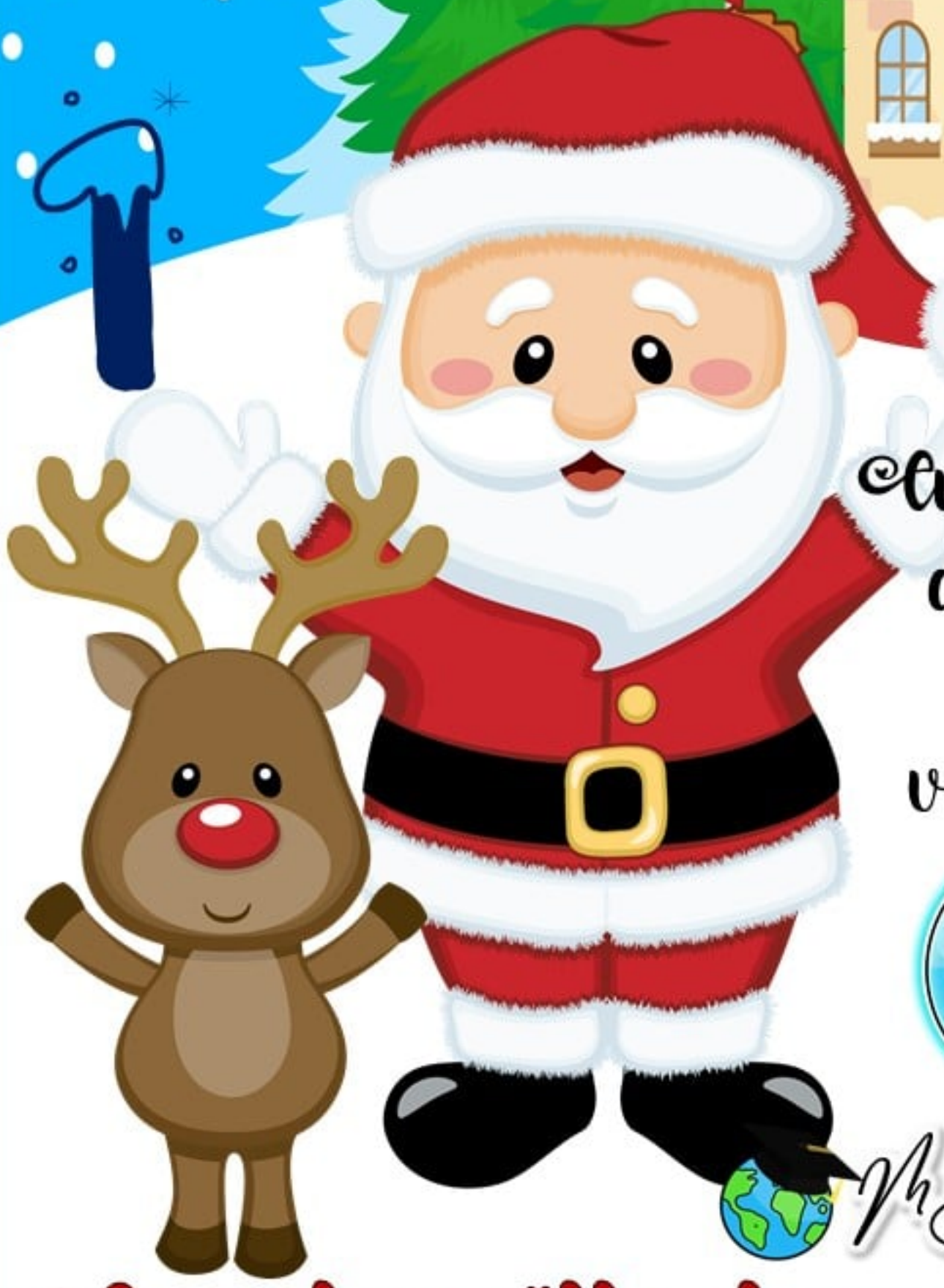

Cuadernillo de repaso para vacaciones

MD Educativo

Cuadernillo de navidad

SUMAS

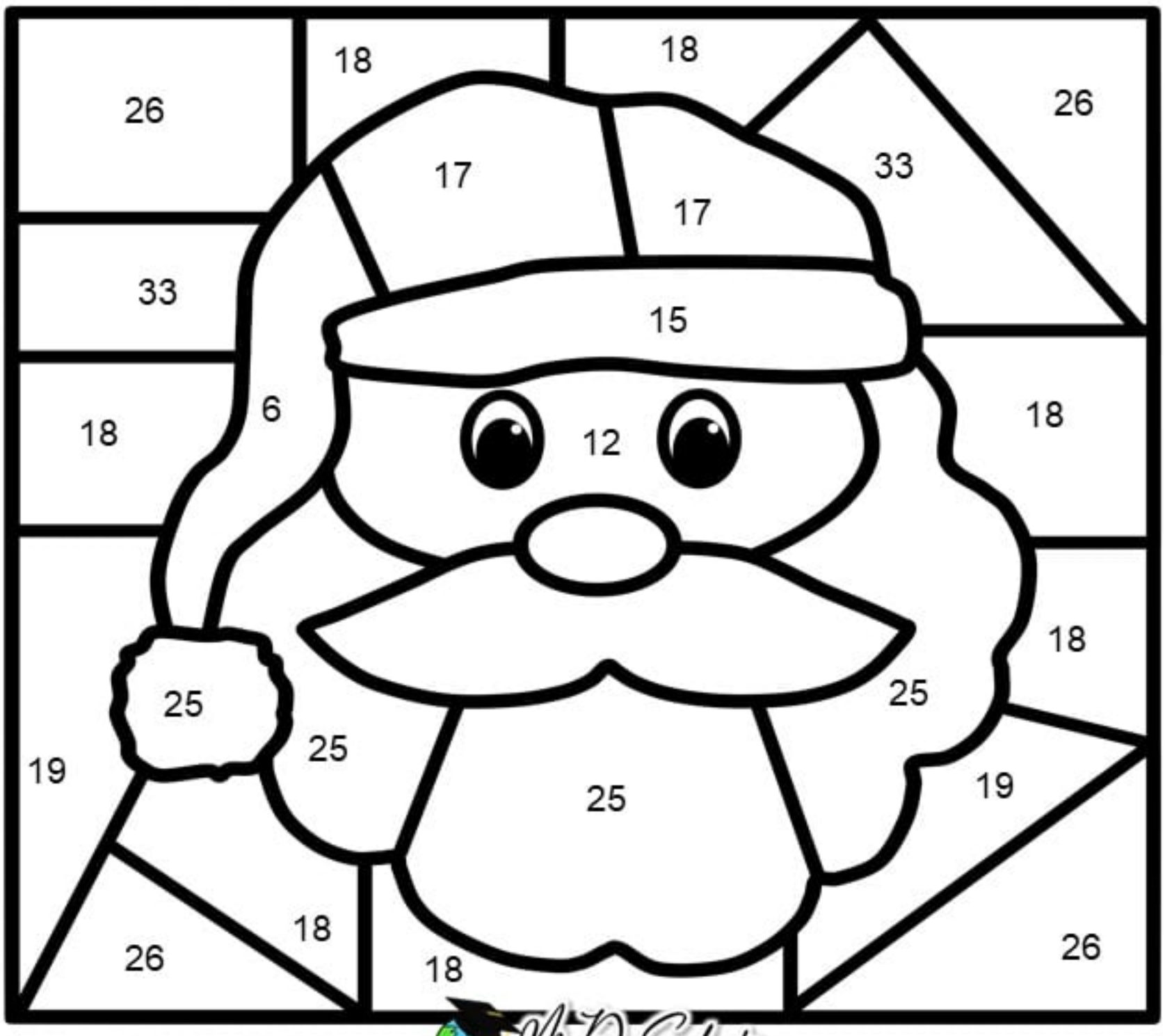

Resuelve y colorea de acuerdo a los resultados de las siguientes operaciones.

Rojo	Blanco	Beige	Verde
12+5= 5+1=	7+8= 20+5=	10+2=	15+11=

Amarillo	Morado
30+3= 13+6=	15+3= 20+9=

MD Educativo

¡HORA DE CONTAR!

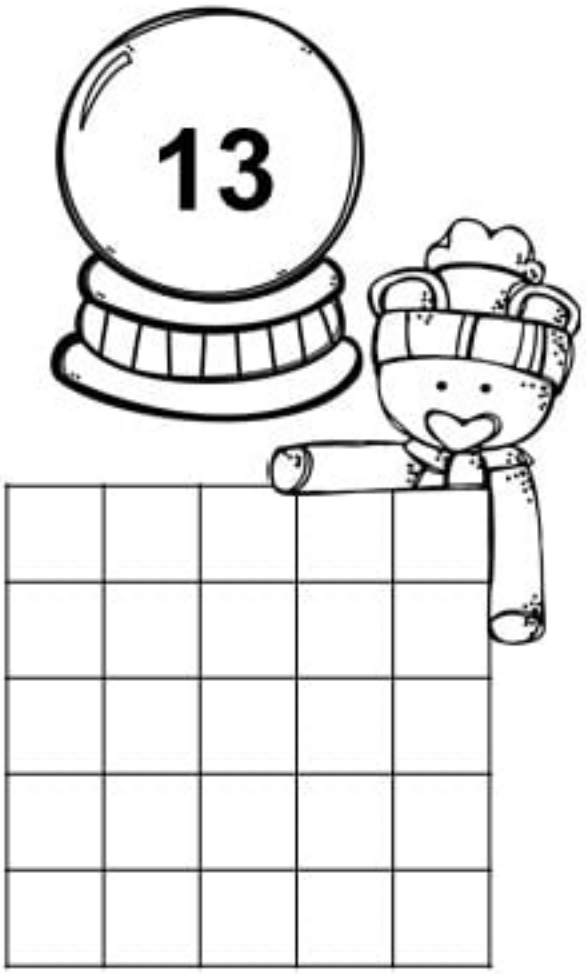

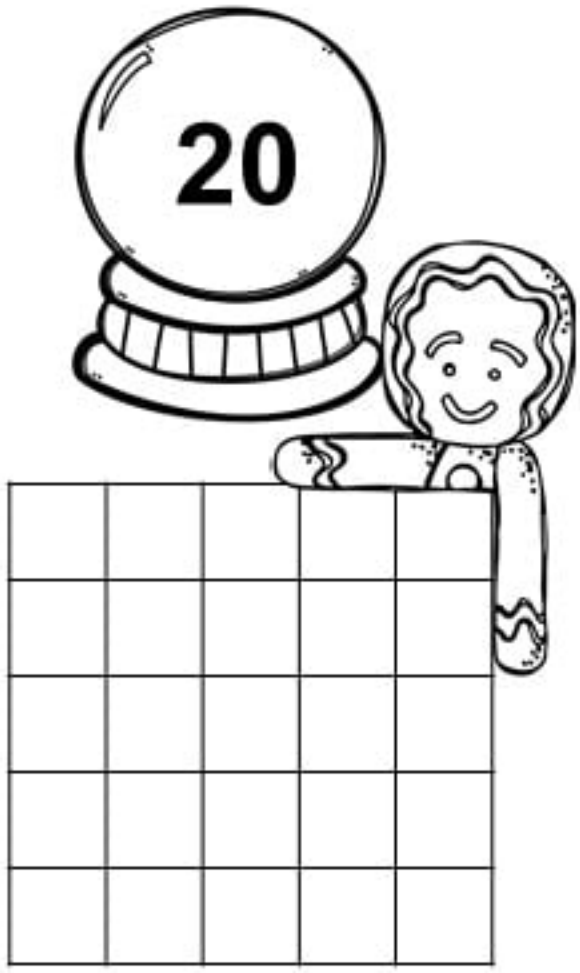

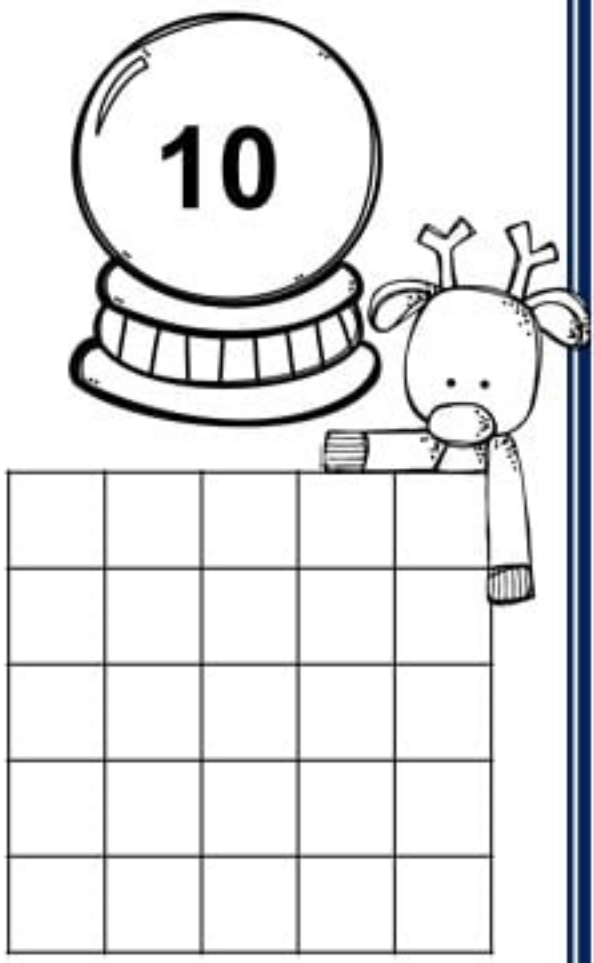

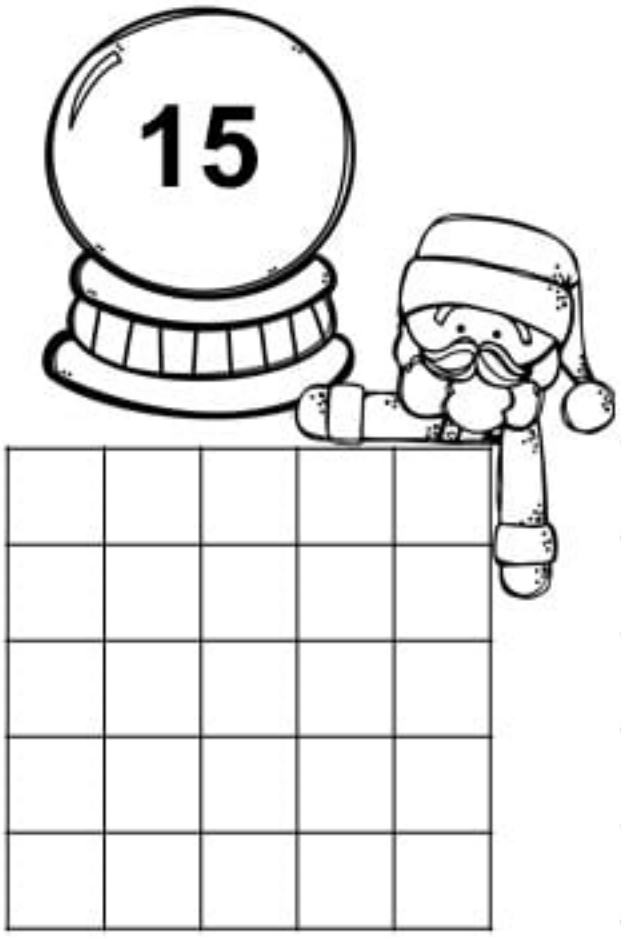

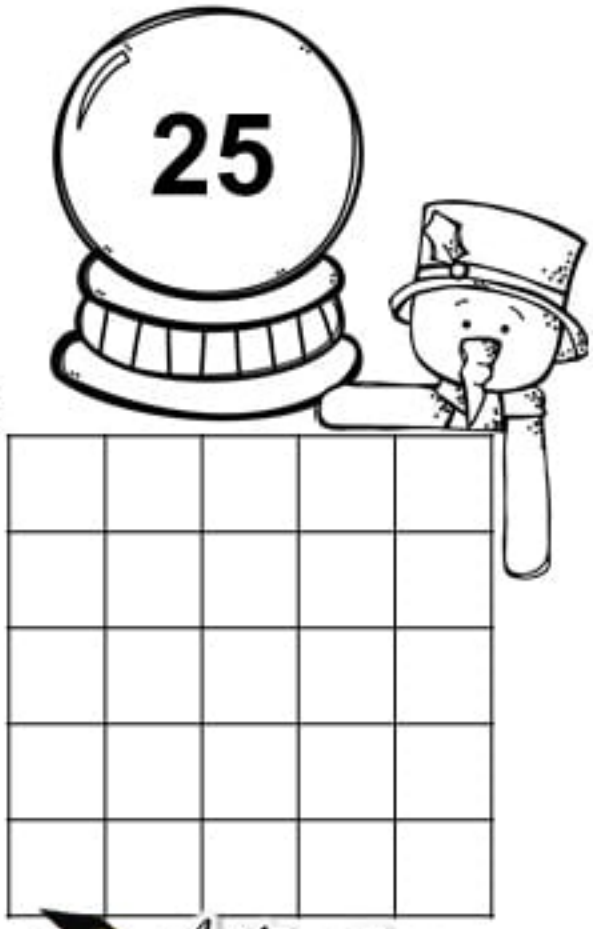

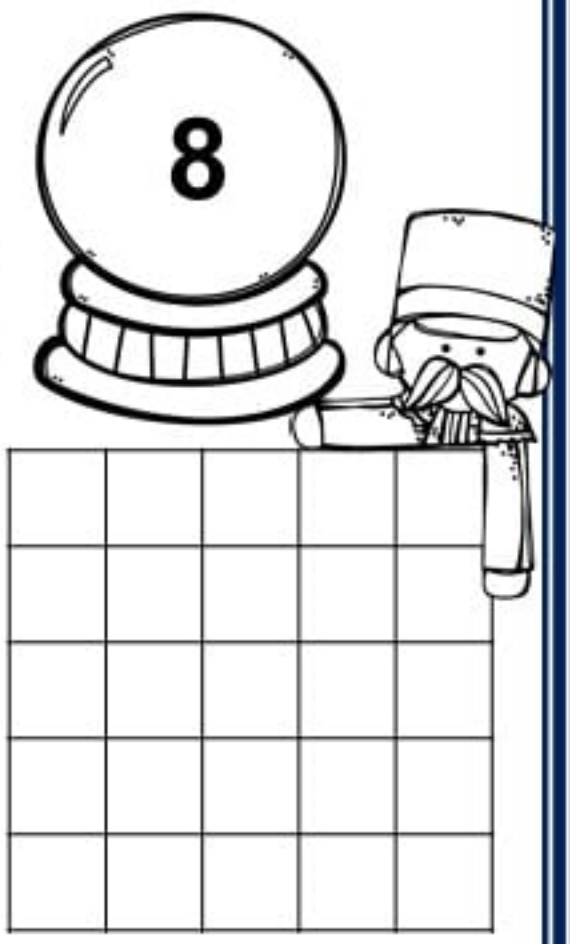

Pinta los cuadros según el numero que se te indica.

MD Educativo

RESTAS

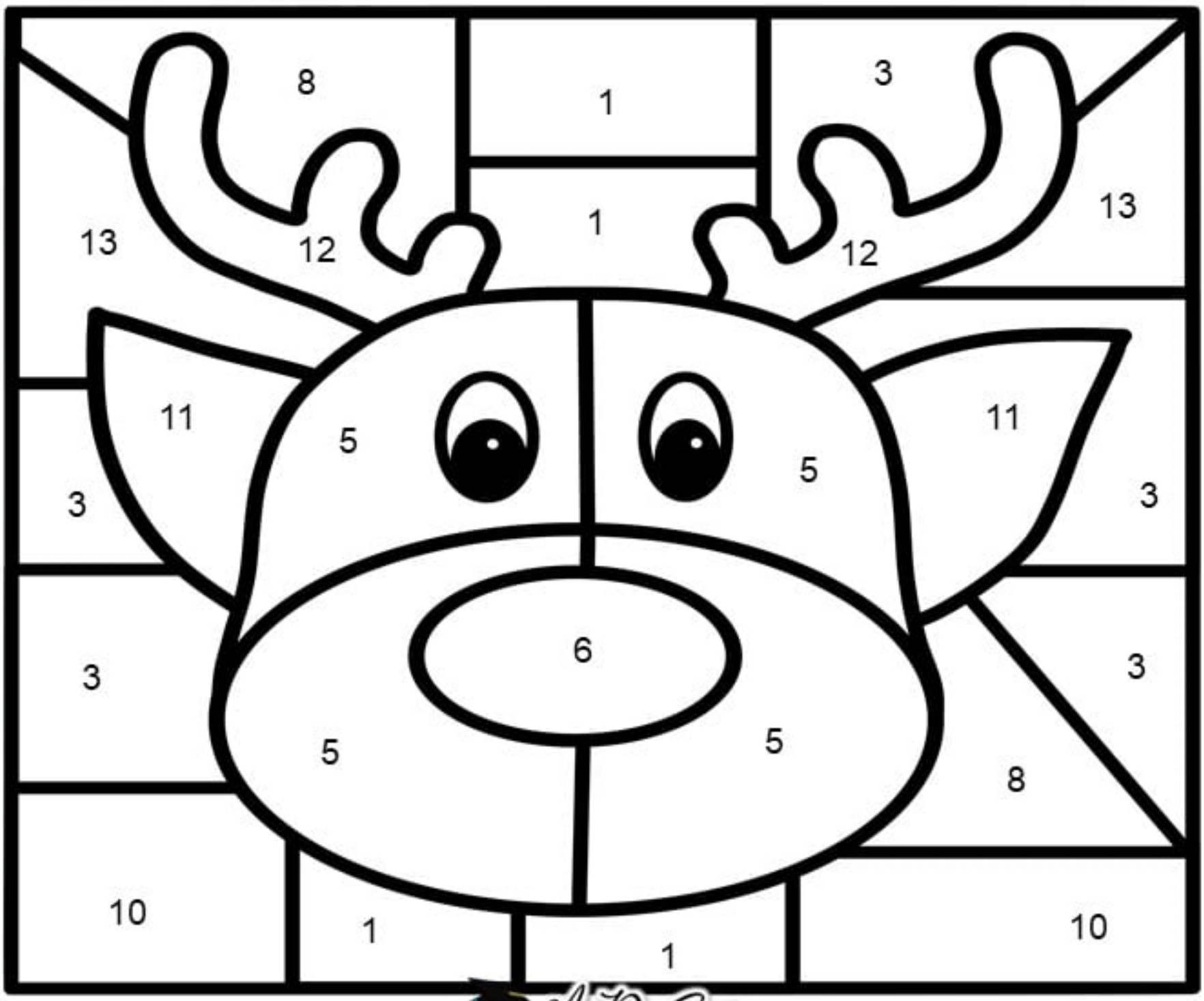

Resuelve y colorea de acuerdo a los resultados de las siguientes operaciones.

Café	Azul	Gris	Rojo
10-5= 15-4=	20-10= 16-3=	12-6=	10-4=

Naranja	Verde
5-4=	15-7= 7-4

MD Educative

¡RESUELVE Y COLOREA!

Resuelve las operaciones y colorea los cuadros según el resultado

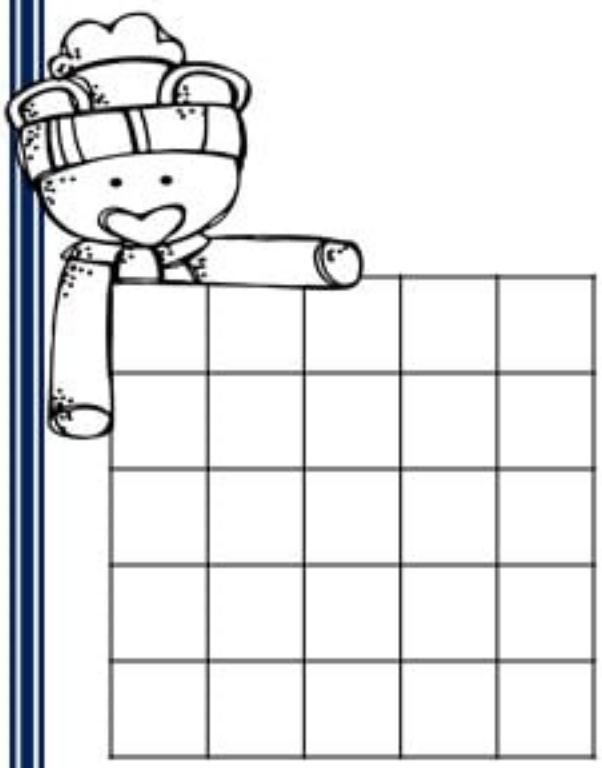

10+5=

20-10=

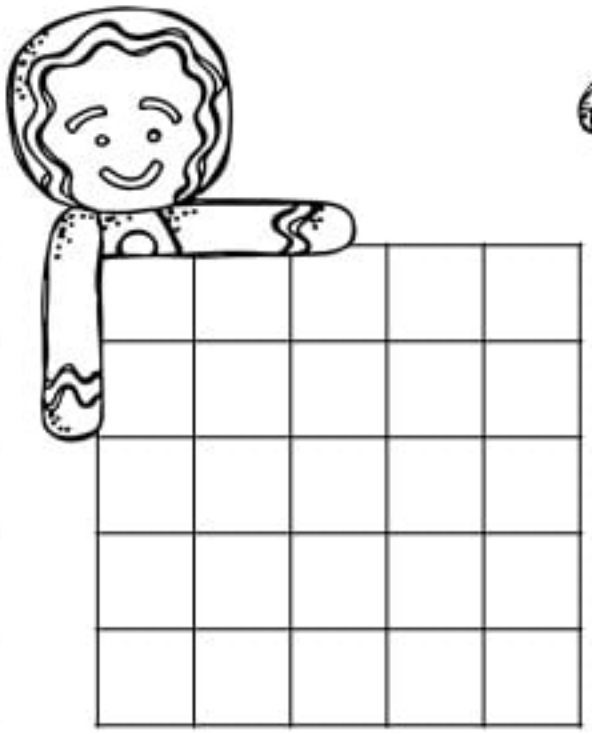

11+4=

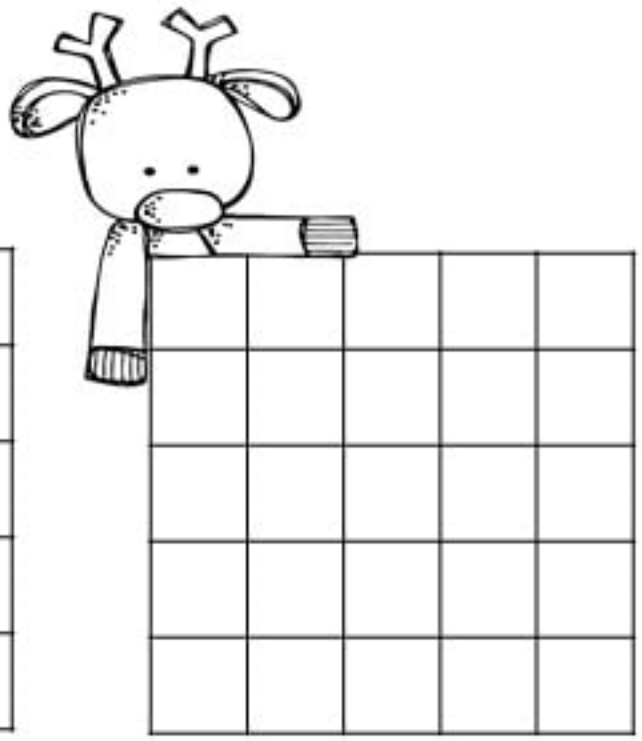

10-6=

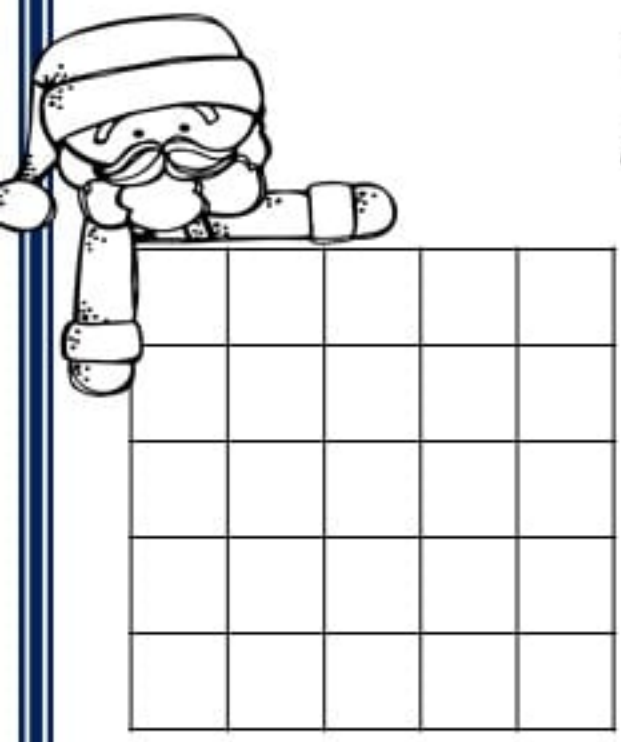

15+6=

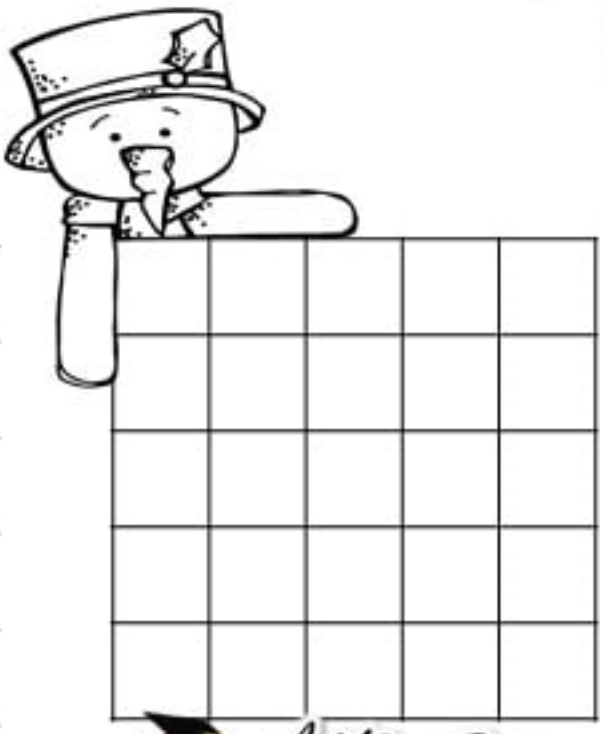

21-7=

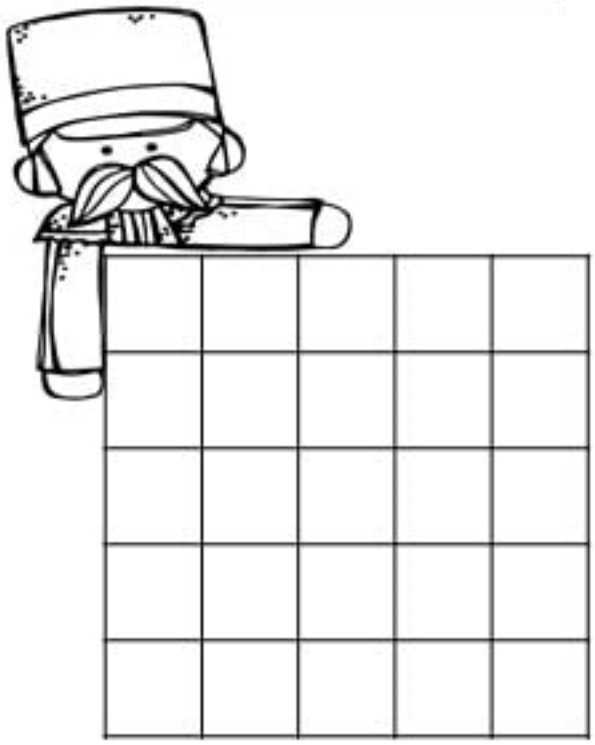

MD Educativo

¡CREACIÓN DE PROBLEMAS!

Escribe algunos problemas según las indicaciones que se muestran en las siguientes pizarras.

Inventa un problema que se pueda resolver con la resta 39 menos 12

Inventa un problema que se pueda resolver con la suma 25 mas 10

MD Educativo

¡TOMATE UN DESCANSO!

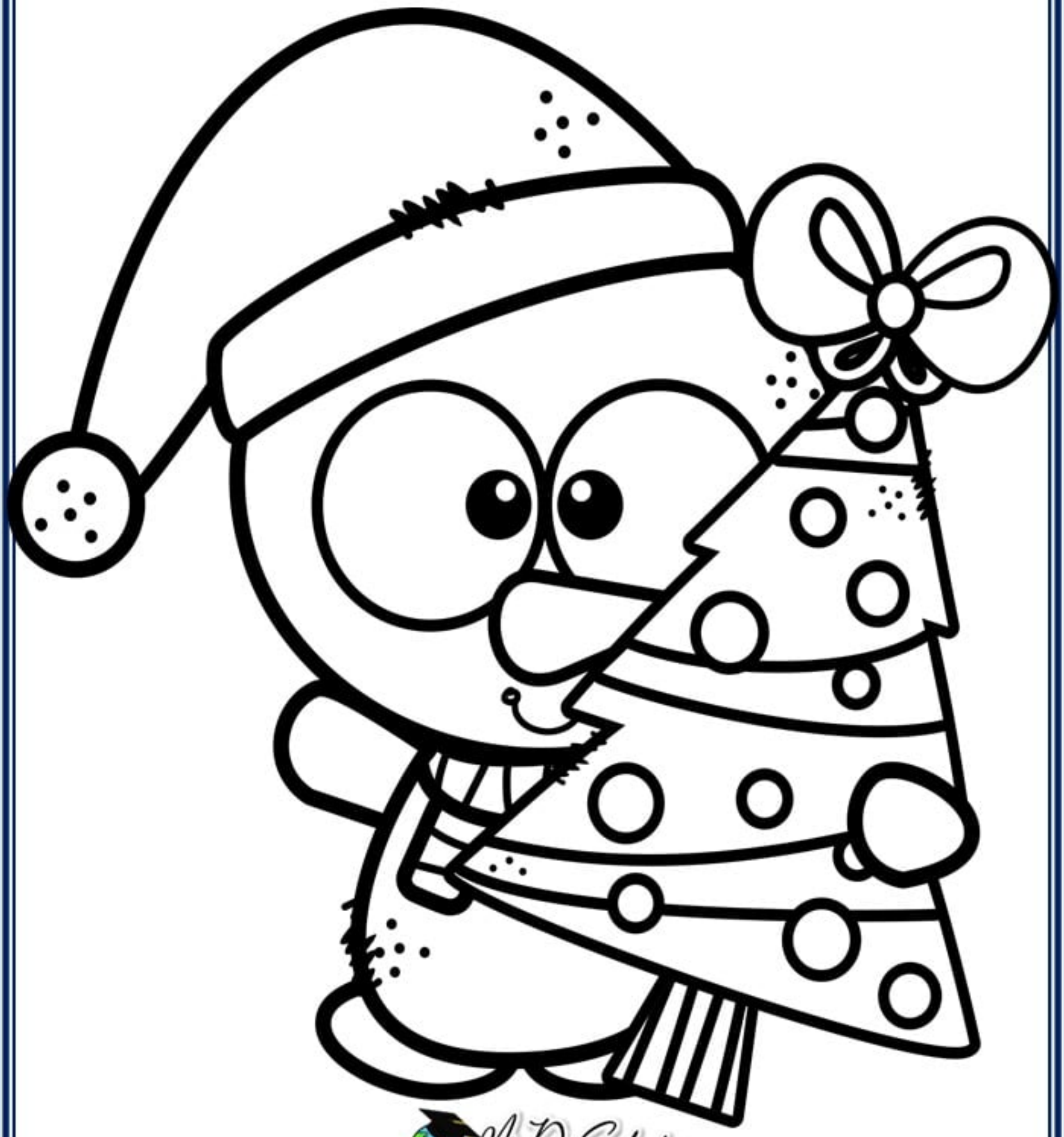

Colorea la siguiente imagen.

MD Educativo

¡FIGURAS GEOMETRICAS!

Relaciona la figura con su nombre correcto.

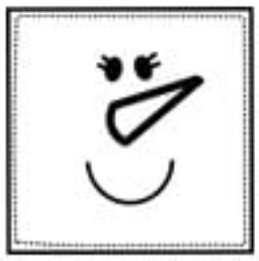

Rectángulo

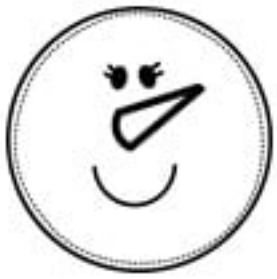

Pentágono

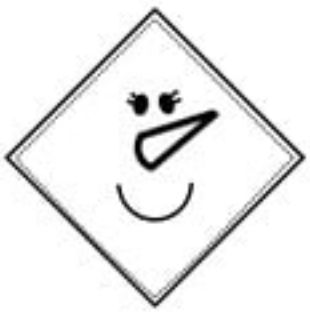

Cuadrado

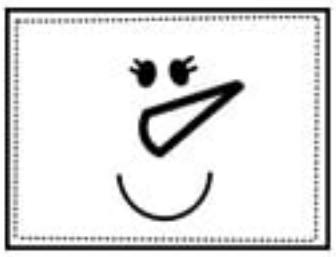

Triángulo

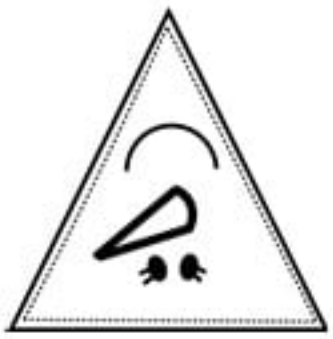

Círculo

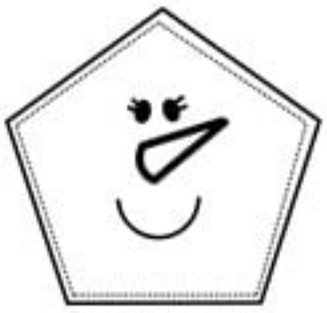

Rombo

MD Educativo

¡COLOREA!

Colorea y busca la figura que se encuentran con los siguientes colores.

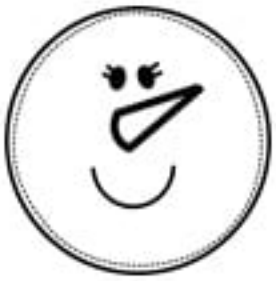

VERDE

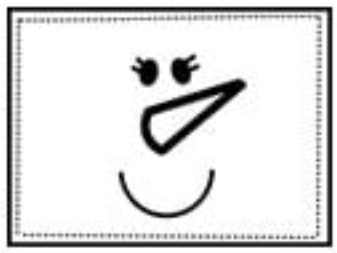

ROSA

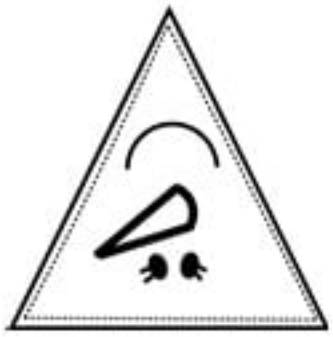

AMARILLO

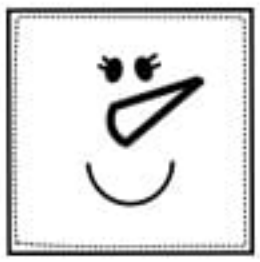

AZUL

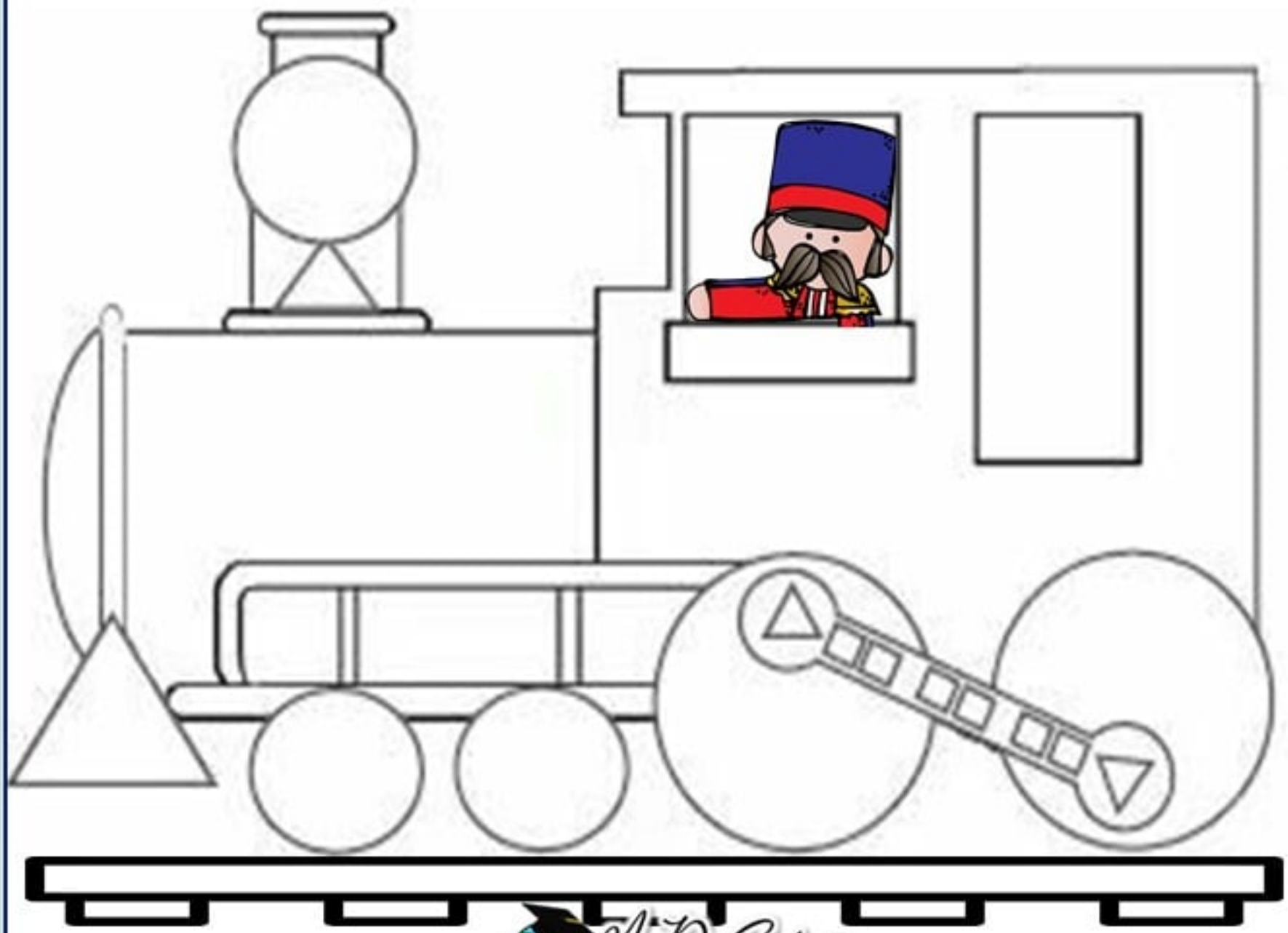

¡RESUELVE EL CRUCIGRAMA!

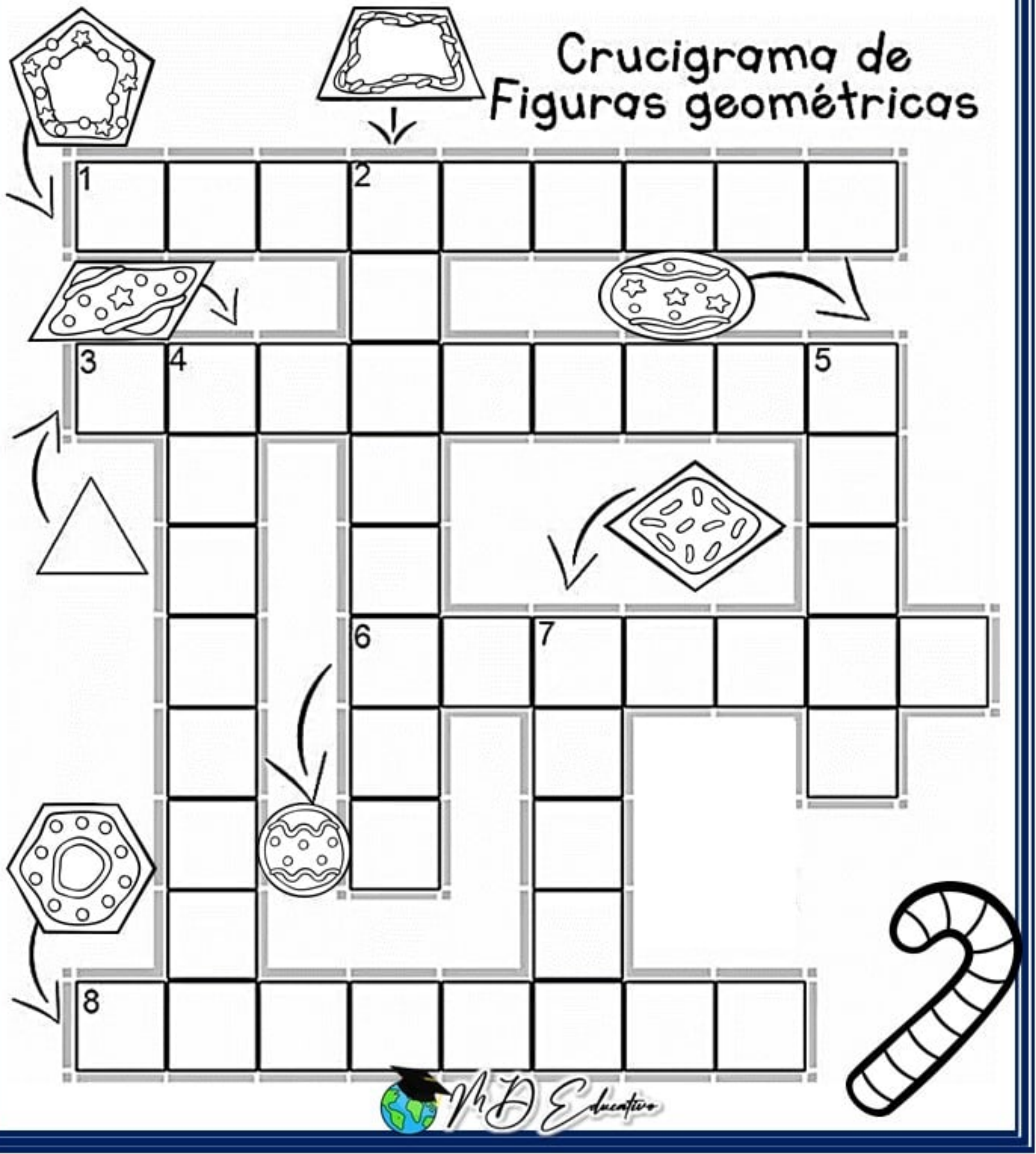

Completa el siguiente crucigrama con el nombre de las figuras geométricas.

¡RESOLVEMOS PROBLEMAS!

Resuelve las operaciones y colorea según el resultado

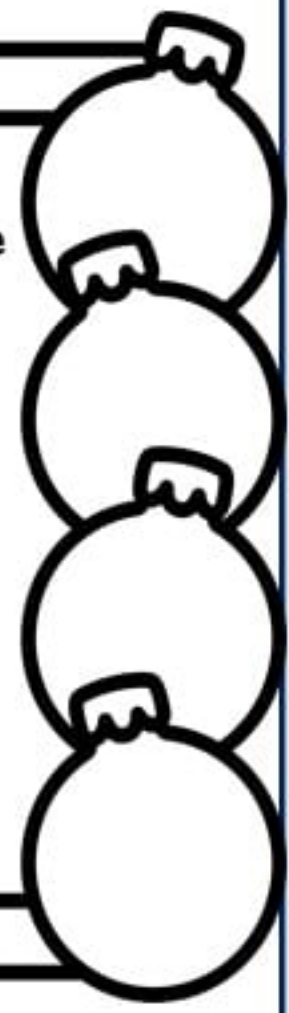

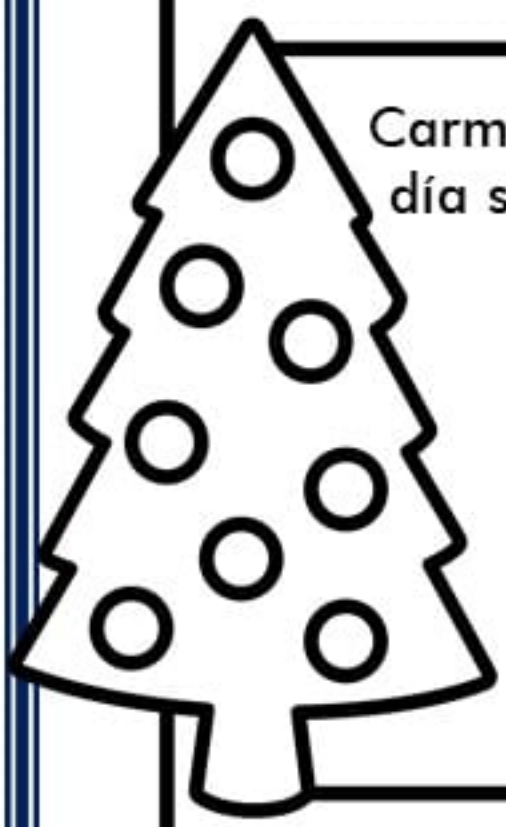

Carlos y su mamá quieren decorar el pino de navidad si Carlos tiene 10 esferas y su mamá tiene 15 ¿Cuántas esferas tienen en total?

Carmen tiene 20 pinos en su tienda y al final del día solo le quedaron 11 ¿Cuántos pinos vendió Carmen?

MD Educativo

¡ESCRIBE SUS NOMBRES!

Escribe con letra los siguientes números.

16 _____

35 _____

46 _____

69 _____

15 _____

MD Educativo

¡ORGANIZAMOS FILAS!

Resuelve los problemas y dibuja el resultado según indica la instrucción.

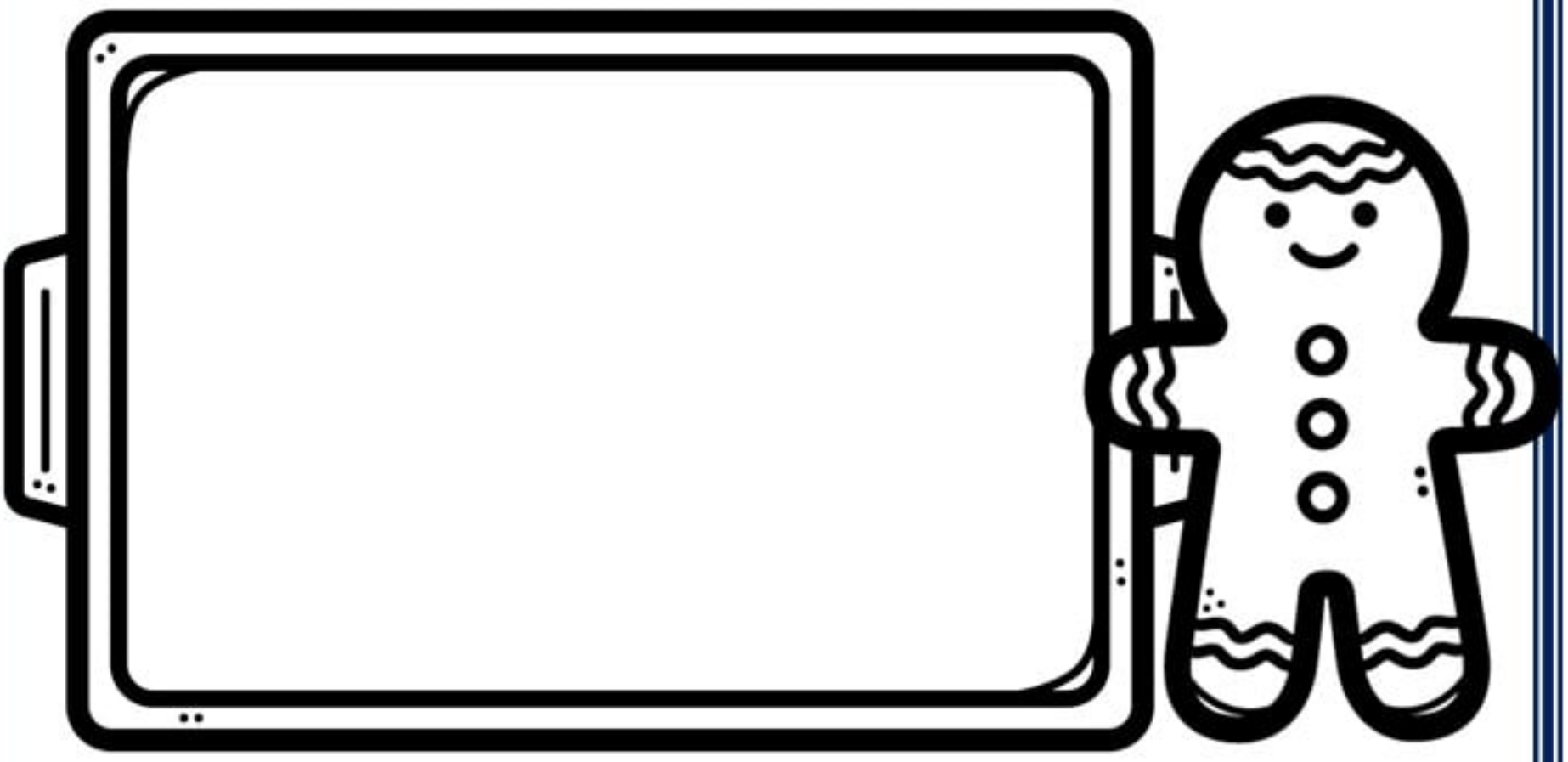

¿Cuántas galletas hay en una charola que tiene 3 filas con 5 galletas cada una?. Dibuja las galletas en total.

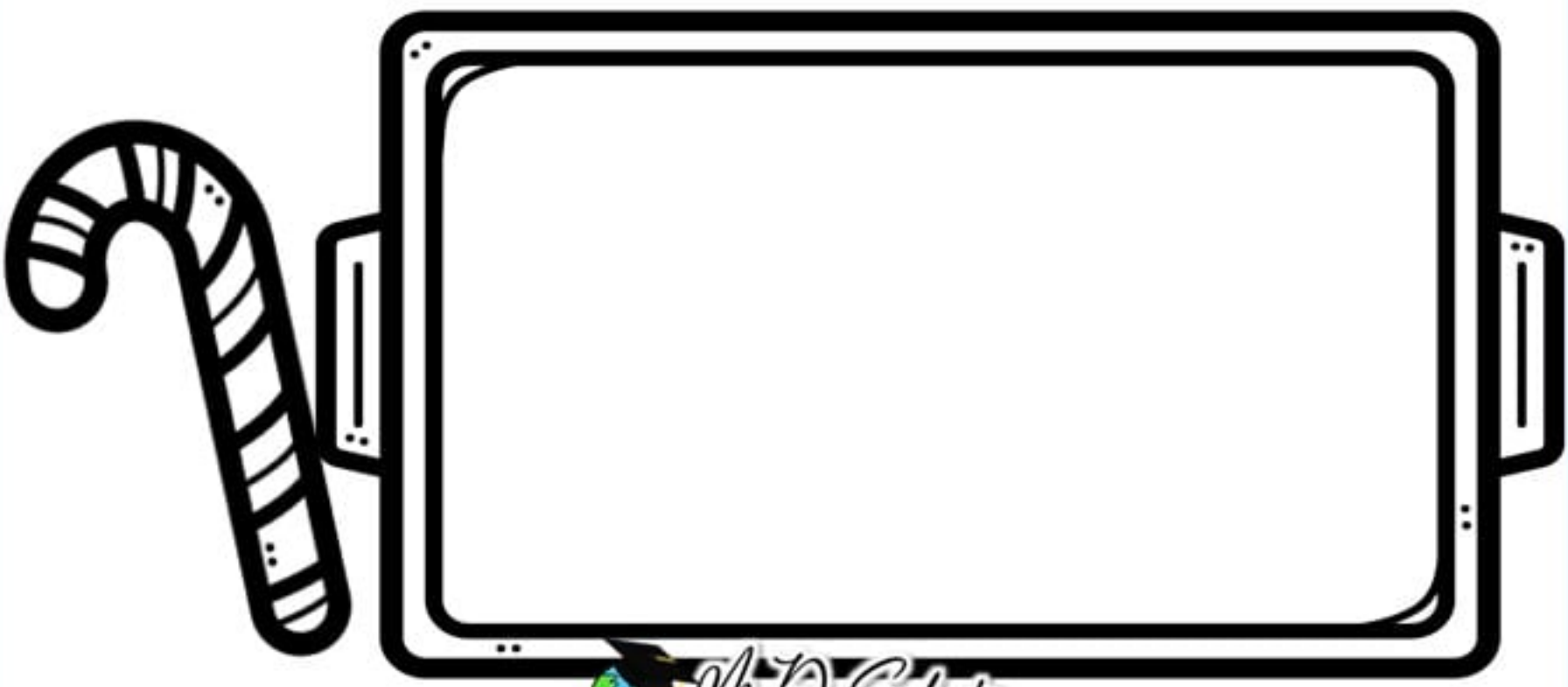

Tenemos 6 filas con 3 dulces cada una ¿Cuántos dulces hay en total en la charola, dibújalos.

MD Educativo

¡TOMATE UN DESCANSO!

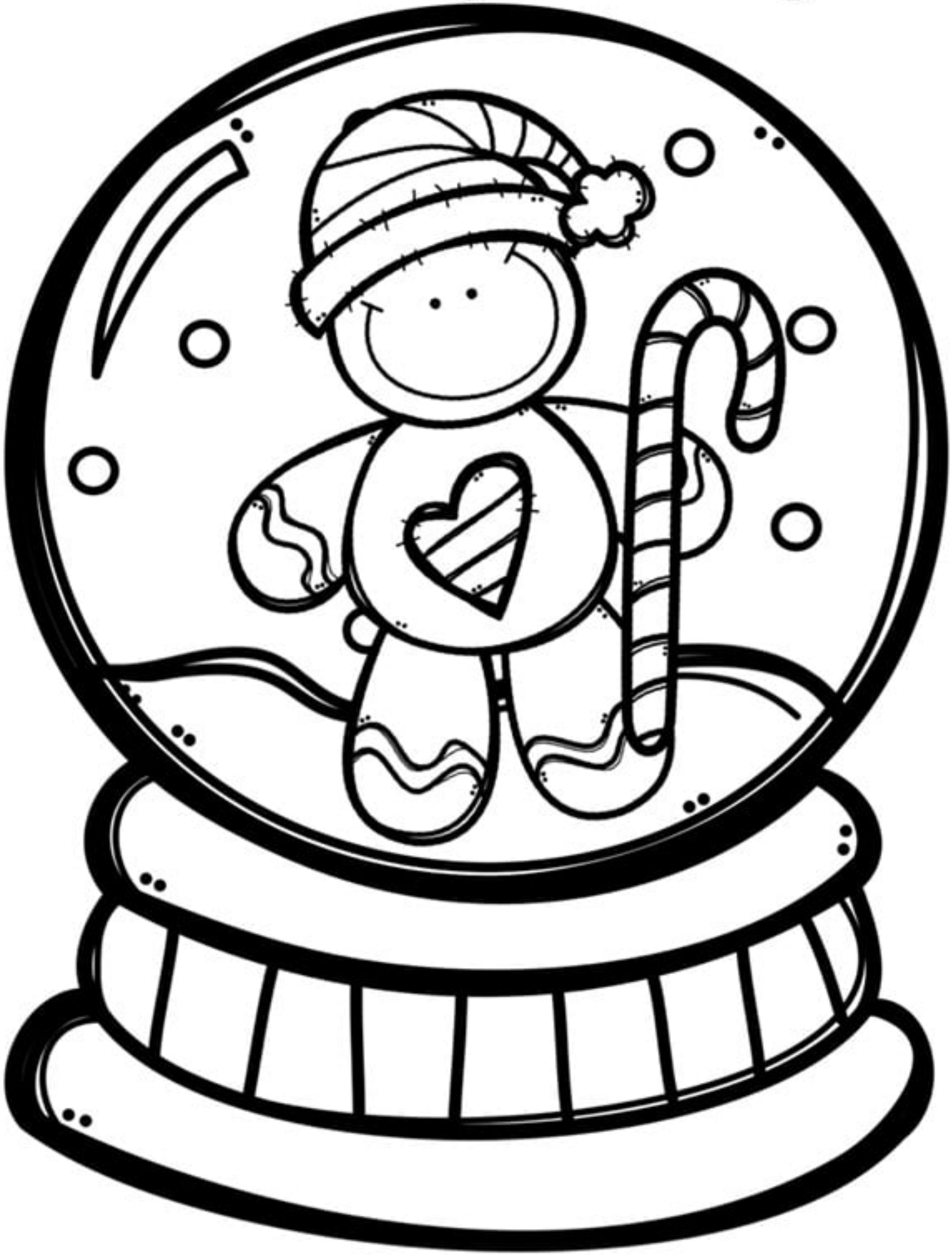

Colorea la siguiente imagen.

MD Educative

¿TIENEN LA MISMA CANTIDAD?

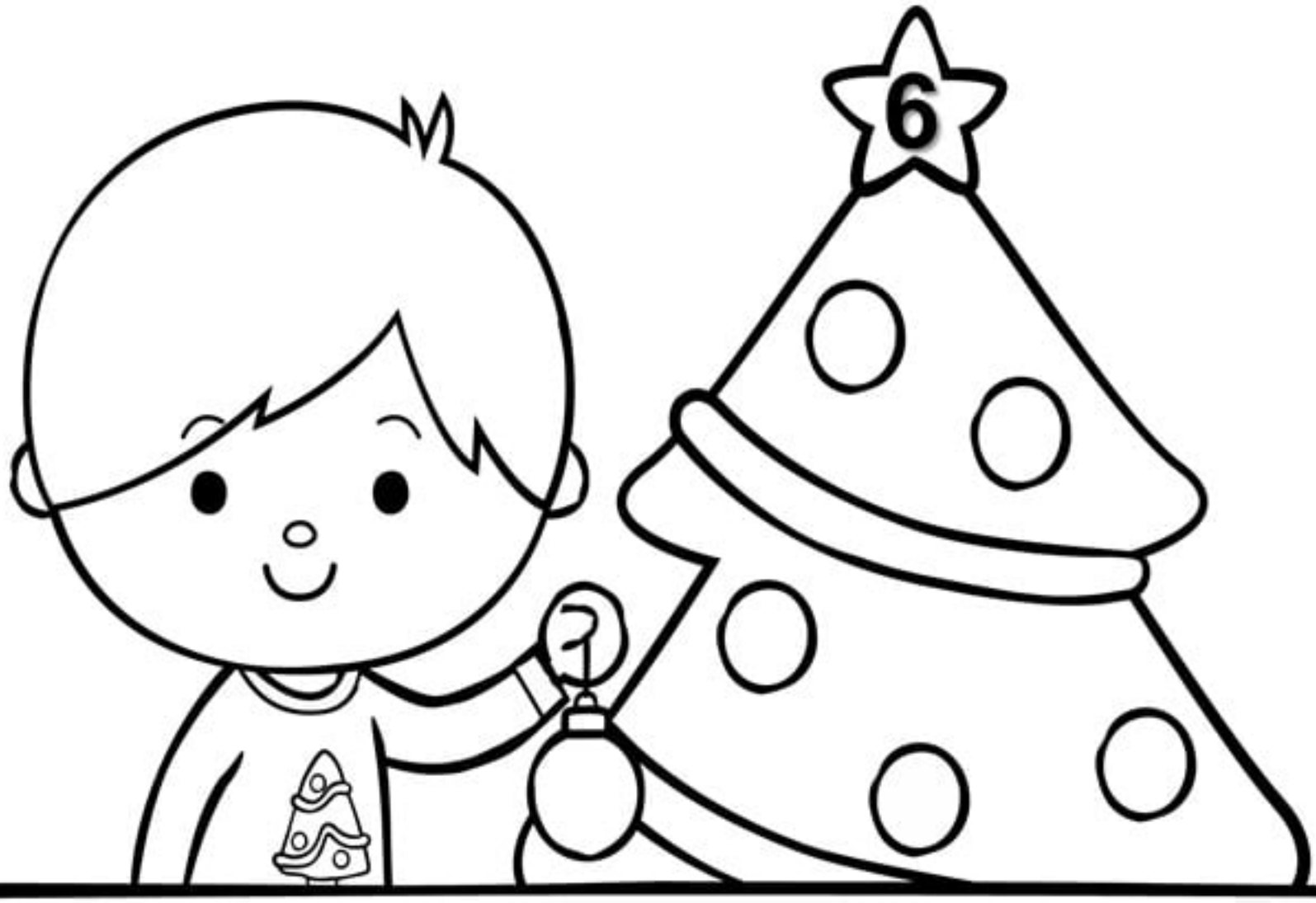

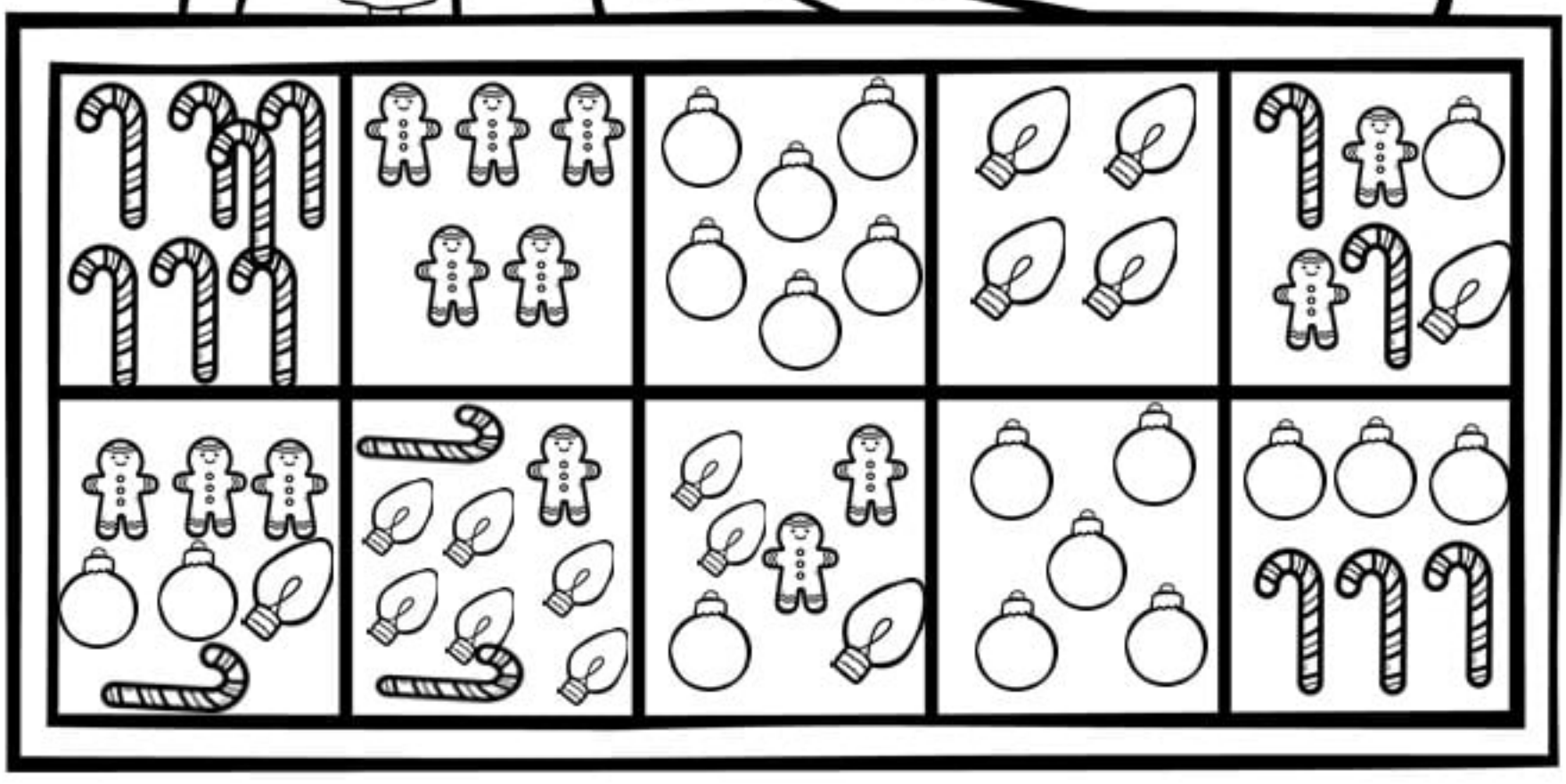

Tacha los grupos que tienen la misma cantidad señalada en la estrella.

MD Educativo

¡EL TREN DE LOS MESES!

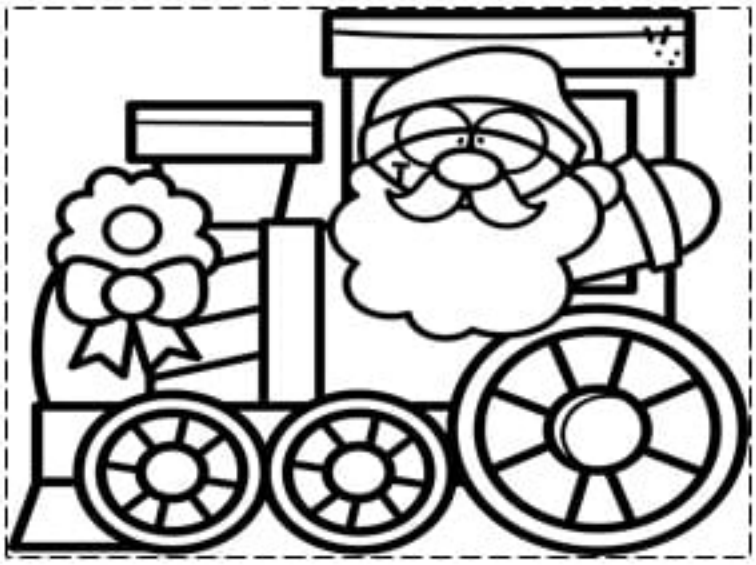

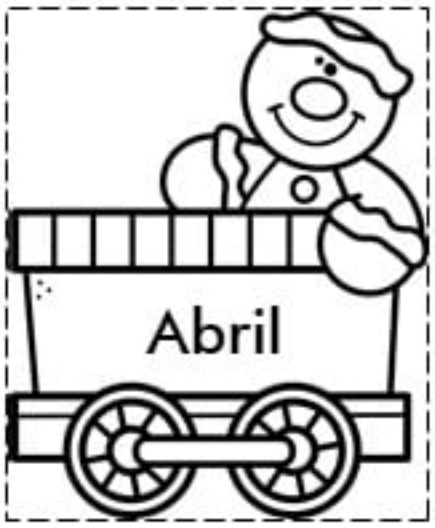

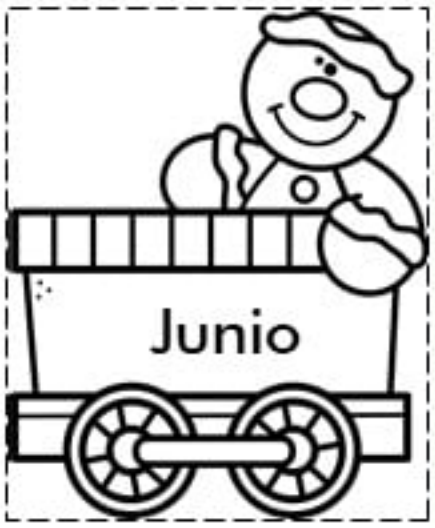

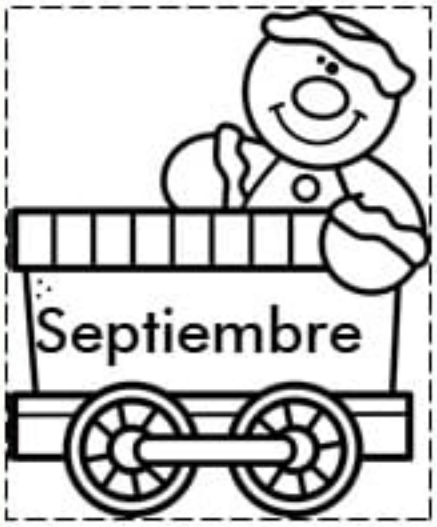

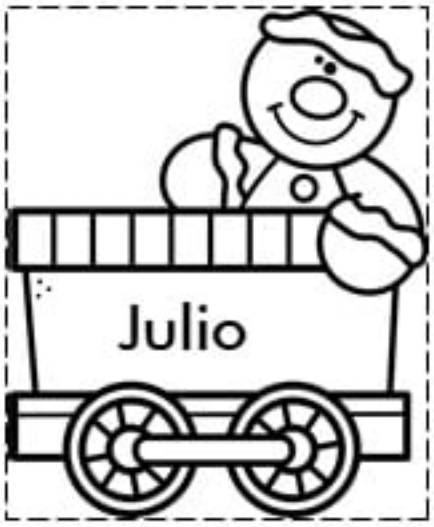

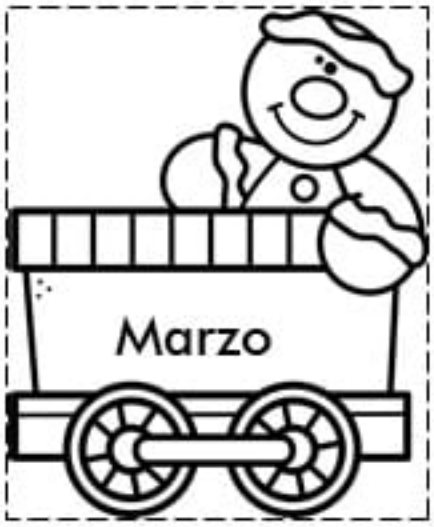

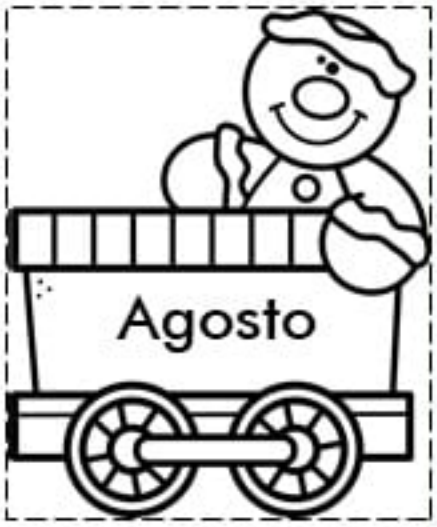

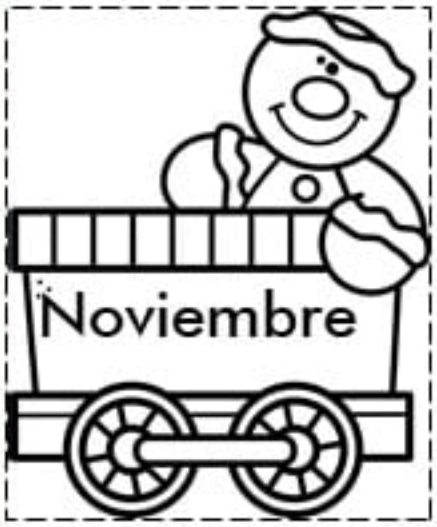

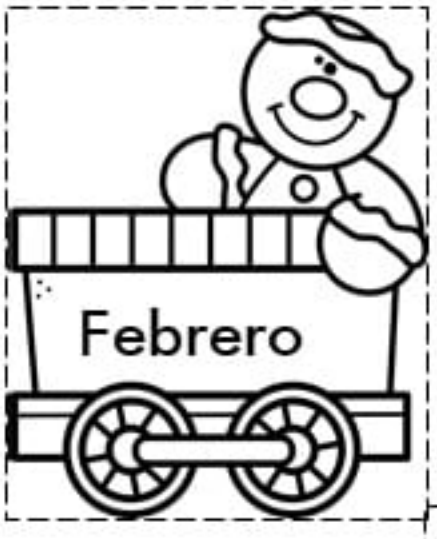

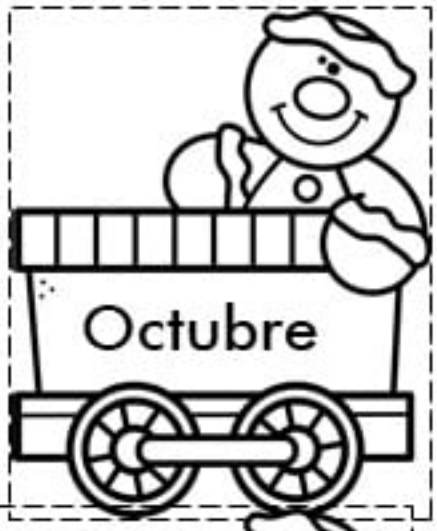

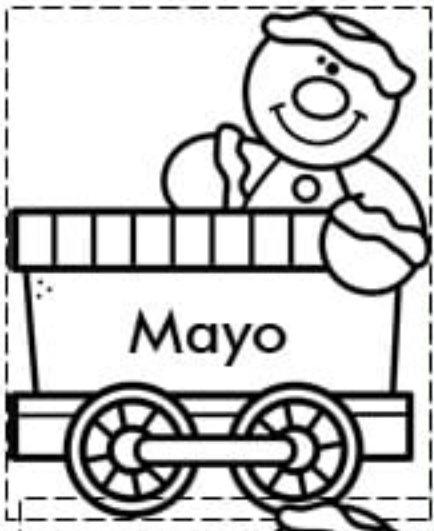

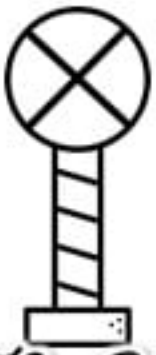

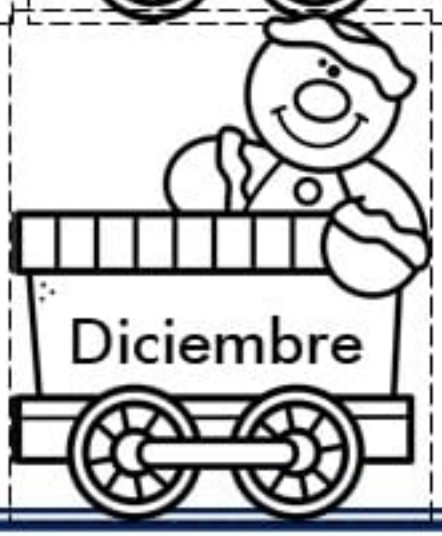

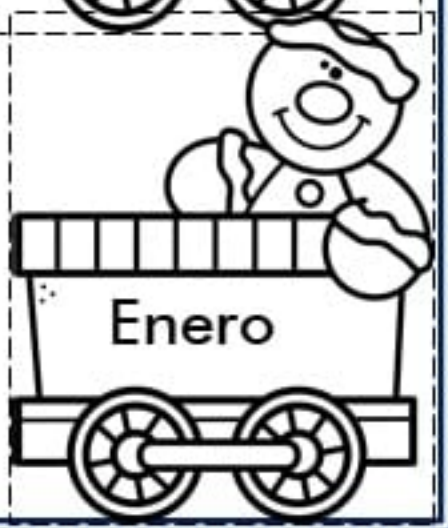

Colorea y recorta todos los vagones del tren y luego ordena los meses en el orden correspondiente.

MD Educativo

TRAYECTO-LOS MESES

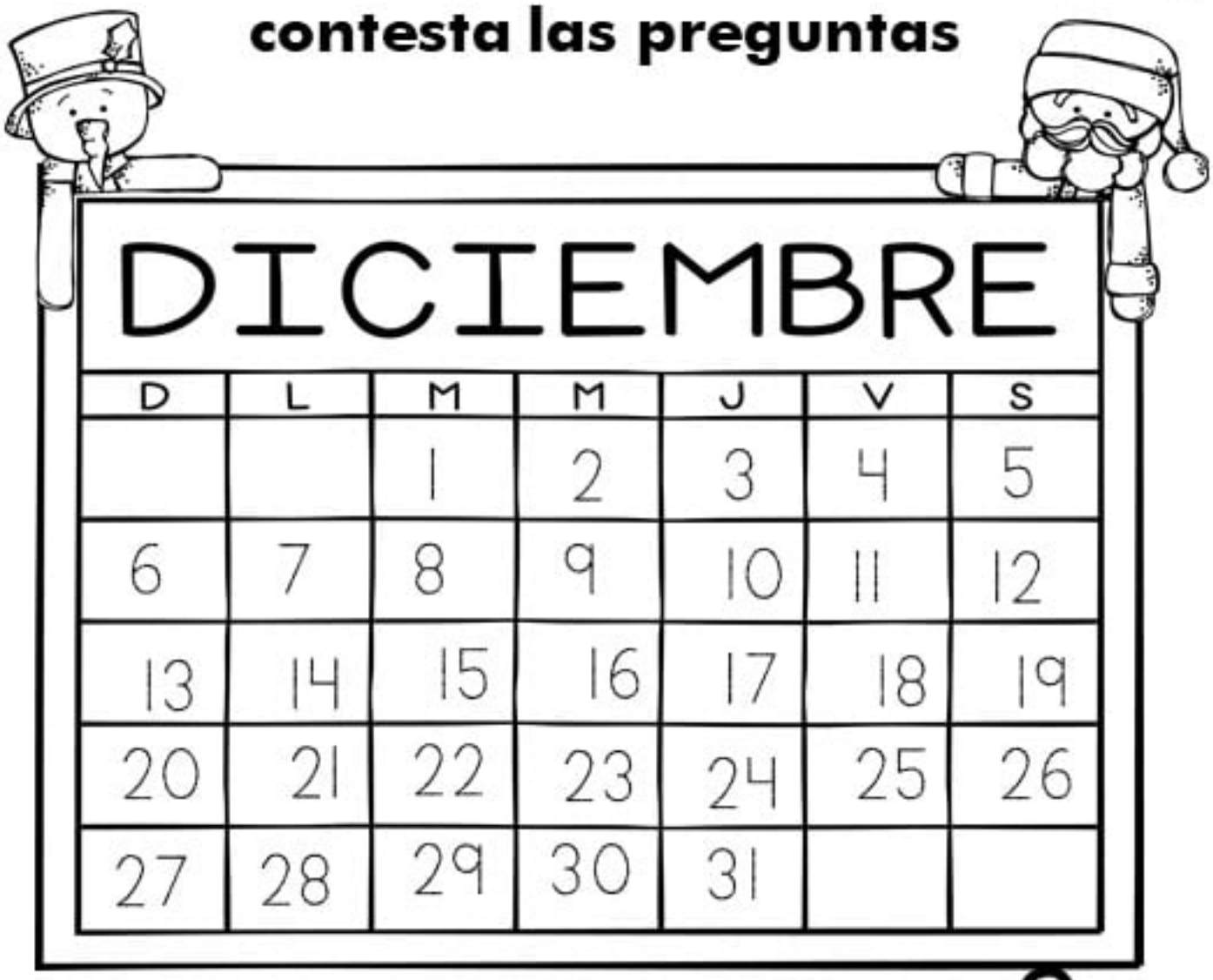

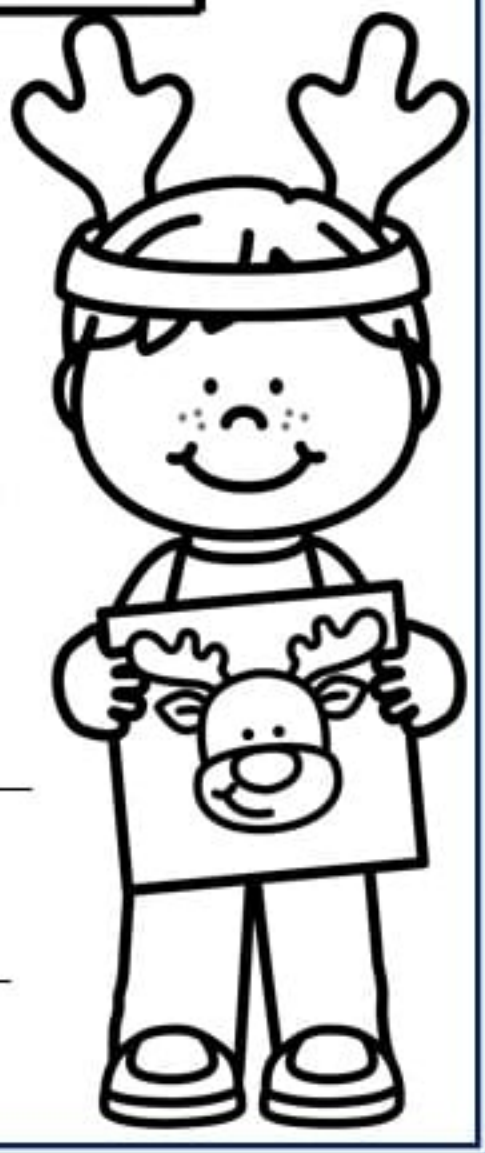

Remarca los números del calendario y contesta las preguntas

DICIEMBRE						
D	L	M	M	J	V	S
		1	2	3	4	5
6	7	8	9	10	11	12
13	14	15	16	17	18	19
20	21	22	23	24	25	26
27	28	29	30	31		

¿Cuantos días tiene diciembre?

_____

¿Cuántas semanas completas tiene Diciembre ?

_____

¿En qué día de la semana es 31 de Diciembre?

_____

¿Cuántos miércoles tiene Diciembre?

_____

MD Educativo

¡ESCRIBE SUS NOMBRES!

Escribe con letra los siguientes números.

29

_____

55

_____

64

_____

96

_____

82

_____

¡RESUELVO PROBLEMAS CONTANDO!

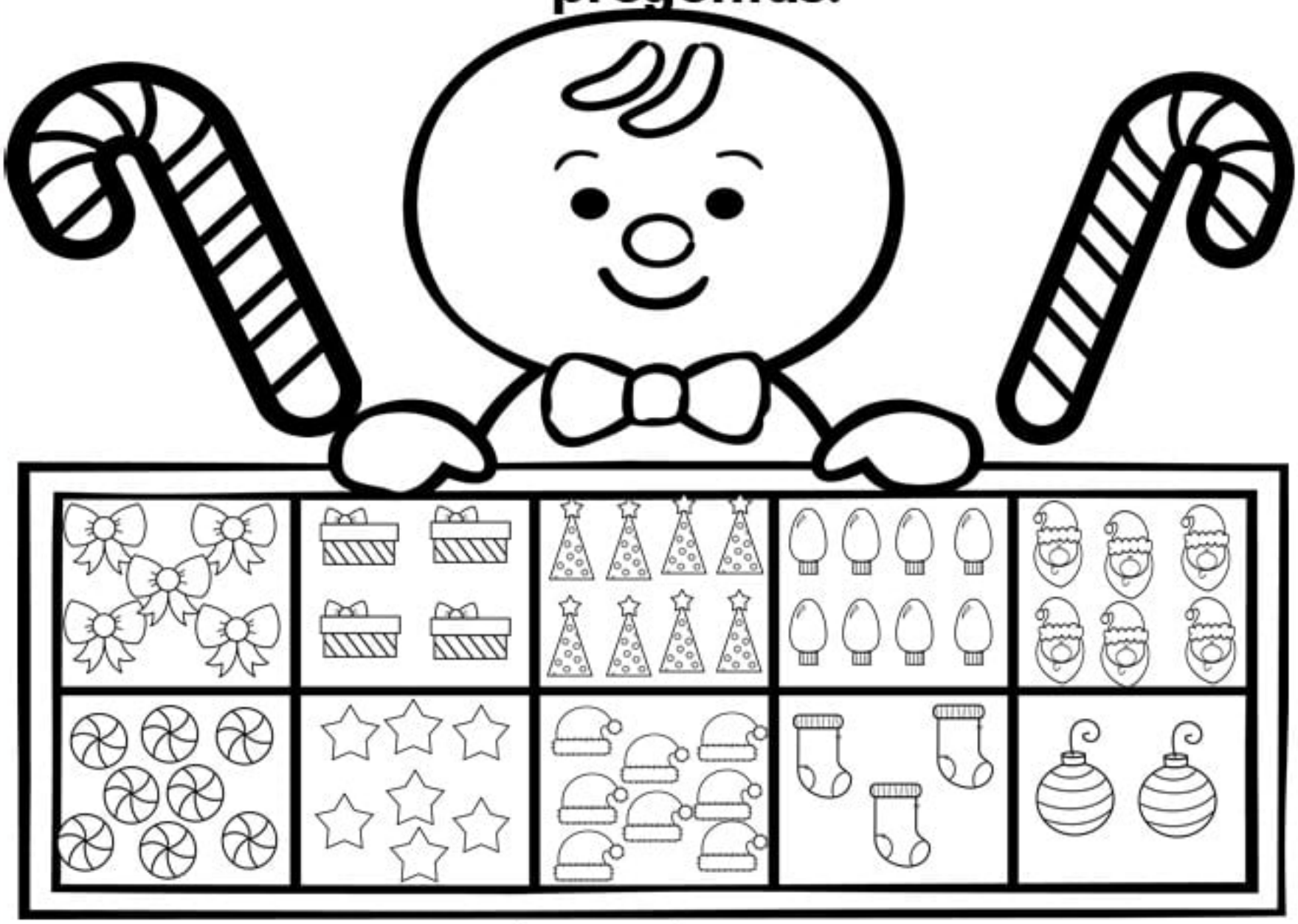

Colorea, cuenta y ayuda a la galleta de jengibre a responder las siguientes preguntas.

¿Qué figuras hay mas?

_____

¿Qué figuras hay menos?

_____

¿Qué hay más, pinos o caramelos?

_____

¿Cuántas figuras hay en total?

_____

¡TOMATE UN DESCANSO!

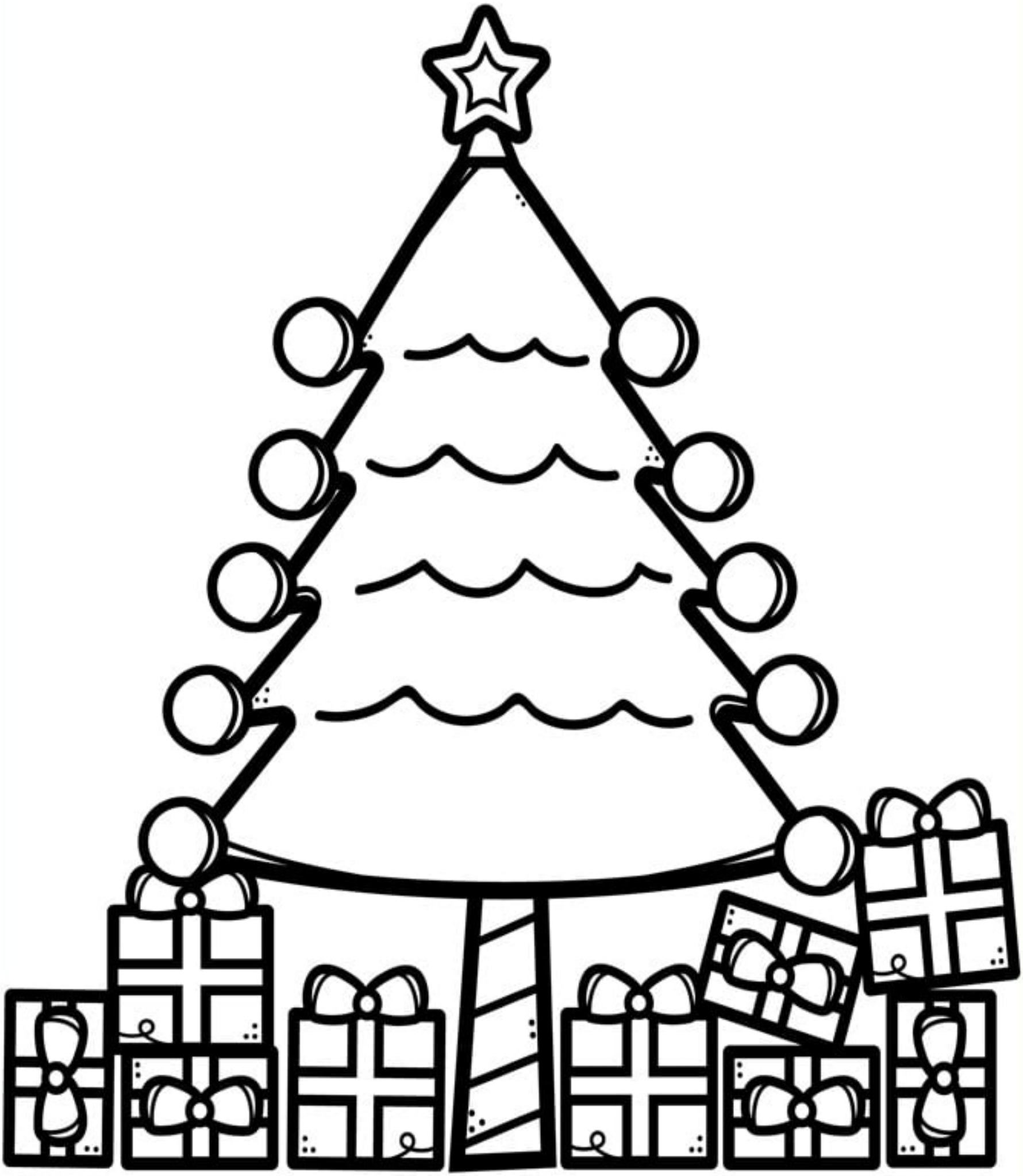

Colorea la siguiente imagen.

¡HORA DE CONTAR!

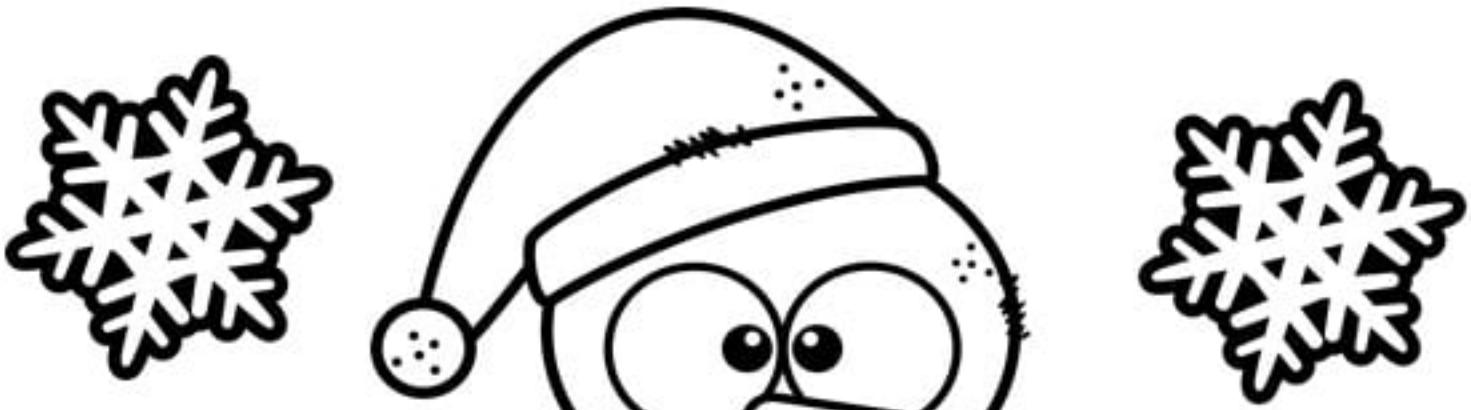

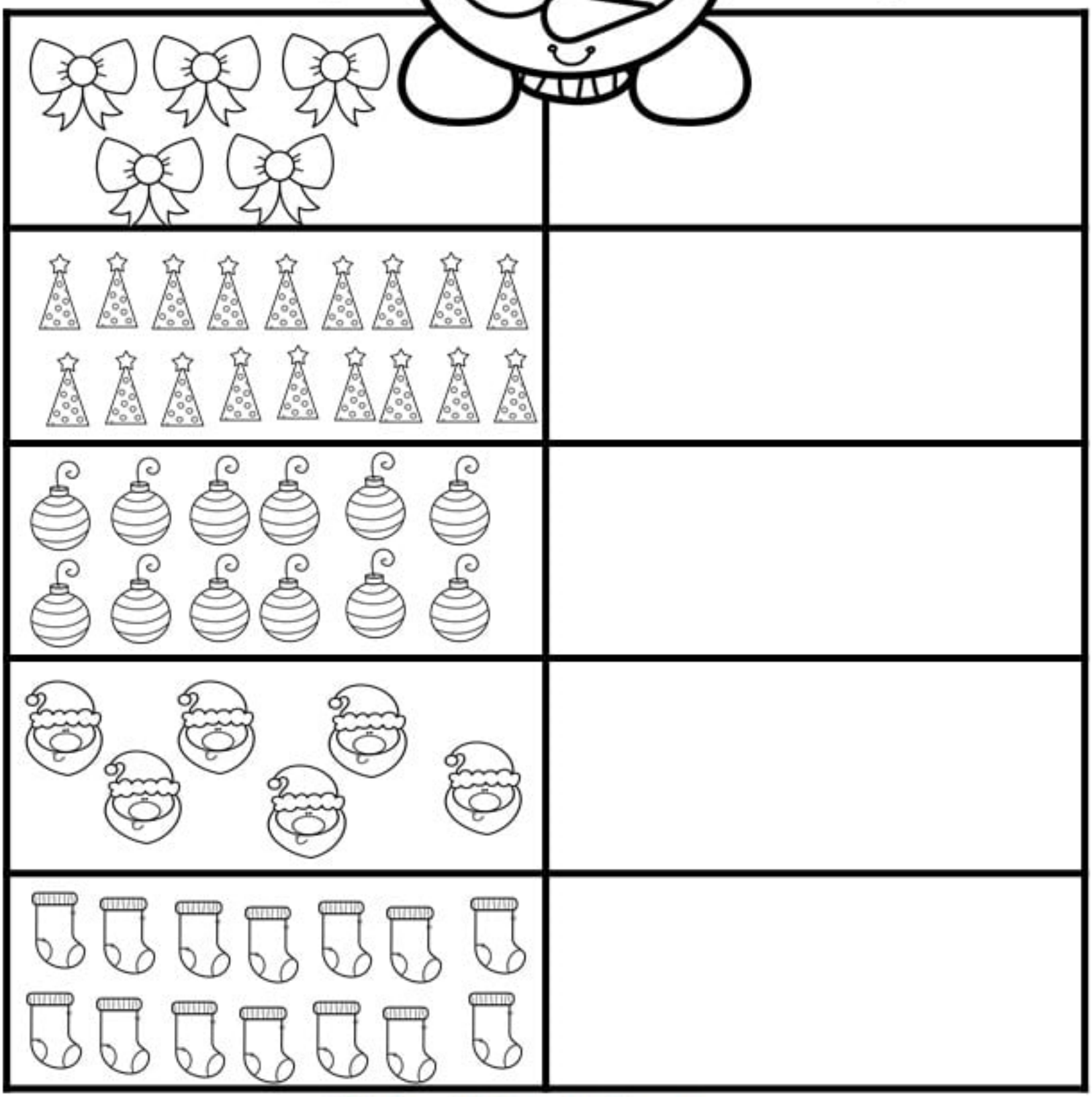

Cuentas las figuras y ayuda al oso de nieve a saber cuantos objetos tiene.

¡DÍAS DE LA SEMANA!

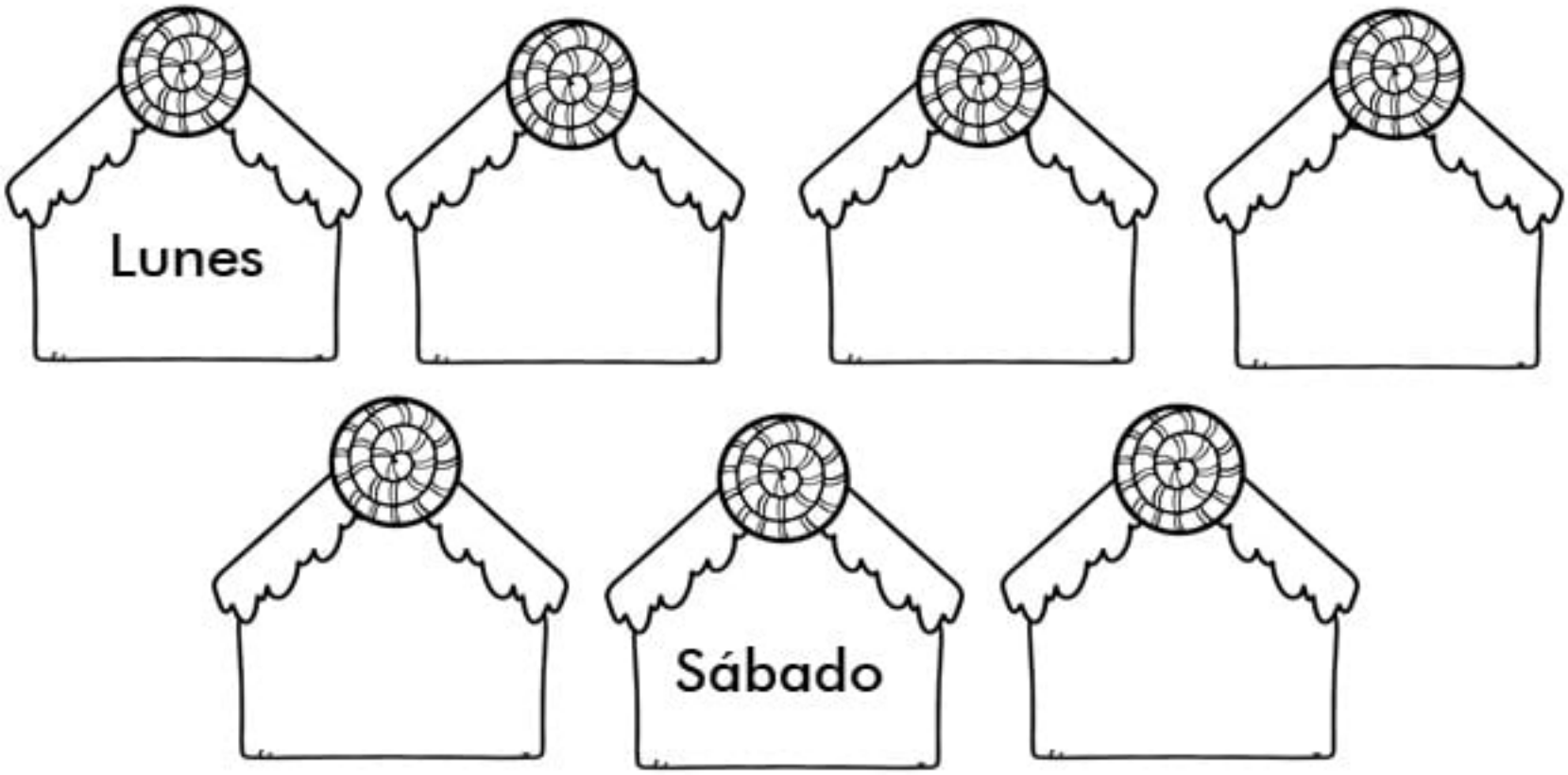

Completa los días que faltan en la casita y posterior realiza la actividad de la tabla.

Dia anterior	Dia actual	Dia siguiente
	Lunes	
	Miércoles	
	Sábado	
	Viernes	
	Martes	
	Jueves	
	Domingo	

MD Educativo

¡PINTEMOS FIGURAS!

Pinta las figuras de según el color que se te indica.

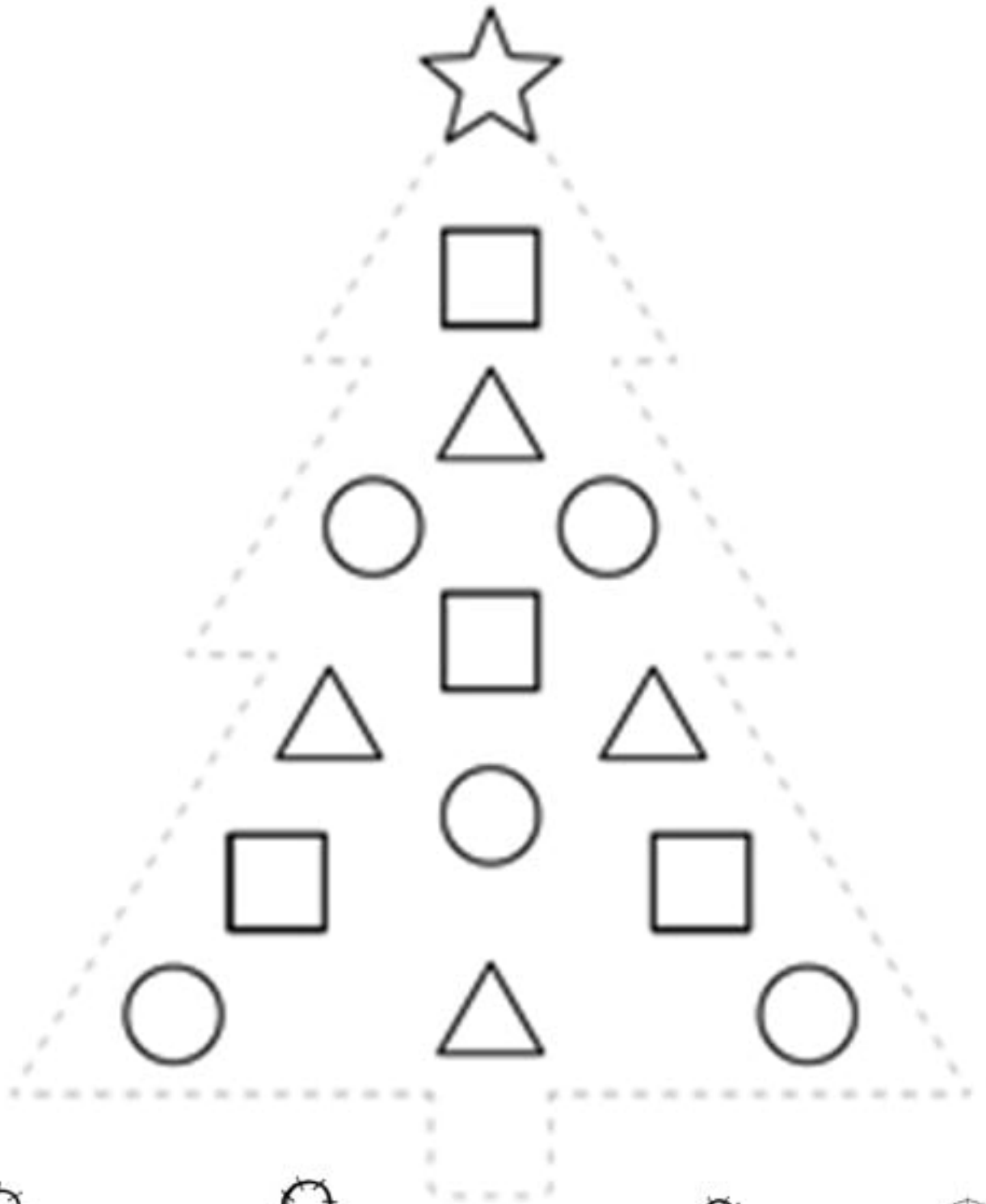

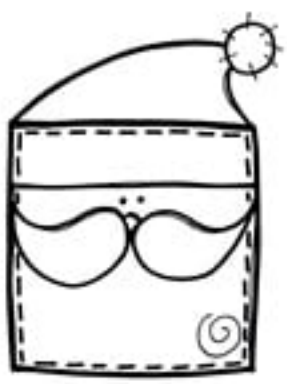

Azul

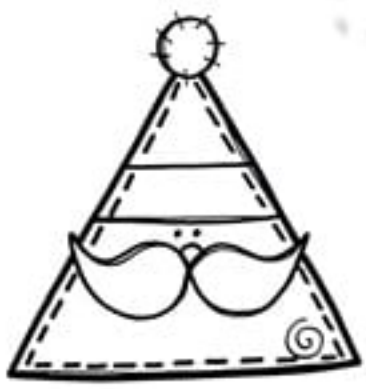

Rojo

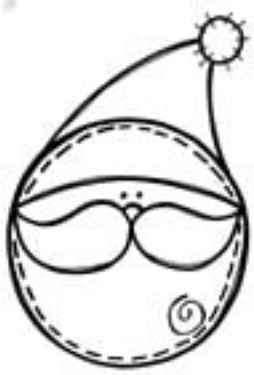

Morado

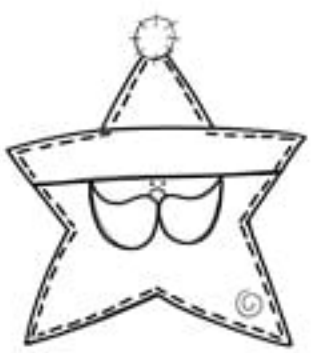

Amarillo

MD Educativo

¡JUEGA CON TU TANGRAM!

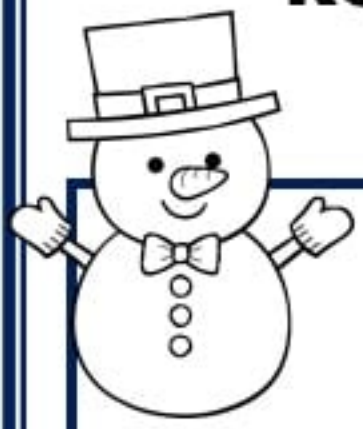

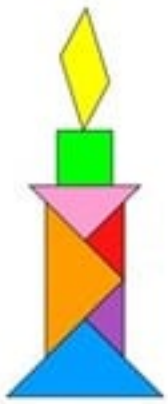

Realiza la siguiente figura con tu tangram.

¡JUEGA CON TU TANGRAM!

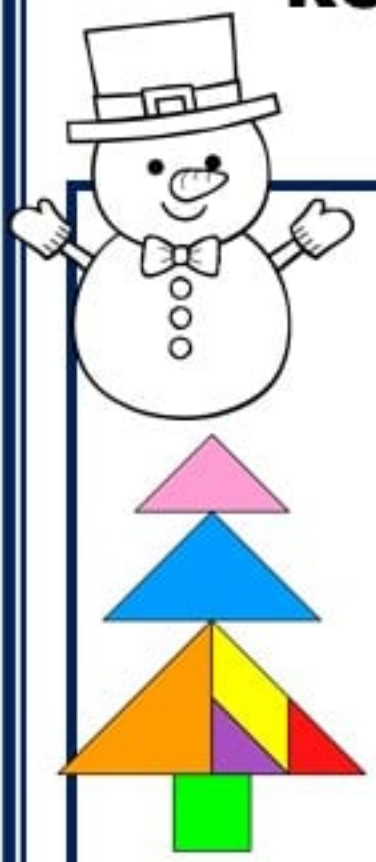

Realiza la siguiente figura con tu tangram.