Segundo grado
primer trimestre

NOVIEMBRE

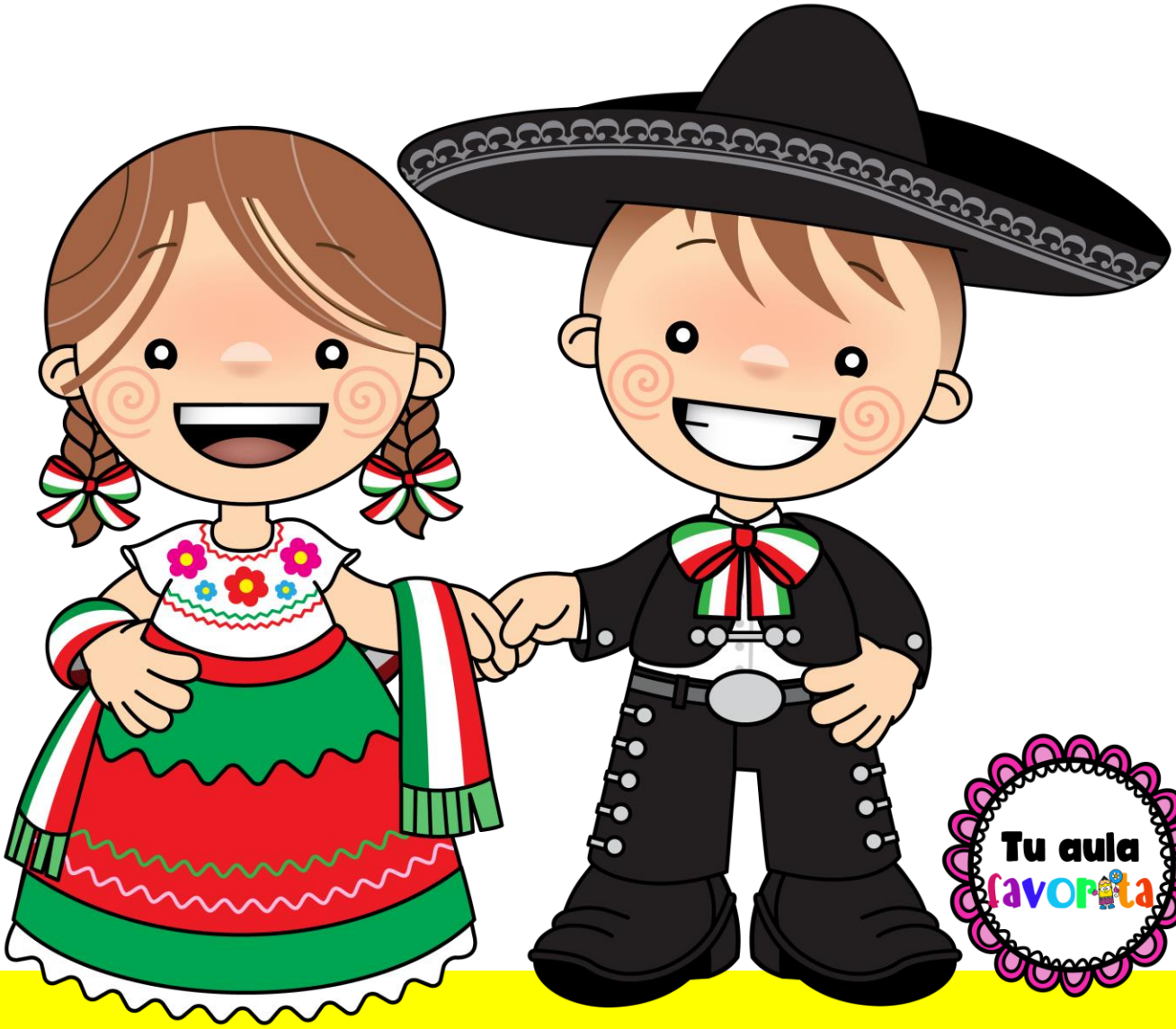

Tu aula favorita

Queda prohibido distribuir, compartir o vender este material por cualquier medio, ya sea de manera electrónica o impresa.

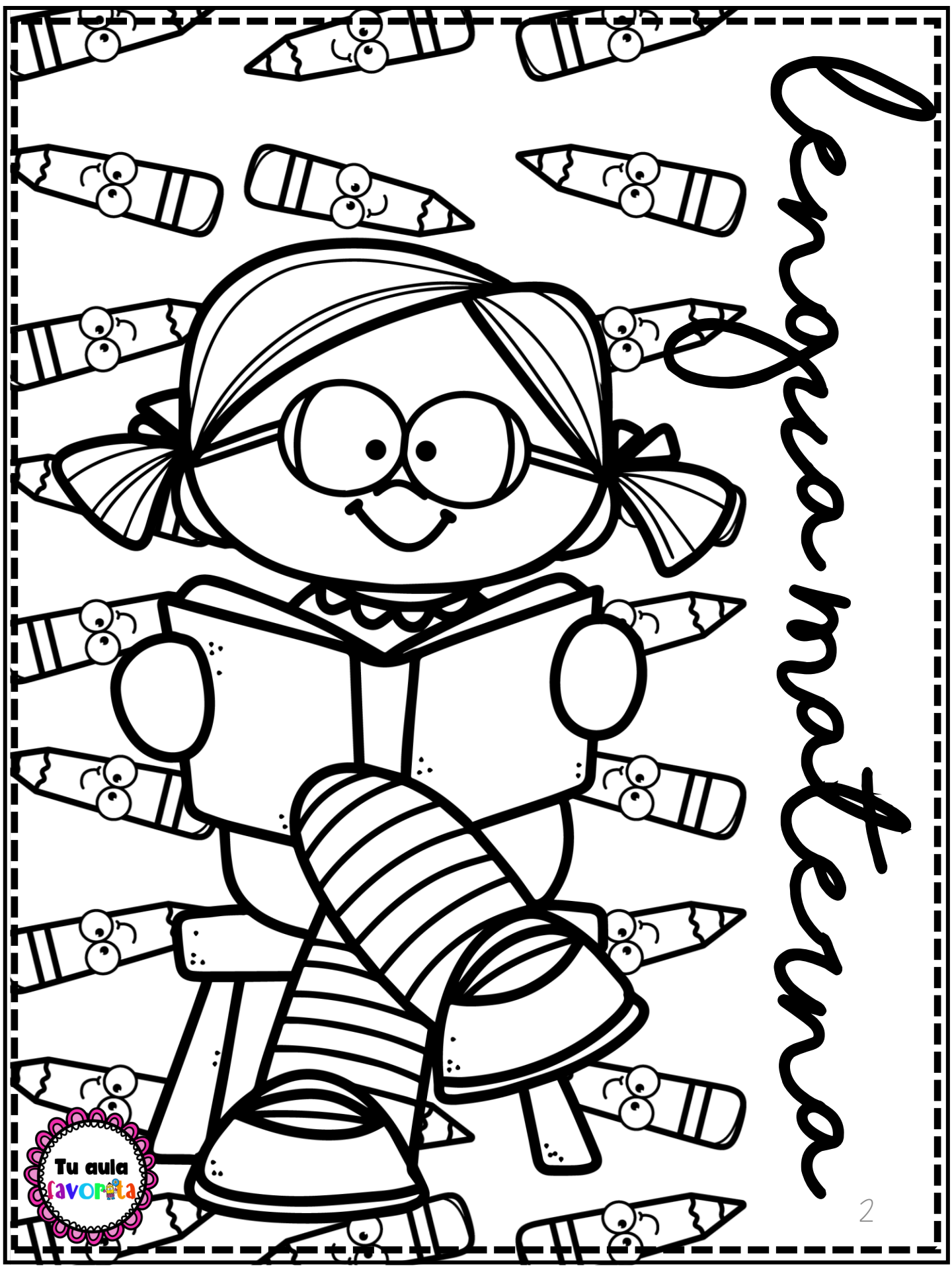
lengua materna
Tu aula favorita

Leemos textos

AUTOEVALUACIÓN

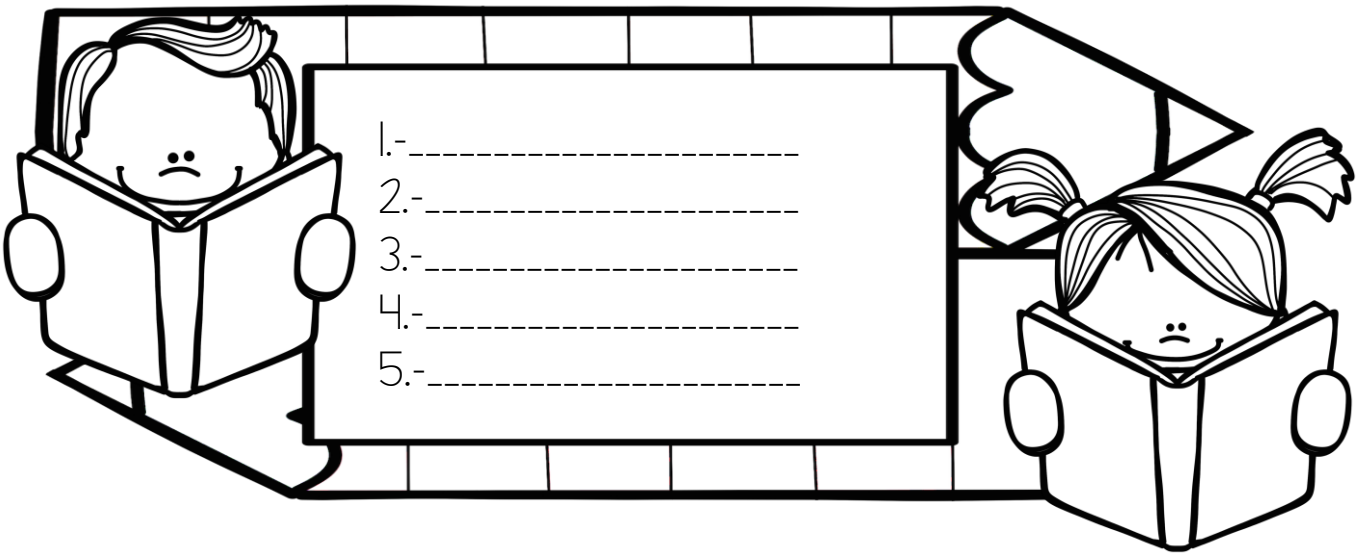

Elabora una lista de los libros que has leído.

1.-_____
2.-_____
3.-_____
4.-_____
5.-_____

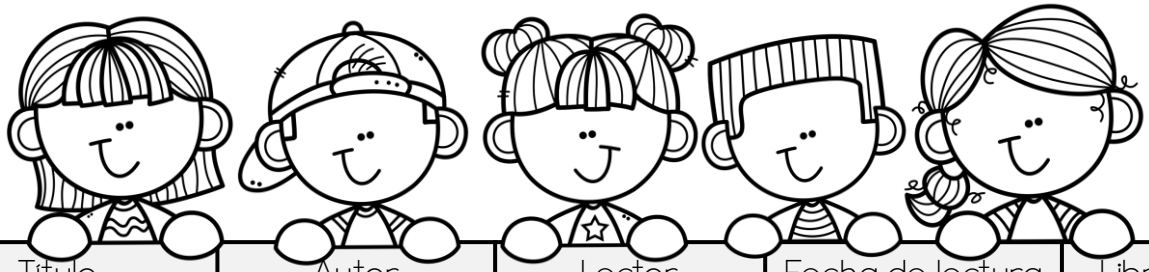

Decide que libros te gustaría leer en los próximos días. De preferencia libros que no conozcas aún. Registra en la tabla los datos que se te piden y anota una "X" en la casilla de "libros leídos" después de leer cada texto.

Título	Autor	Lector	Fecha de lectura	Libros leídos

Tu aula favorita

¿Ahora quién lee?

AUTOEVALUACIÓN

Encierra las frases que puedes utilizar para recomendar algún libro.

- Si quieres aventuras, lánzate a la lectura...
- No me gustó este libro porque...
- Este libro te ayudará a aprender...
- Este libro ha sido mi favorito porque...
- Recomiendo este libro porque....
- ¿Estas aburrido? Te invitamos a leer el siguiente libro...
- No recomiendo este libro porque....

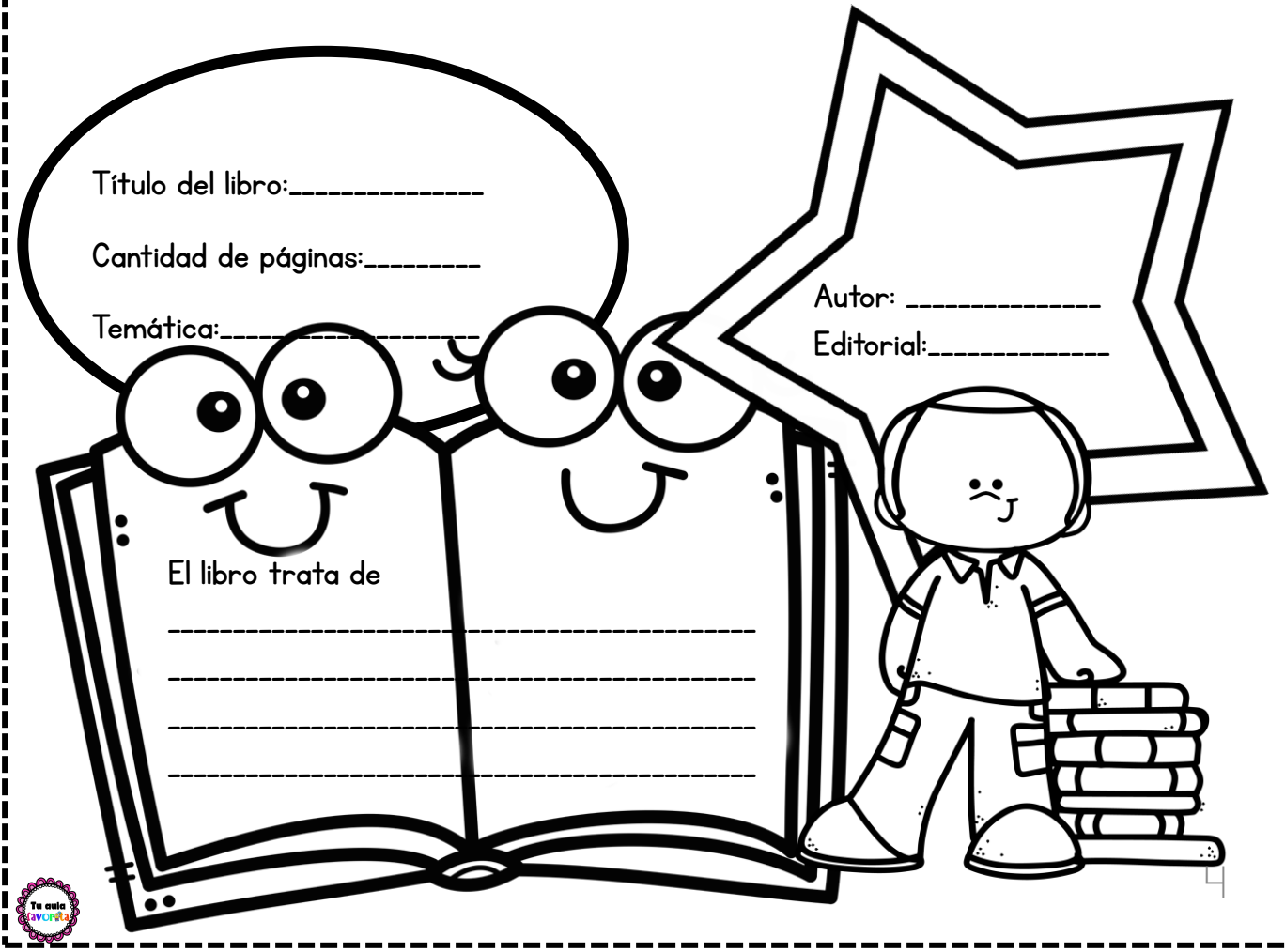

Escribe cada una de las características del libro que te gustaría recomendar.

Tiempo de leer: Unas palabras por otras

AUTOEVALUACIÓN

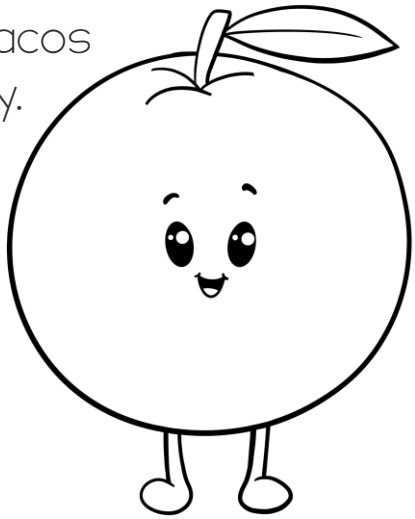

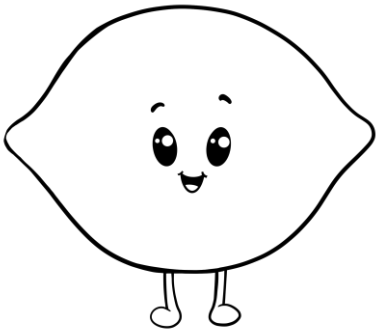

Lee la copla "Naranja dulce, limón partido ", después escribe una nueva versión cambiando las palabras que faltan.

Naranja dulce, limón partido

Naranja dulce
Limón partido
dame un abrazo
que yo te pido.

Si fueran falso
mis juramentos,
en otros tiempos
se olvidarán.

Toca la marcha ,
mi pecho llora,
adiós señora ,
yo ya me voy.
a mi casita
de sololoy
a comer tacos
y no le doy.

Copla tradicional

_____

_____ dulce
_____ partido
dame un _____
que yo te pido.

Si fueran falso
mis juramentos,
en otros tiempos
se olvidarán.

Toca la marcha ,
mi _____,
adiós señora ,
yo ya me voy.
a mi _____
de sololoy
a comer _____
y no le doy.

Copla modificada

Ideas para escribir mejor: Completa la idea

AUTOEVALUACIÓN

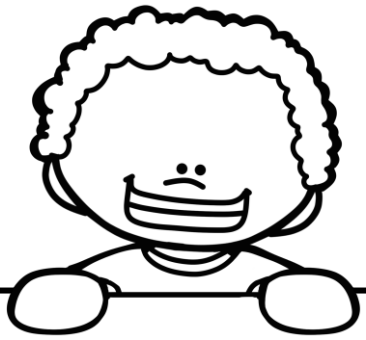

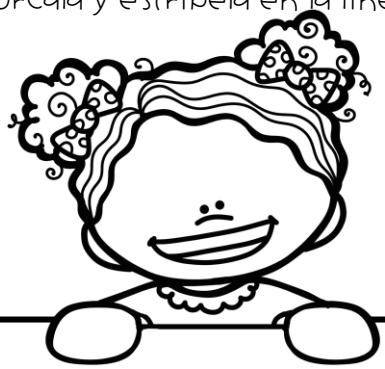

Escoge la frase que completa mejor cada oración, colórcala y escríbela en la línea.

1.-Fui con mi sobrino al cine para que _____

no se aburra

no sea burra

2.-Nos vamos _____

entreno en coche deportivo

en tren o en coche deportivo

3.-El _____ mi fruta favorita.

plata no es

plátano es

4.-Mi prima _____ hoy.

el enano llamó

Elena no llamó

5.-_____hoy me mojaría porque no traigo paraguas.

Si lloviera

Si yo viera

Escribimos la recomendación

AUTOEVALUACIÓN

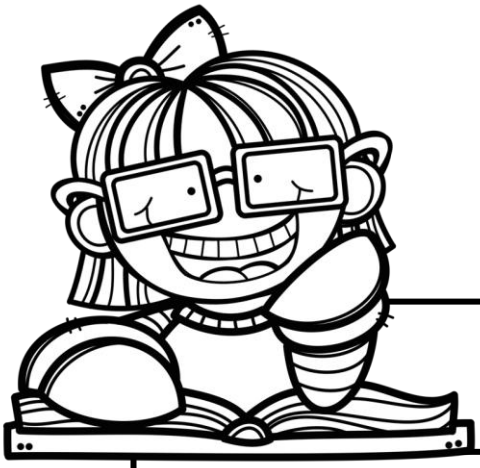

Escribe la versión final de la recomendación del texto o el libro que elegiste.

Título:_____

_____

_____

_____

_____

_____

_____

_____

_____

_____

_____

_____

_____

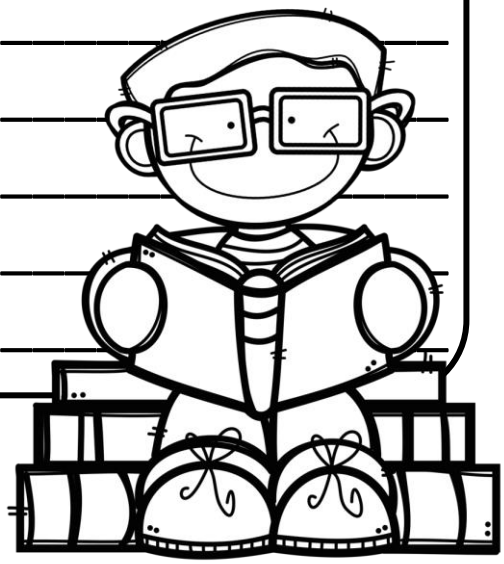

Tiempo de leer: Unas rimas por otras

AUTOEVALUACIÓN

Completa las siguientes coplas con las palabras del recuadro.

rosas	**sol**	**saltar**	**poquito**
semana	**flor**	**trepar**	**hermosas**

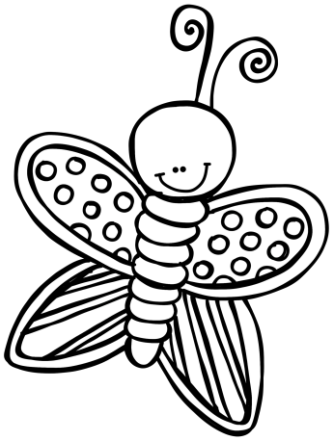

A esa mariposa
Le gustan las _____
Pero solo las rojas
Porque son _____.

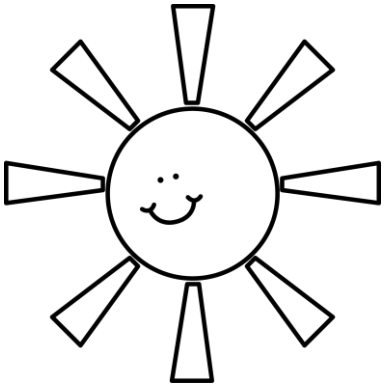

Sol, solecito
caliéntame un _____
por hoy , por mañana
por toda la _____.

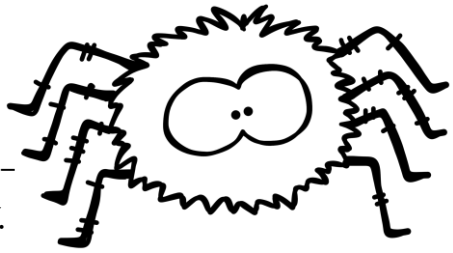

La araña, araña
no puede _____
la araña no puede _____
cuando voy a cazar no puede saltar.

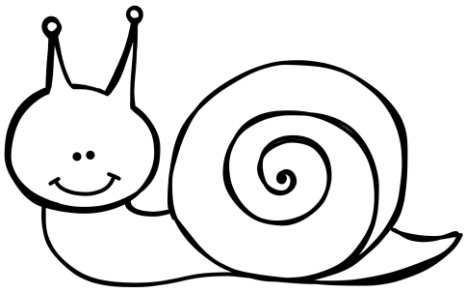

Aquel caracol,
que va por el _____
en cada ramita
llevaba una _____.

Matemáticas

Tu aula favorita

La rayuela

AUTOEVALUACIÓN

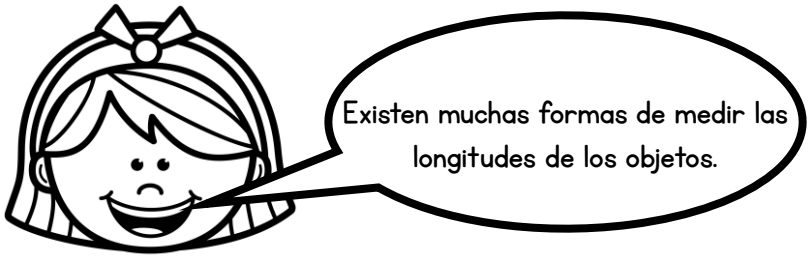

Relaciona con líneas de colores el objeto con la medida arbitraria con la que se puede medir.

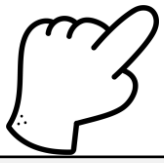

dedo

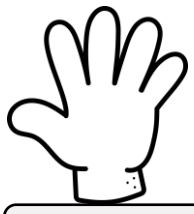

cuarta

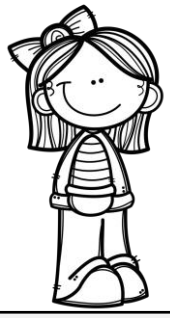

pie

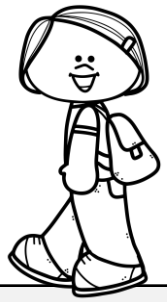

paso

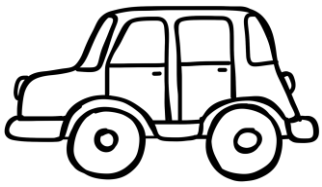

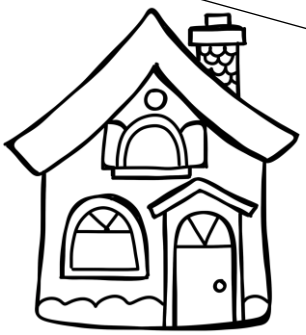

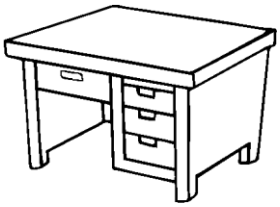

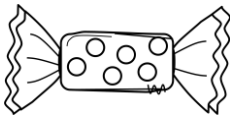

Colorea los objetos o lugares que se pueden medir con "pasos".

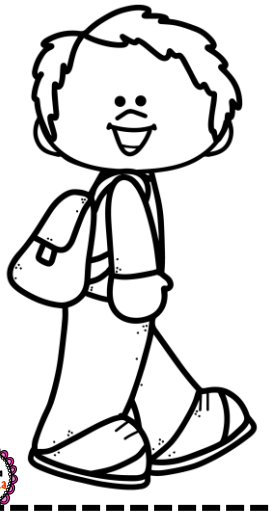

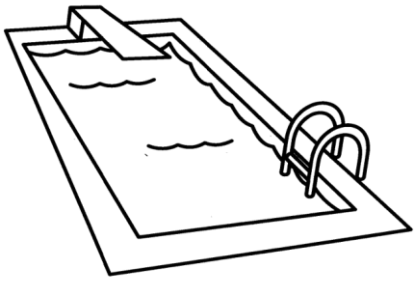

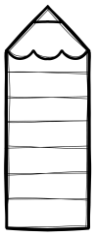

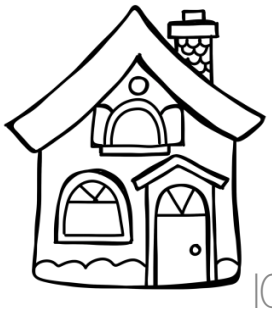

Cortel de frutas ¿Cuál tira es más larga?

AUTOEVALUACIÓN

Traza el camino más corto.

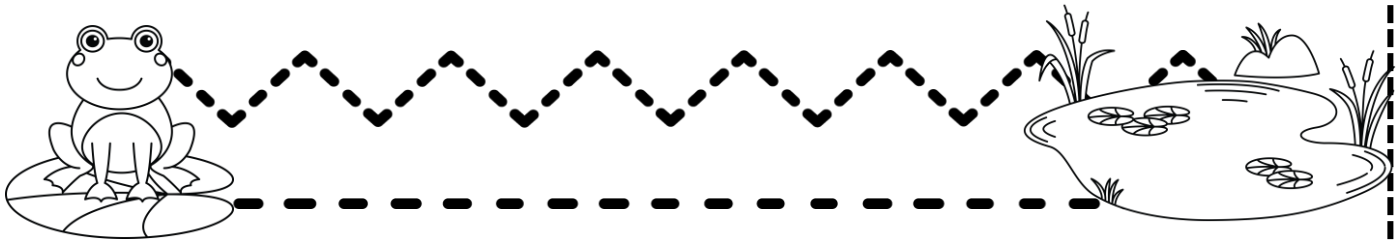

Traza el camino más largo.

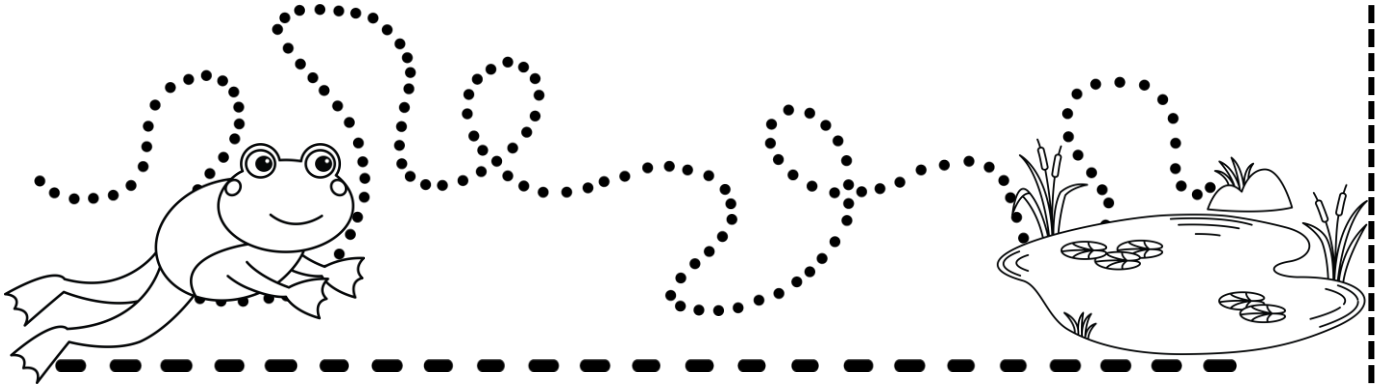

¿Cuántas cuartas mide? Busca 5 objetos o muebles, cuenta cuántas cuartas miden de largo y regístralo en la tabla.

Objeto	¿Cuántas cuartas mide?

¿Cuántos pasos tuyos del mismo tamaño hay de distancia entre la cocina de tu casa y tu habitación?_____

¿Es la misma cantidad de pasos si la dinámica lo hace un adulto? ¡Inténtenlo!

Reúso de cajas

AUTOEVALUACIÓN

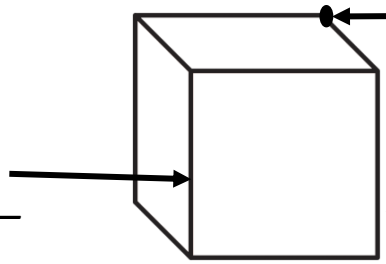

Señala la "vértice", "aristas" y "caras" del cuerpo geométrico.

_____

_____

_____

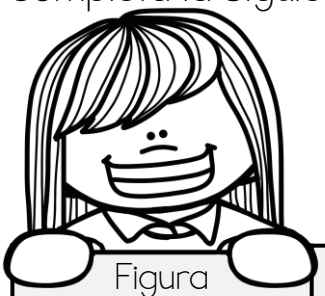

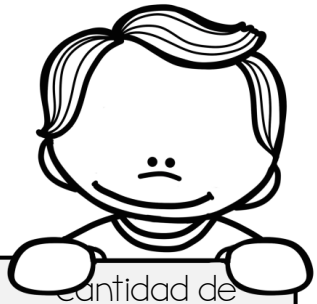

Completa la siguiente tabla.

Figura	Cantidad de caras	Cantidad de vértices	Cantidad de aristas
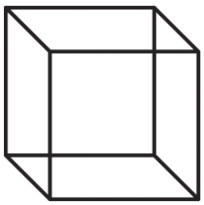			
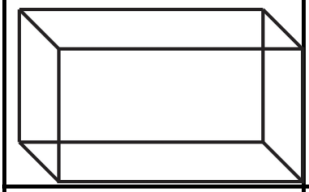			
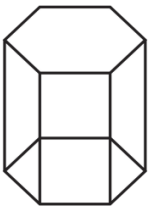			
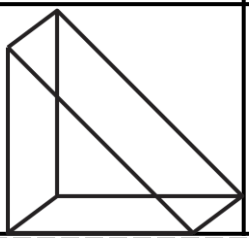			

Cajas diferentes

AUTOEVALUACIÓN

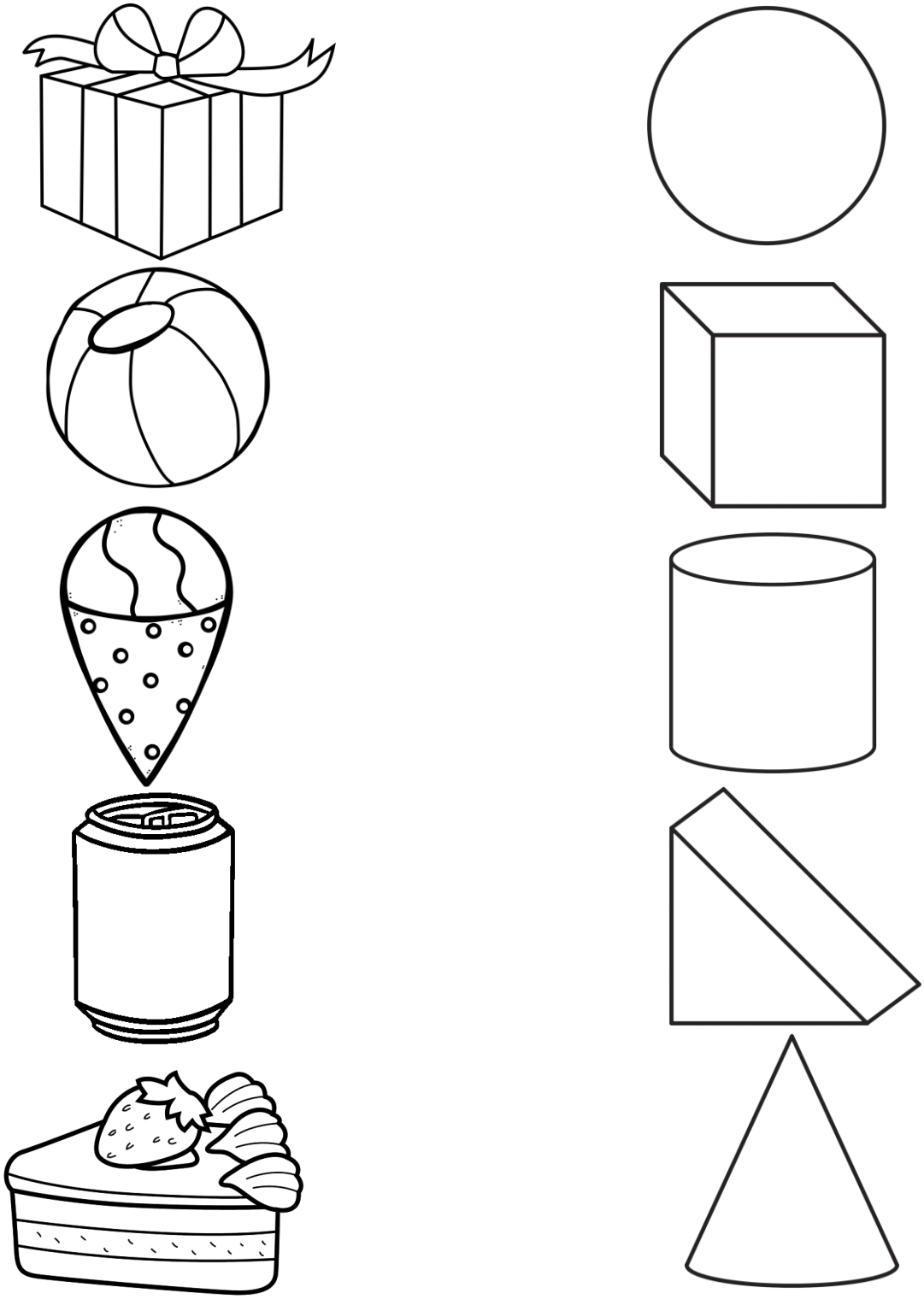

Relaciona con líneas de colores el objeto con el cuerpo geométrico al que más se parece.

¿Cómo son las caras?

AUTOEVALUACIÓN

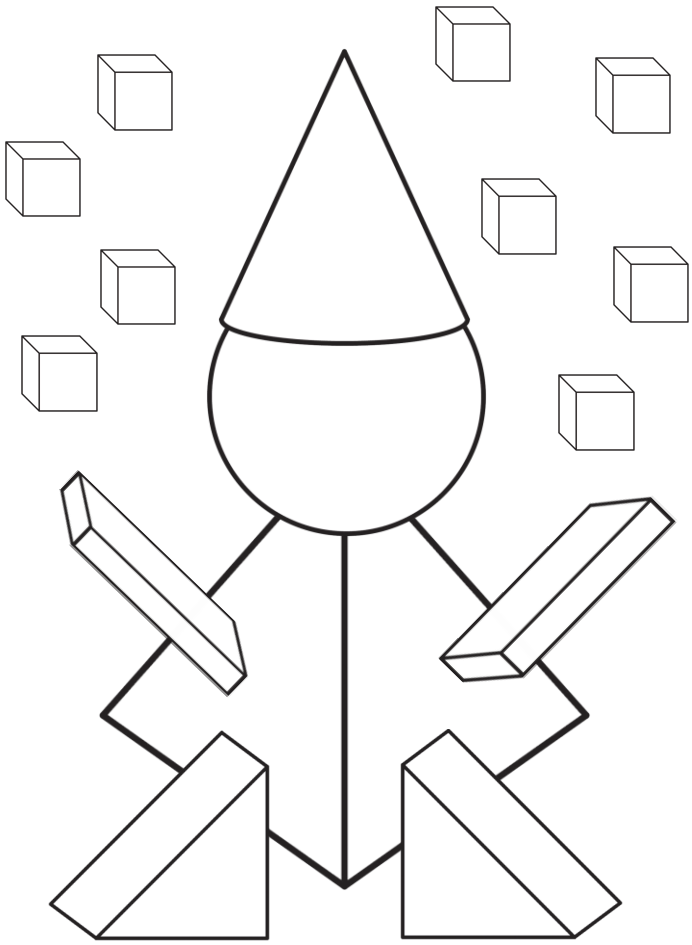

Observe el dibujo y escribe en la tabla la cantidad de cuerpos geométricos que hay de cada uno.

Cuerpo Geométrico	Cantidad
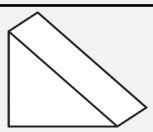	
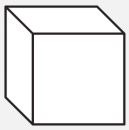	
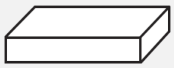	
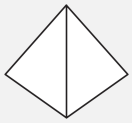	
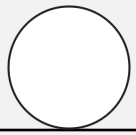	
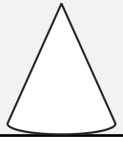	

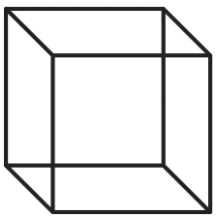

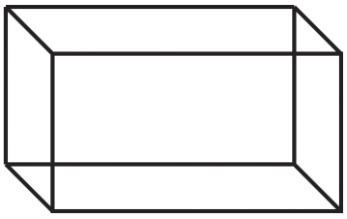

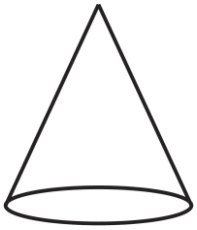

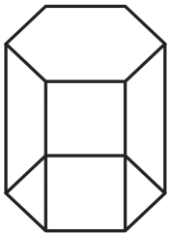

Colorea con tu color rojo el "cono" y con el color azul el "cubo" .

¿Cuál tiene más agua?

AUTOEVALUACIÓN

Para comparar capacidades utilizamos distintos recipientes.

Colorea el recipiente que le cabe más.

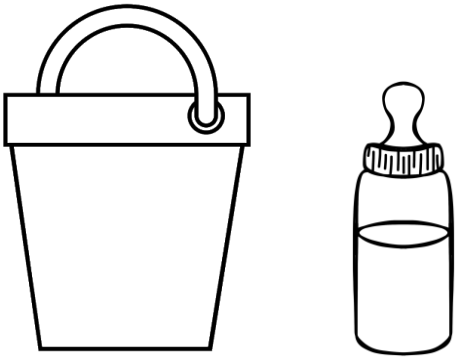

Colorea el recipiente que le cabe menos

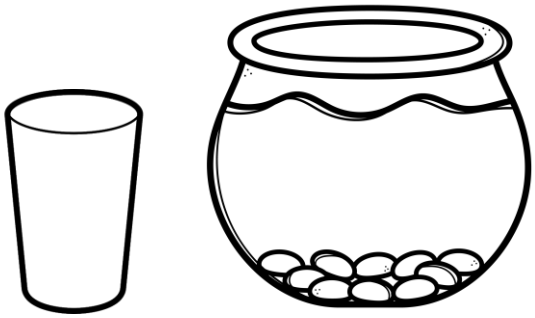

Ordena de mayor a menor los recipientes según su capacidad.

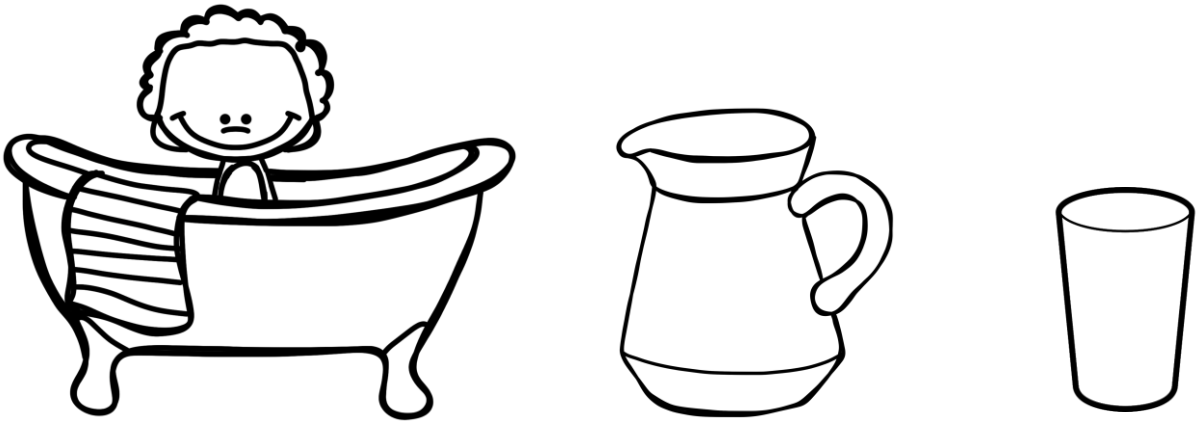

- **El recipiente de menor capacidad es _____ _____.**
- **El recipiente de mayor capacidad es _____ _____**

Dibuja un recipiente que tenga mucha capacidad y otro que tenga poca.

Mucha

Poca

Conocimiento digital

Los cambios que vivimos día con día

AUTOEVALUACIÓN

Recorta las imágenes del material recortable y pégalas en el recuadro correspondiente según el momento del día en el que la realizas.

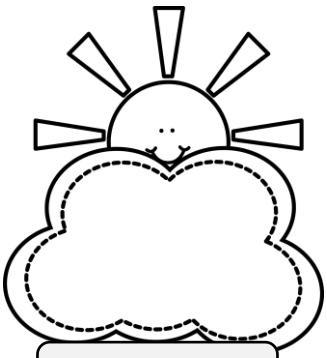

Mañana

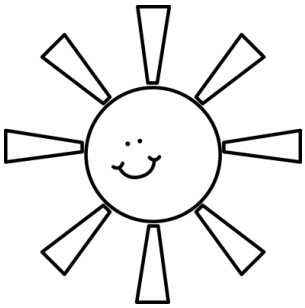

Tarde

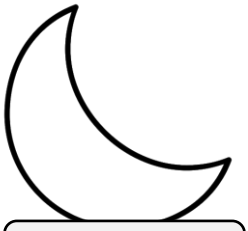

Noche

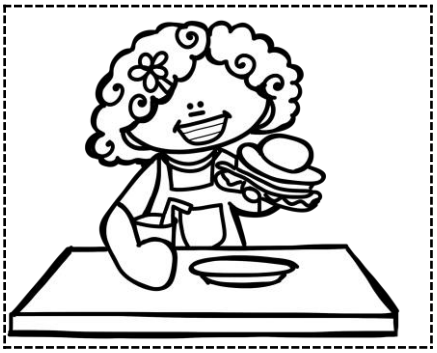

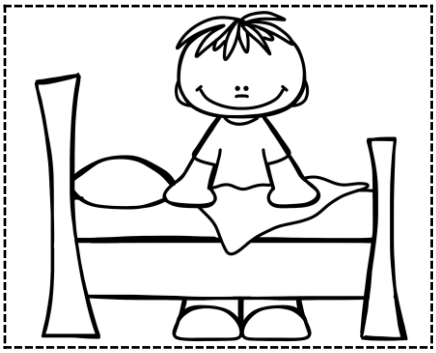

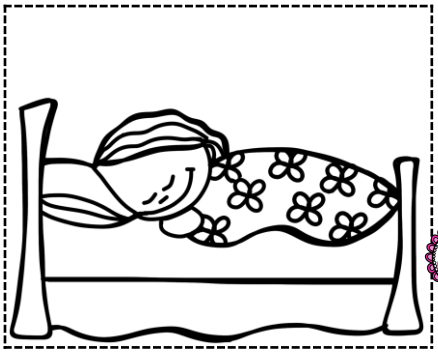

Mis derechos día con día

AUTOEVALUACIÓN

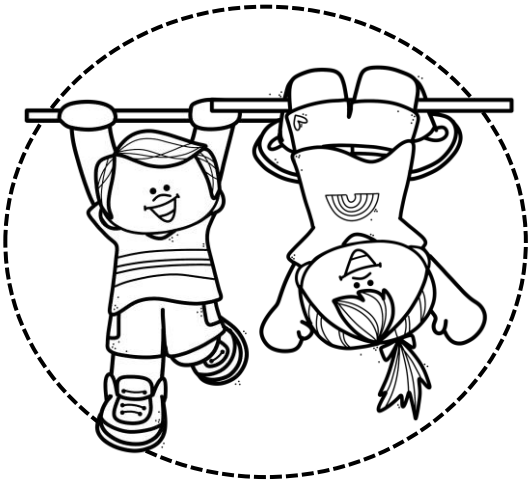

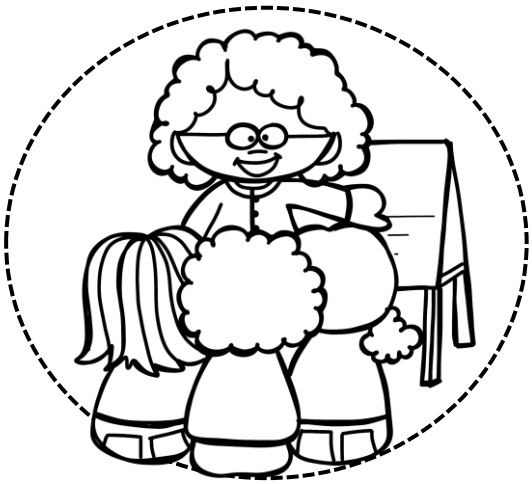

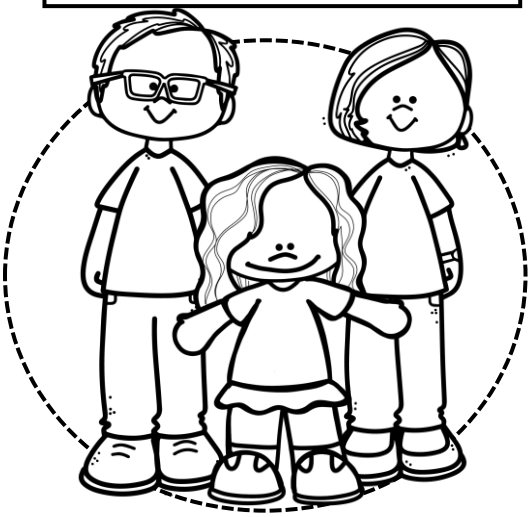

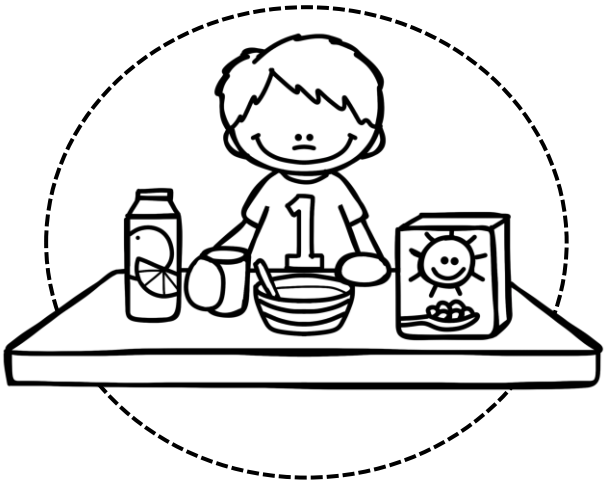

Recorta los derechos y pégalos en la pestaña correspondiente.

Derecho al amor y a tener una familia

Derecho a la educación

Derecho a la alimentación

Derecho al juego y a la recreación

MATERIAL RECORTABLE

Juegos de ayer y hoy

AUTOEVALUACIÓN

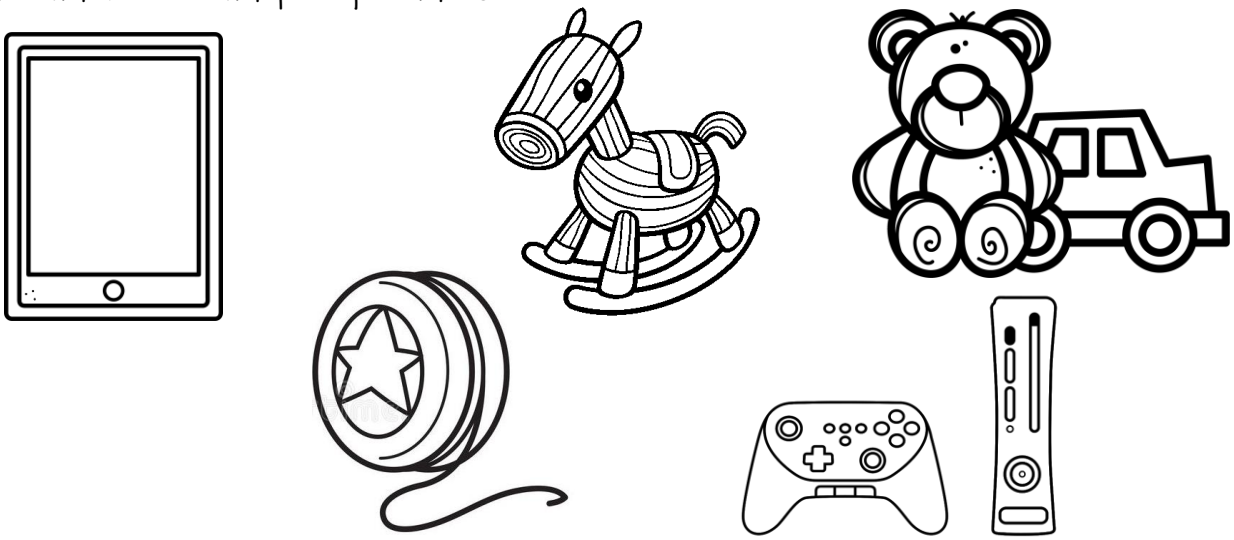

Colorea los juguetes que utilizaban tus abuelitos cuando eran pequeños.

Pregunta a tus abuelos, ¿A qué les gustaba jugar de pequeños? ¿Cuál es el nombre del juego o juguete?

Escribe ¿Cuáles juegos que existen ahora no había antes?

Realiza un dibujo de tu juguete favorito.

Tu aula FAVORITA

Juegos de ayer y hoy

AUTOEVALUACIÓN

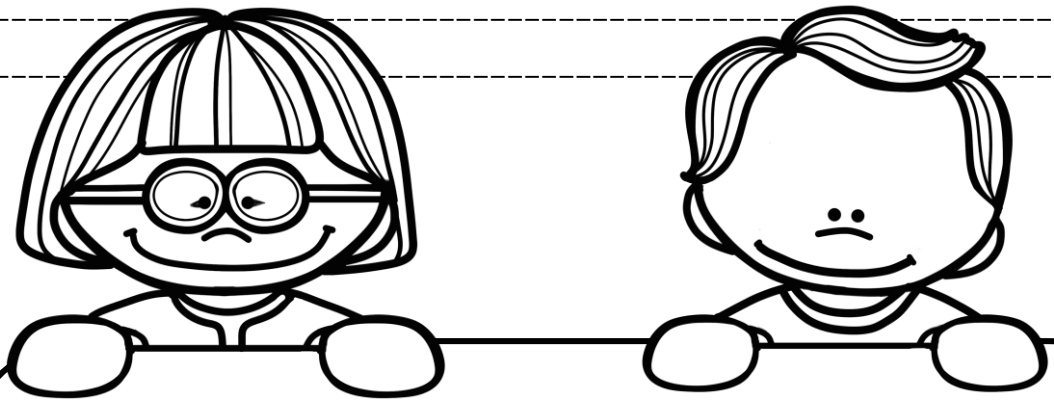

Describe algún juego tradicional que jugaban tus abuelos de pequeños. ¿Cómo se jugaba? ¿Cuáles eran las reglas del juego? Escríbelo en las líneas y plásmalo mediante un dibujo en el recuadro.

_____

_____

_____

_____

_____

_____

_____

CELEBRACIÓN TRADICIONAL MEXICANA
Día de muertos

AUTOEVALUACIÓN

El Día de Muertos es una celebración tradicional mexicana que honra a los muertos. Tiene lugar los días 1 y 2 de noviembre.

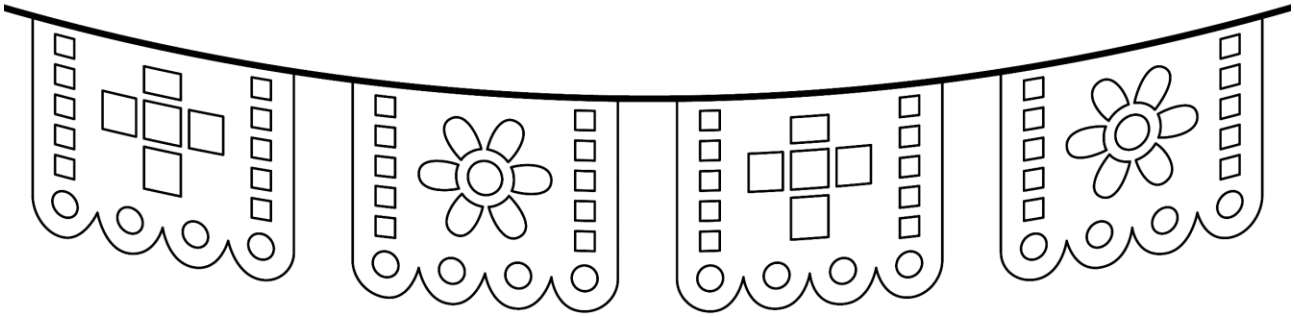

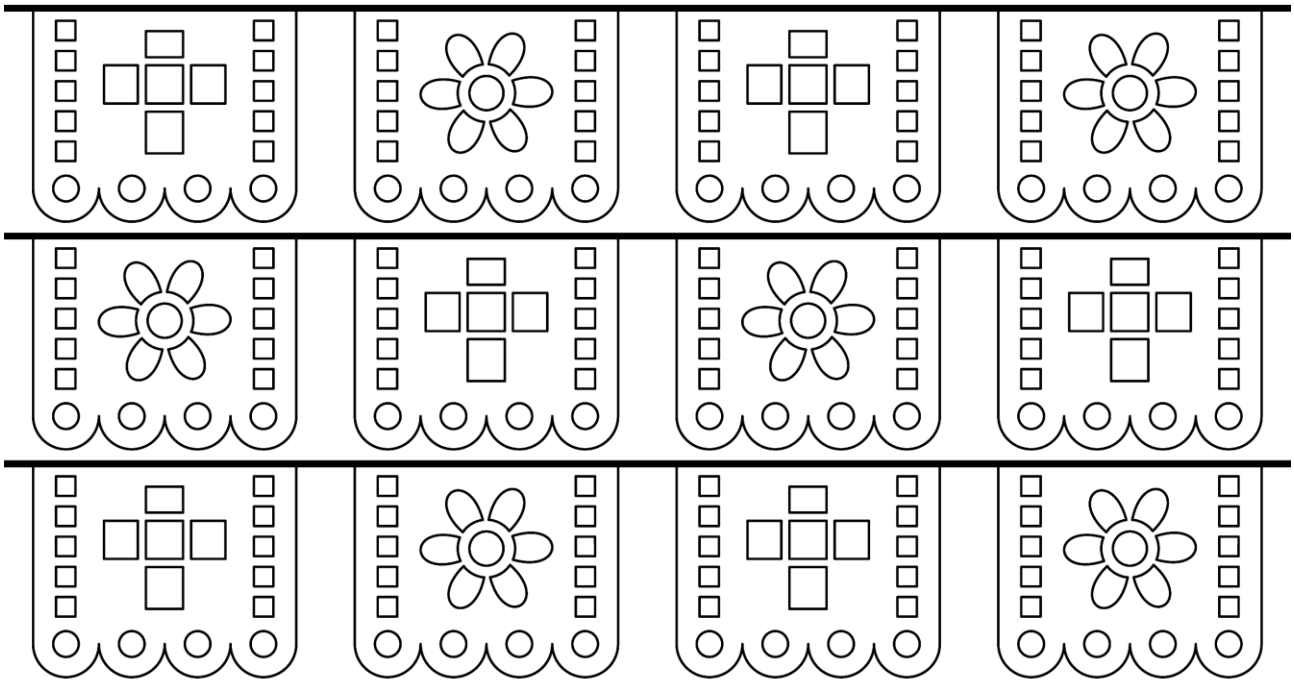

Recorta los elementos del altar de muertos de la siguiente página y arma tu ofrenda.

CELEBRACIÓN TRADICIONAL MEXICANA

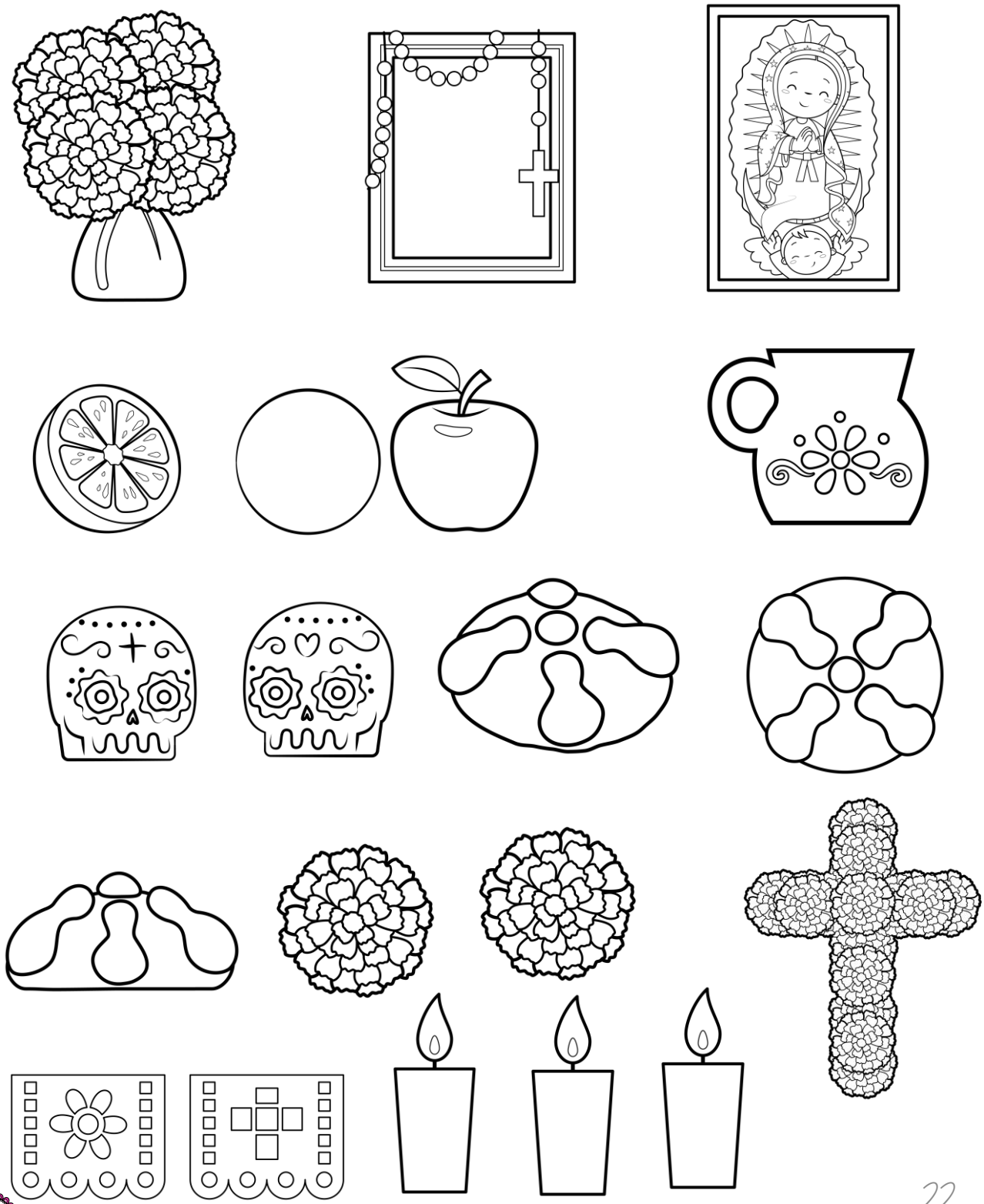

Día de muertos

AUTOEVALUACIÓN

MATERIAL RECORTABLE

Tu aula FAVORITA